Laboratorij za sevanje in optiko

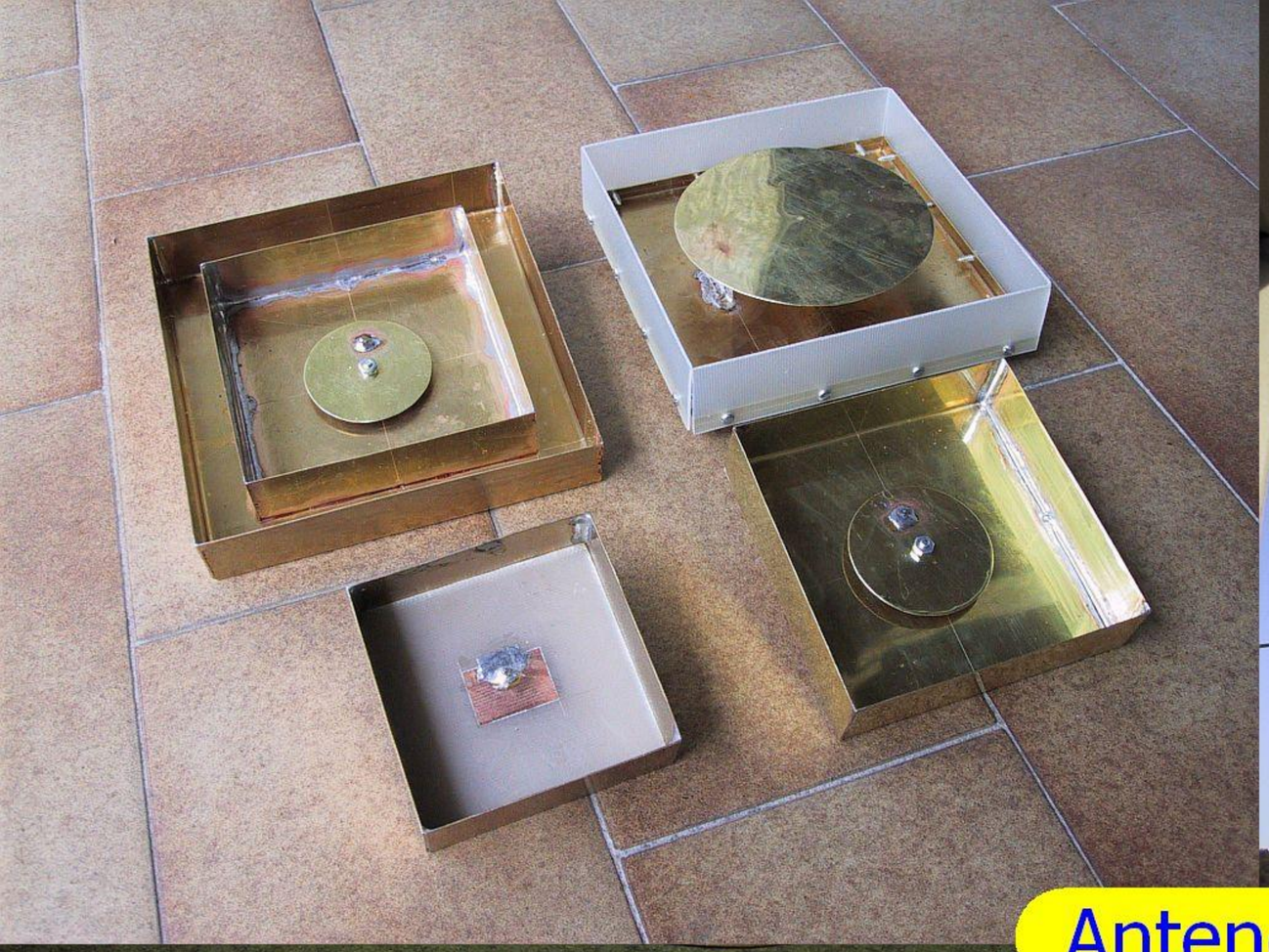

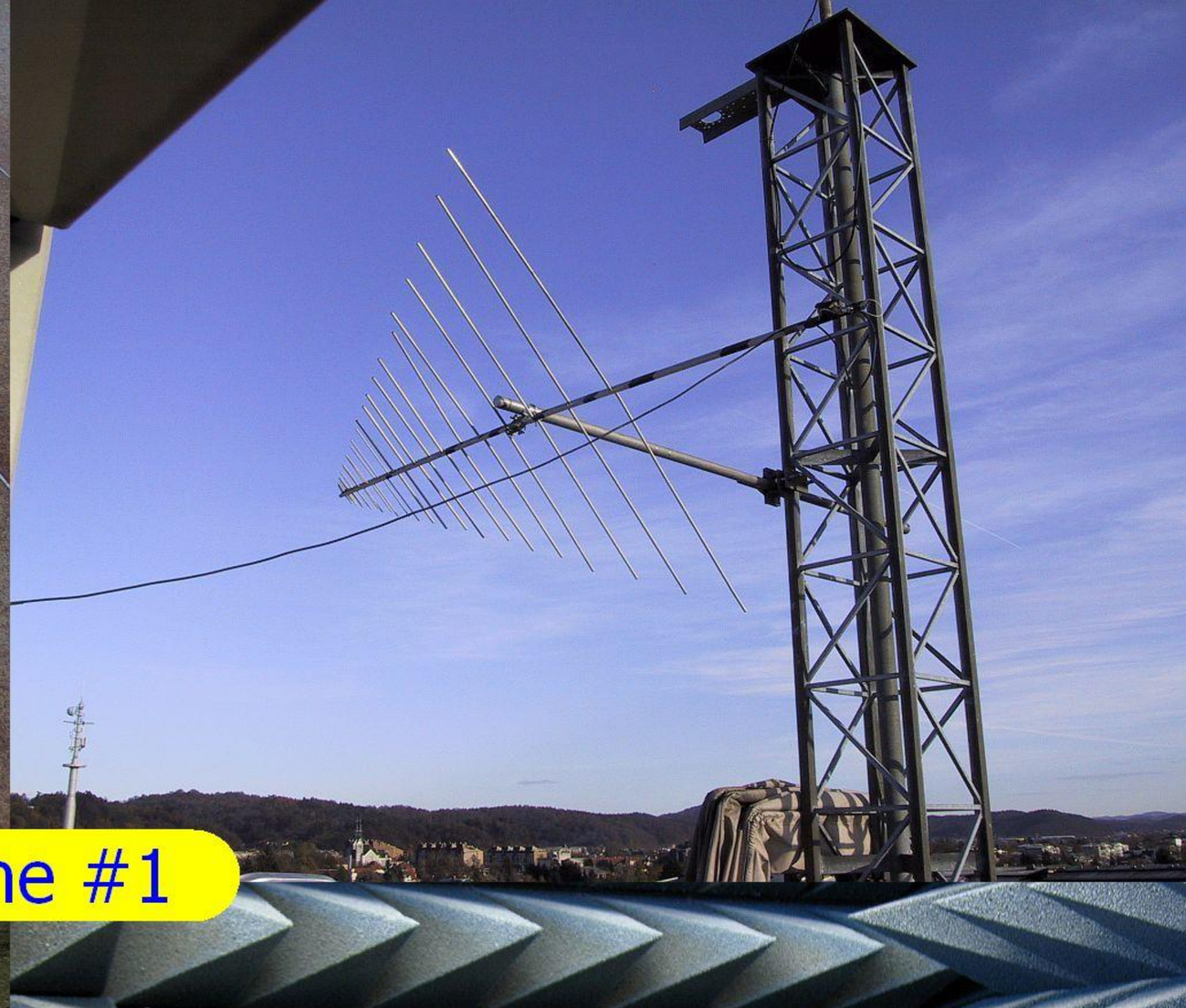

Antene #1

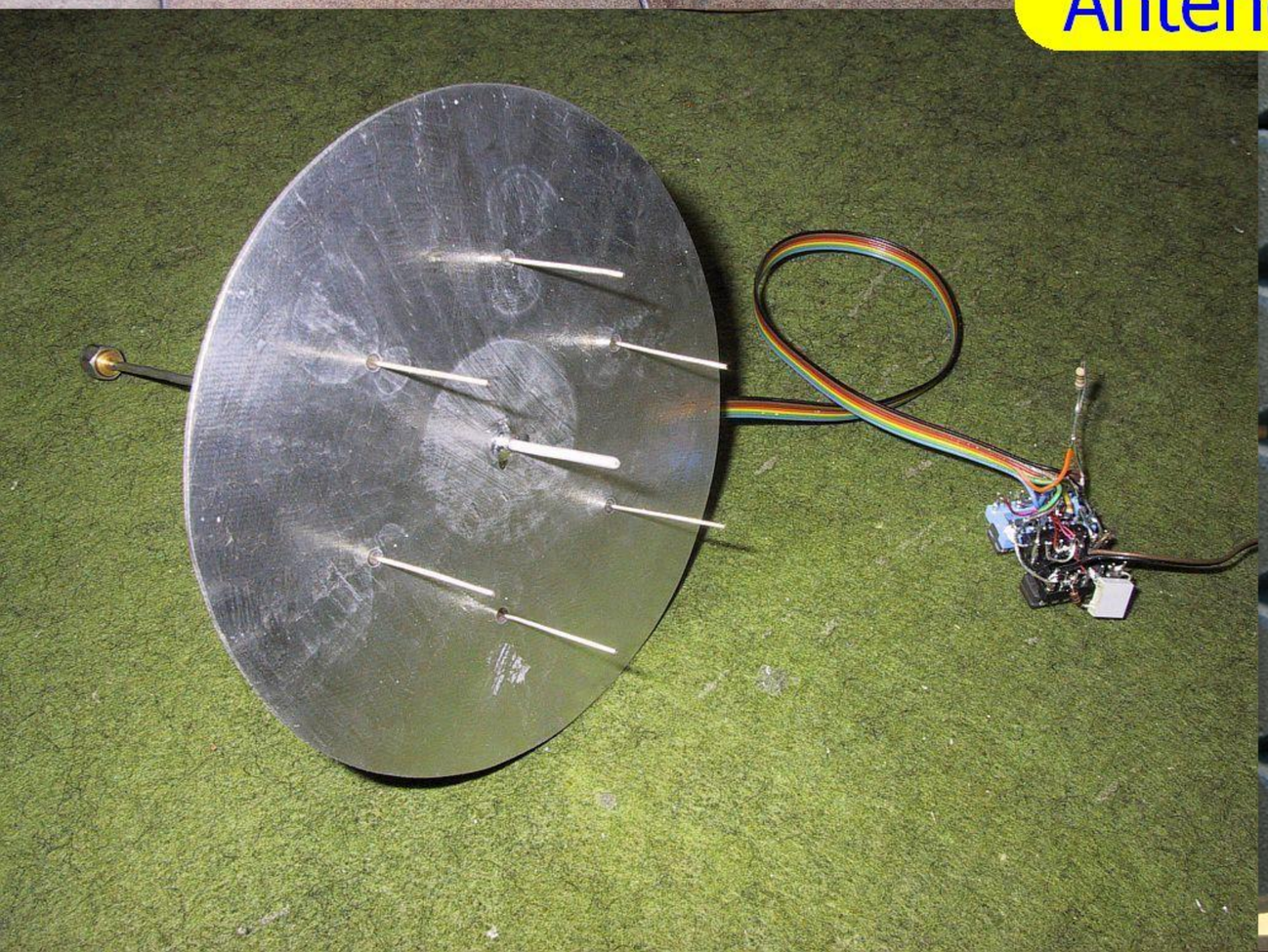

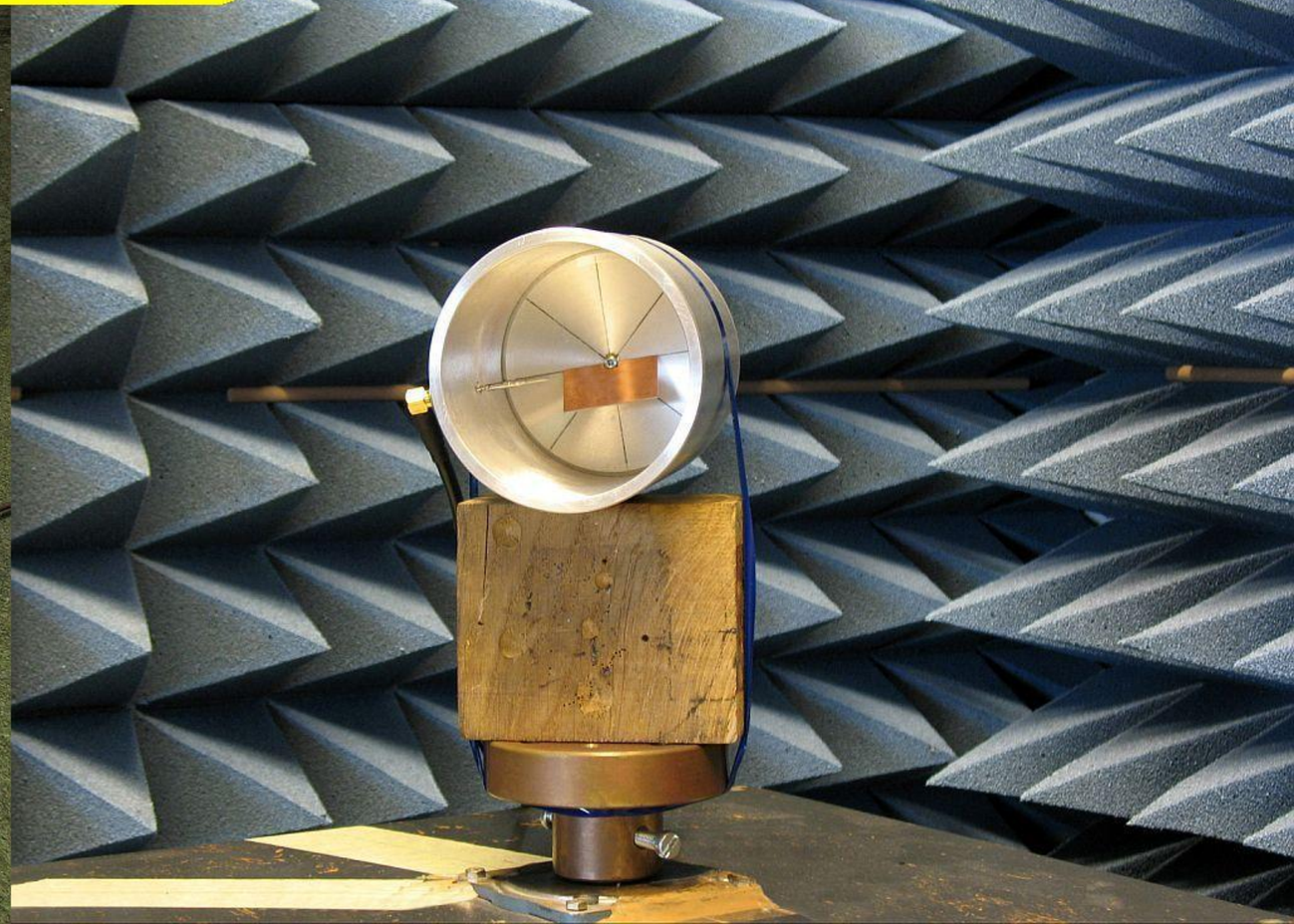

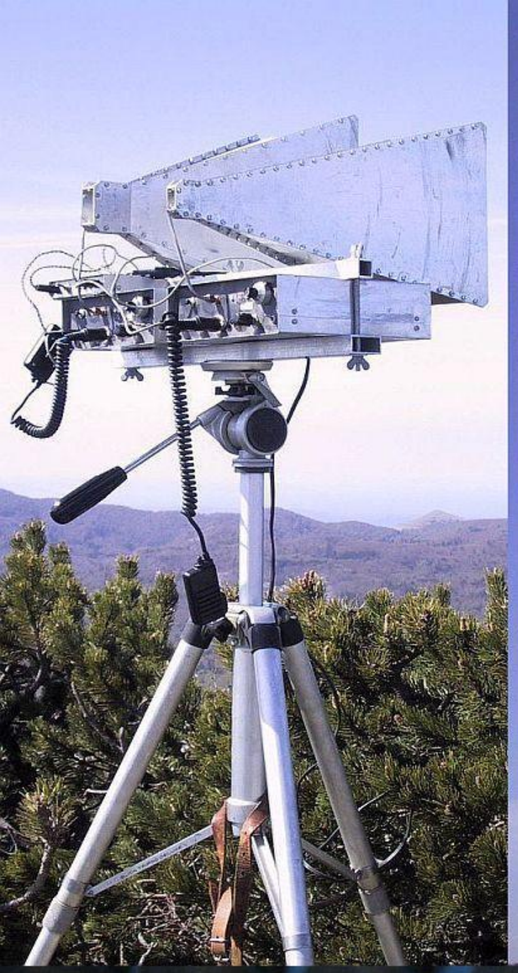

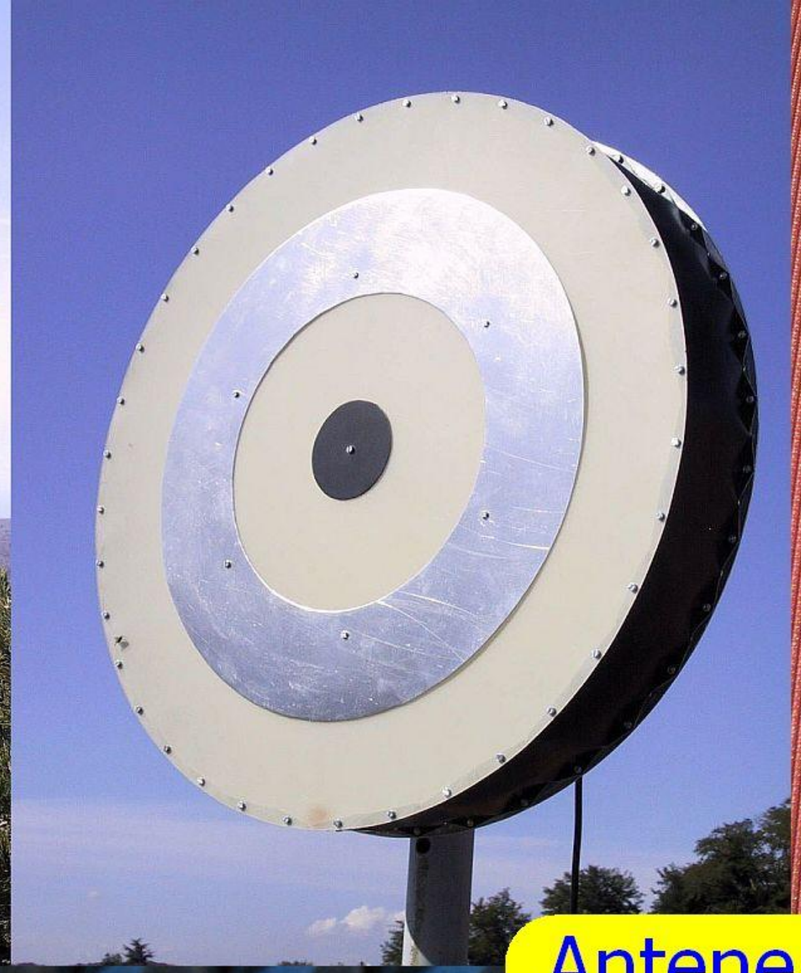

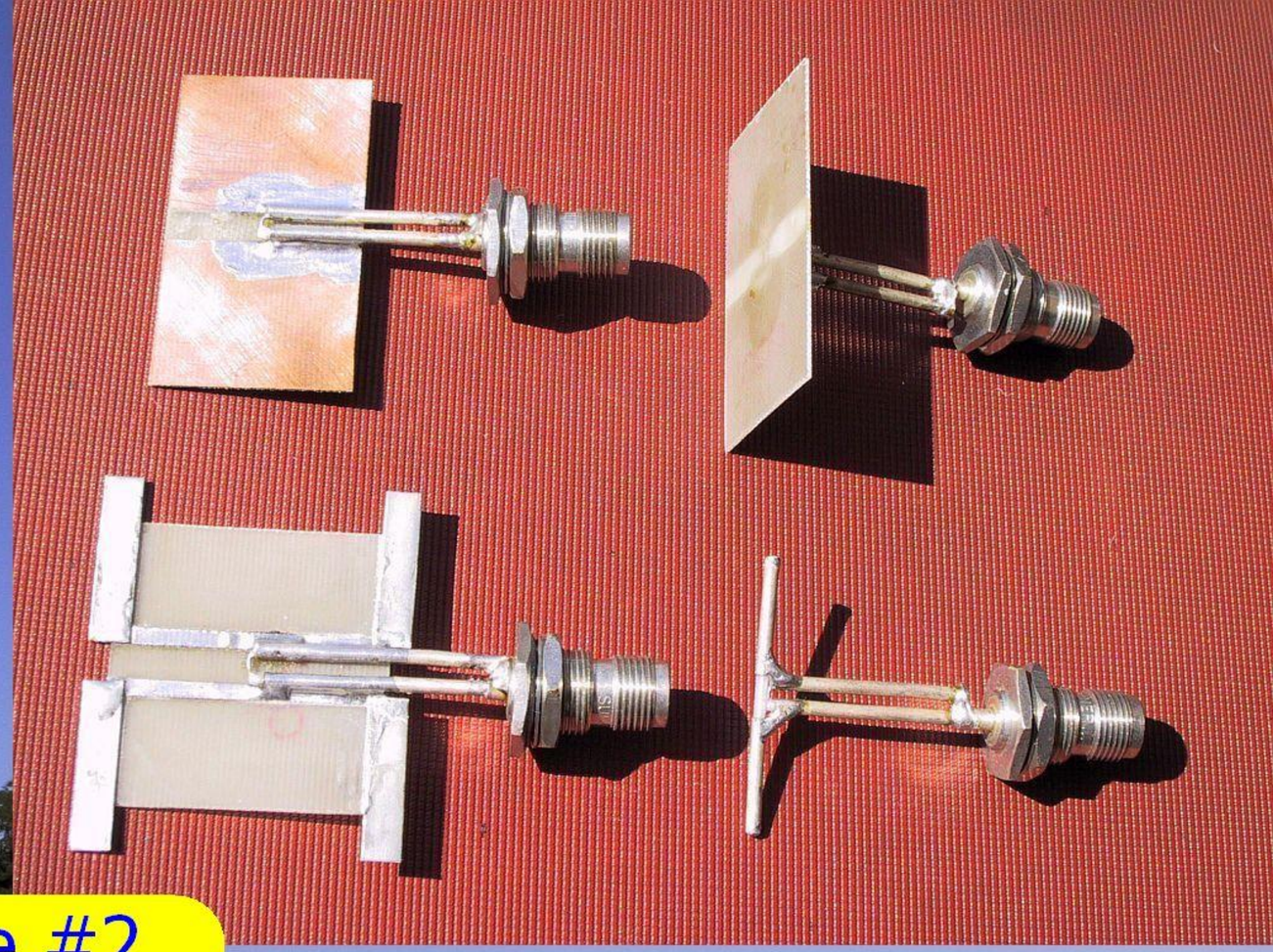

Antene #2

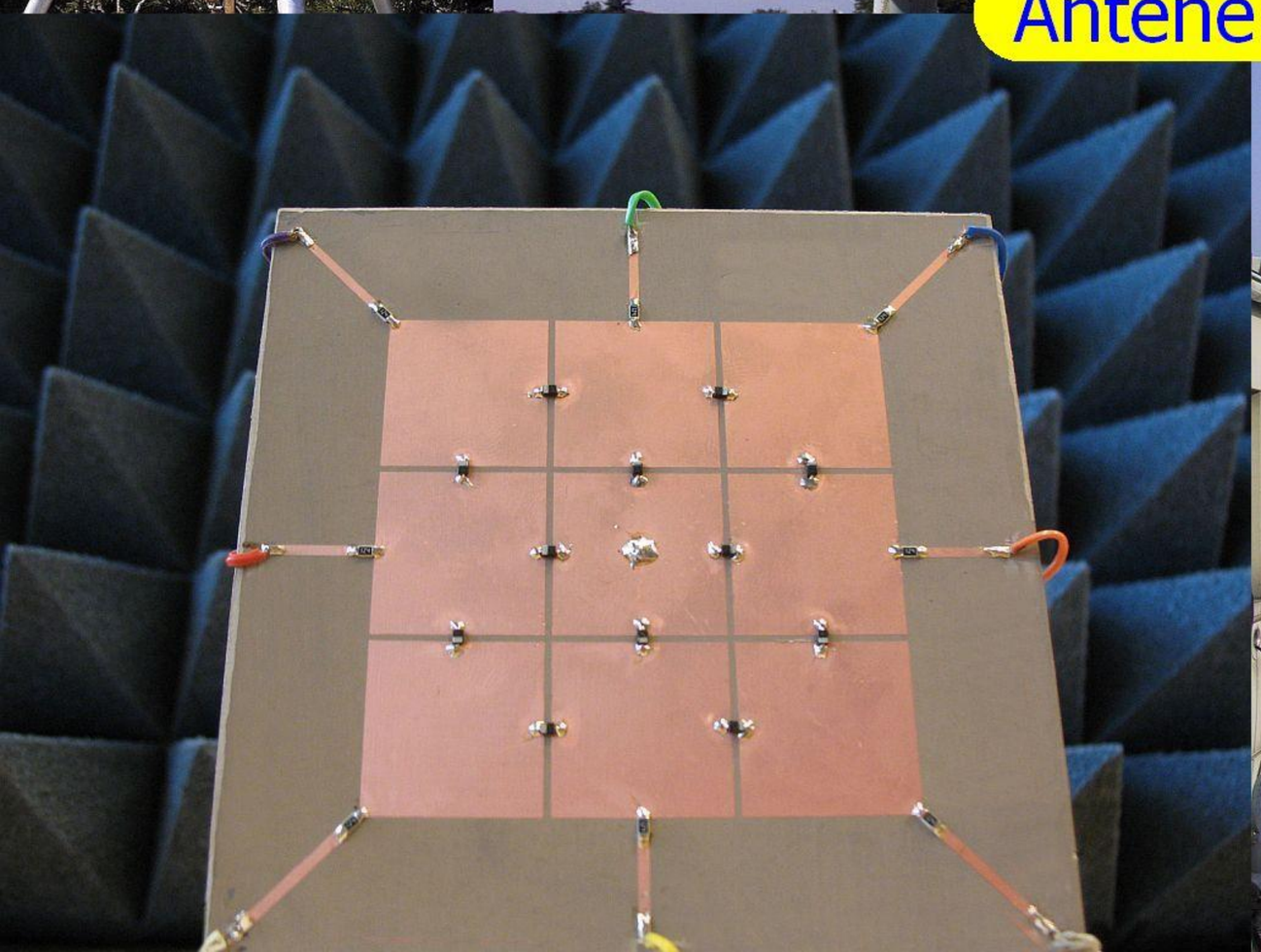

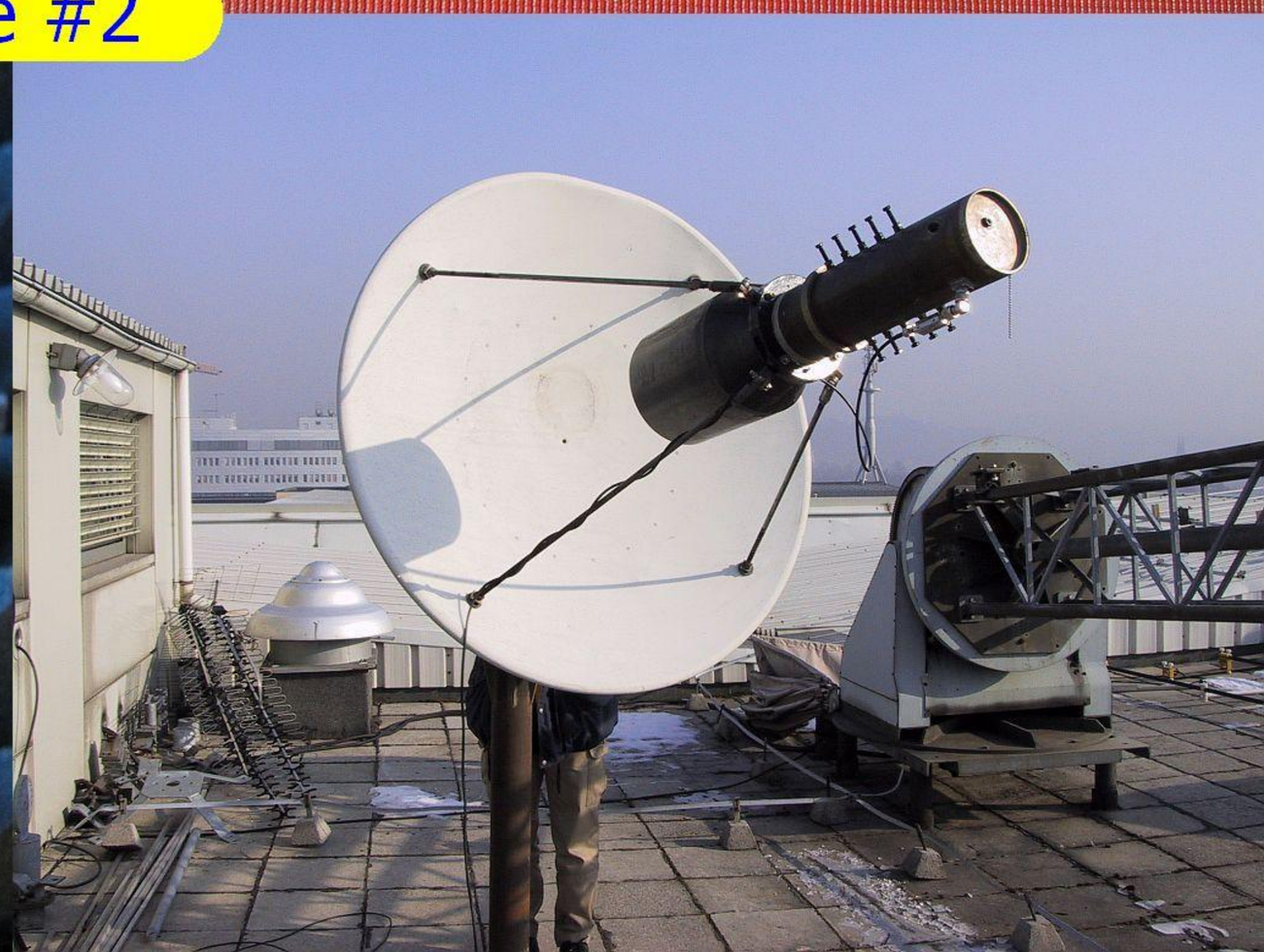

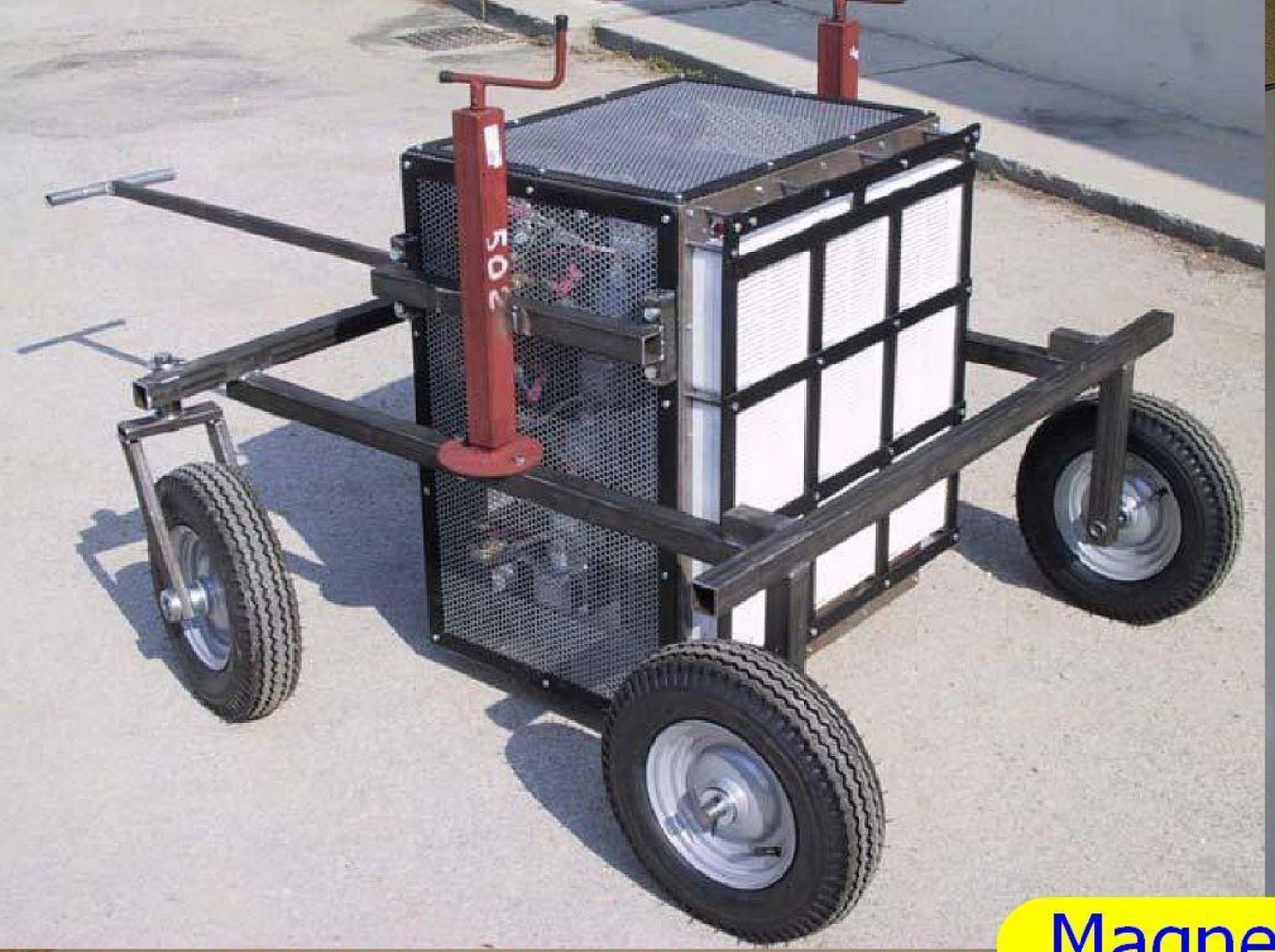

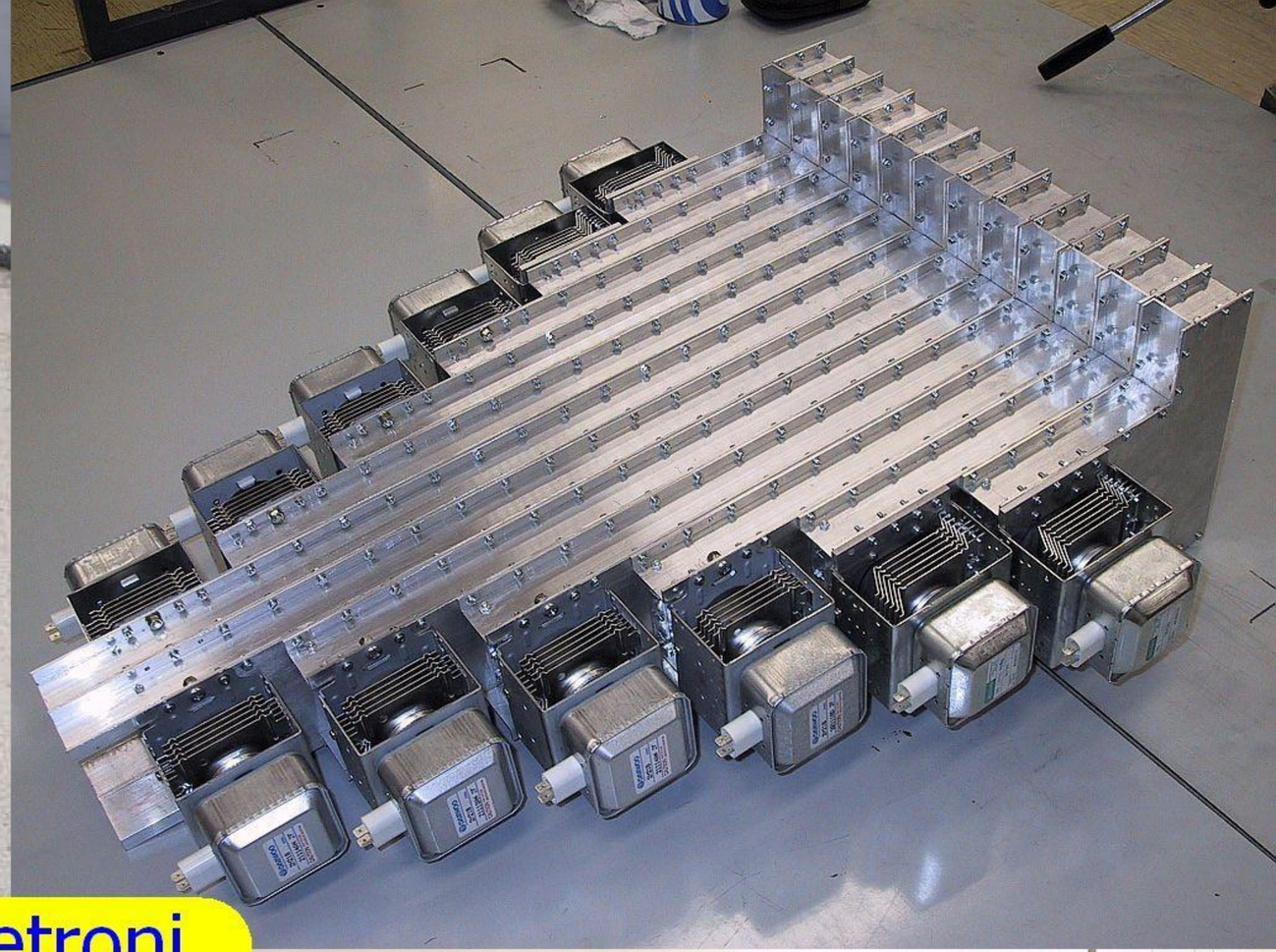

Magnetroni

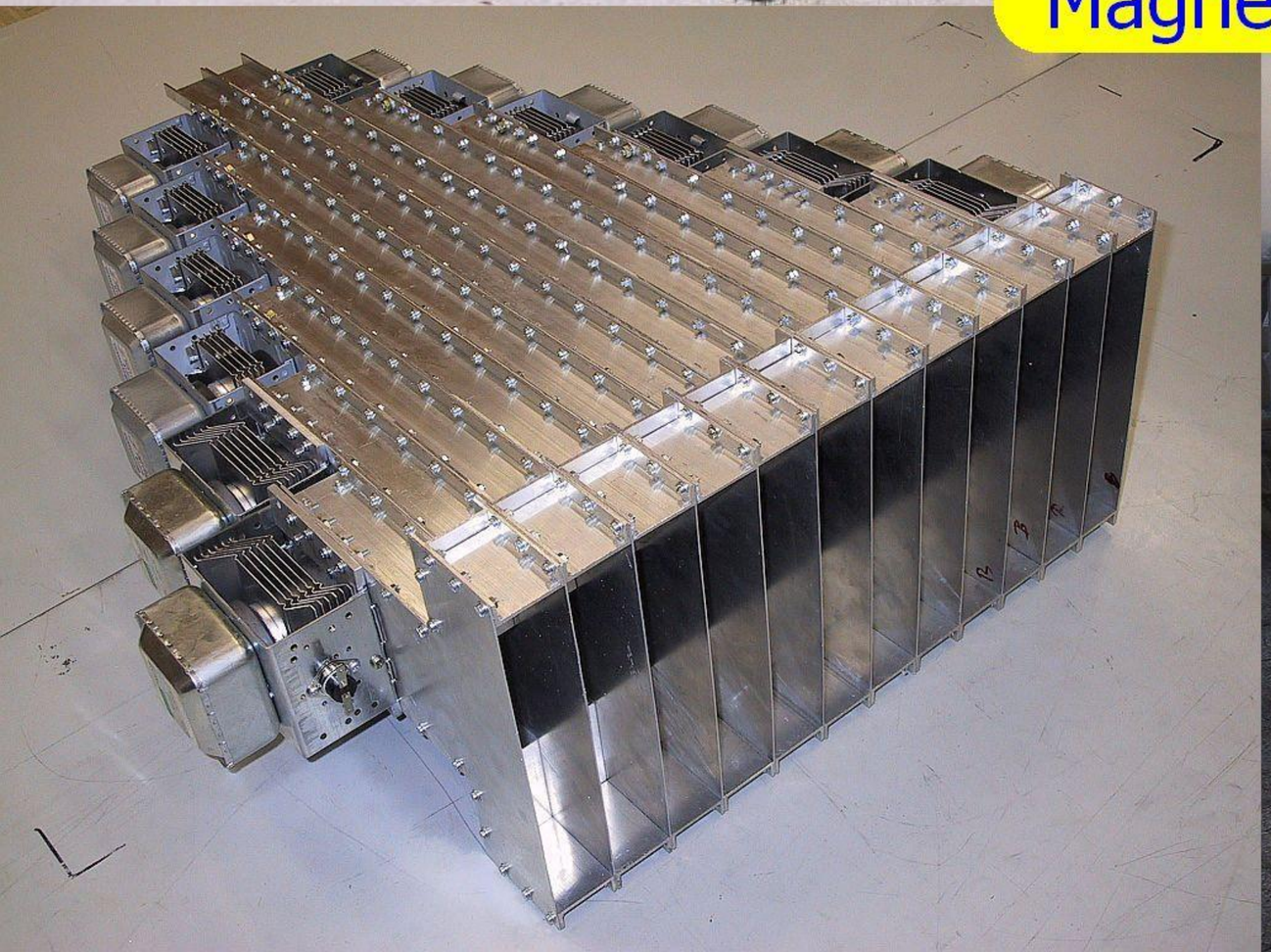

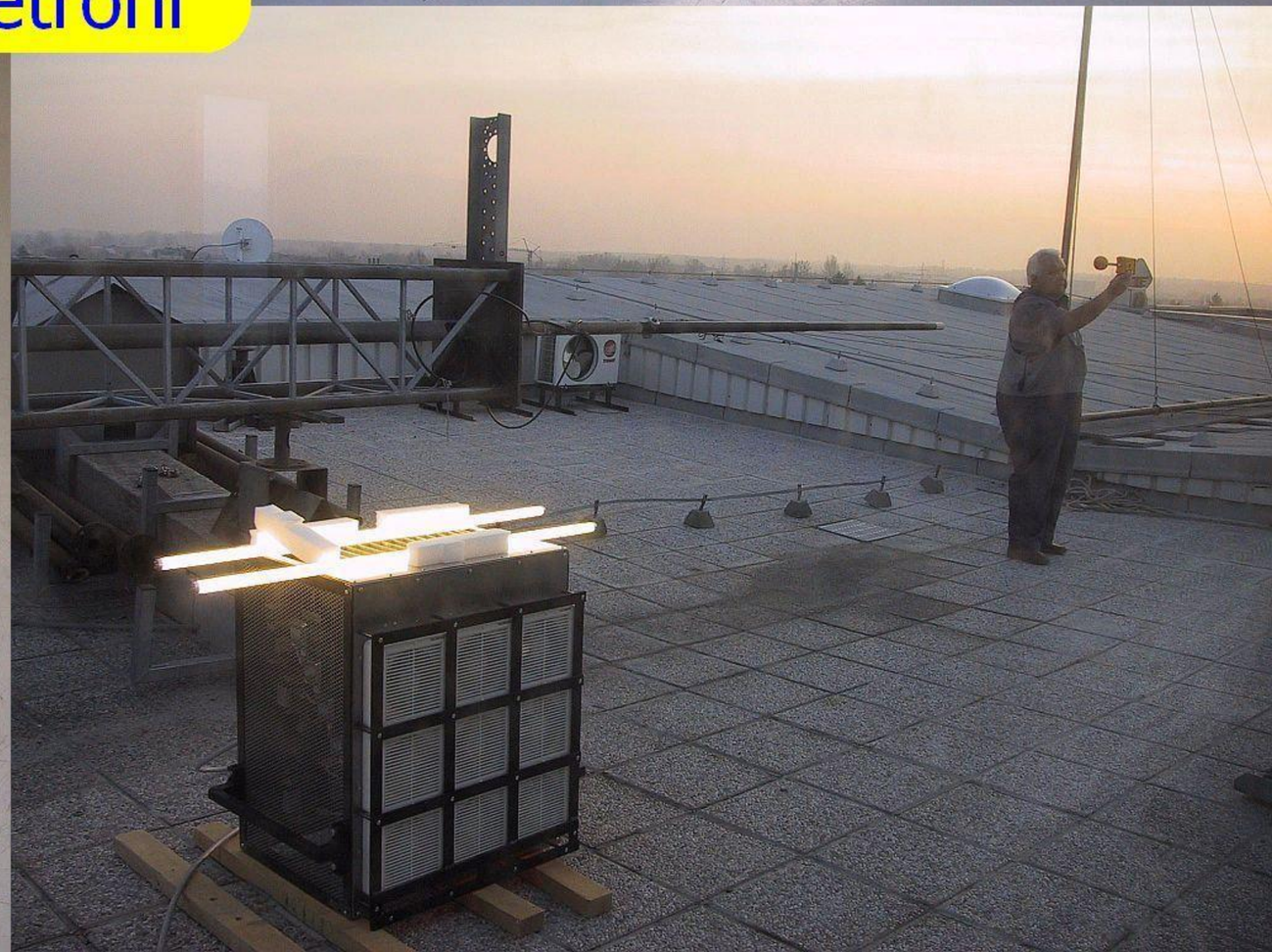

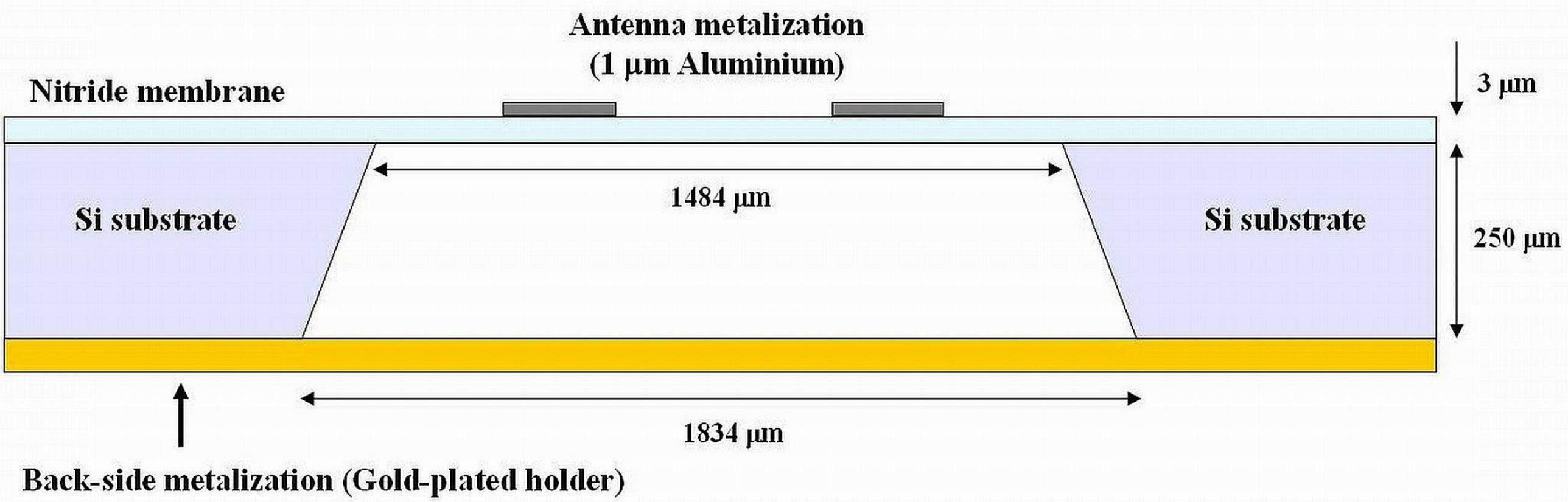

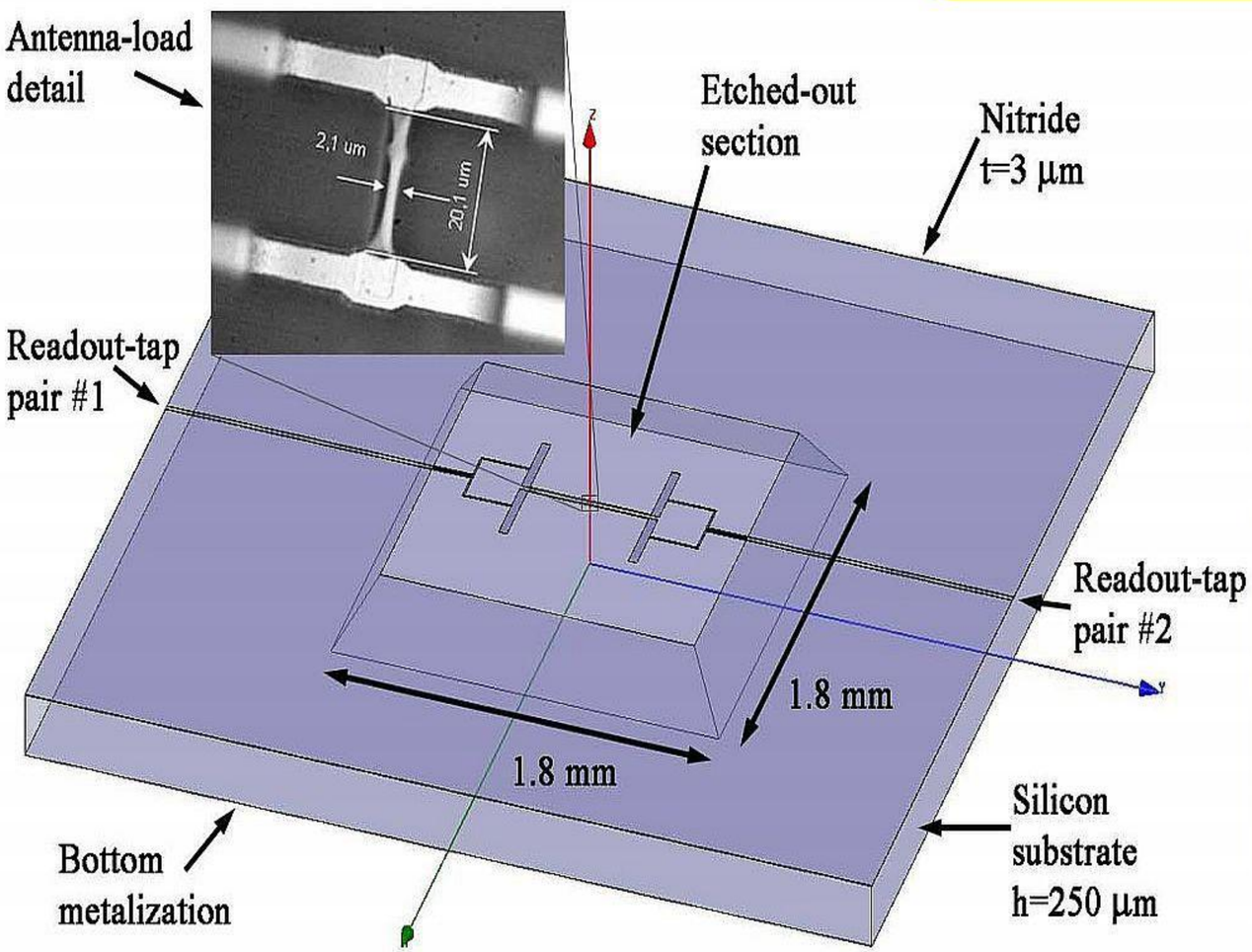

Antenna metalization
(1 µm Aluminium)
Nitride membrane
3 µm
Si substrate
1484 µm
Si substrate
250 µm
1834 µm
Back-side metalization (Gold-plated holder)

300GHz

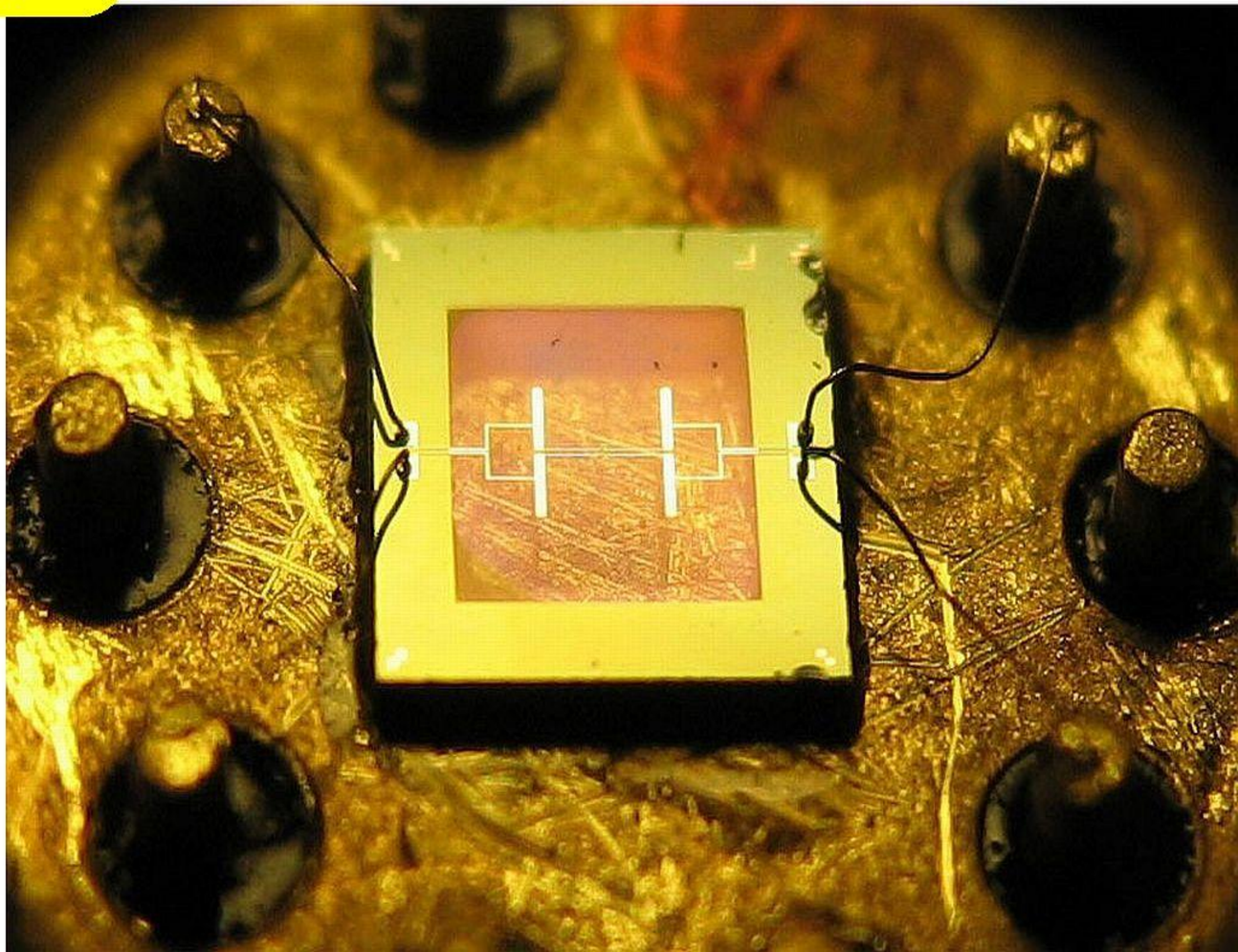

Antenna-load detail
2,1 um
20,1 um
Etched-out section
Nitride t=3 µm
Readout-tap pair #1
Readout-tap pair #2
1.8 mm
1.8 mm
Bottom metalization
Silicon substrate h=250 µm

Elektrooptika

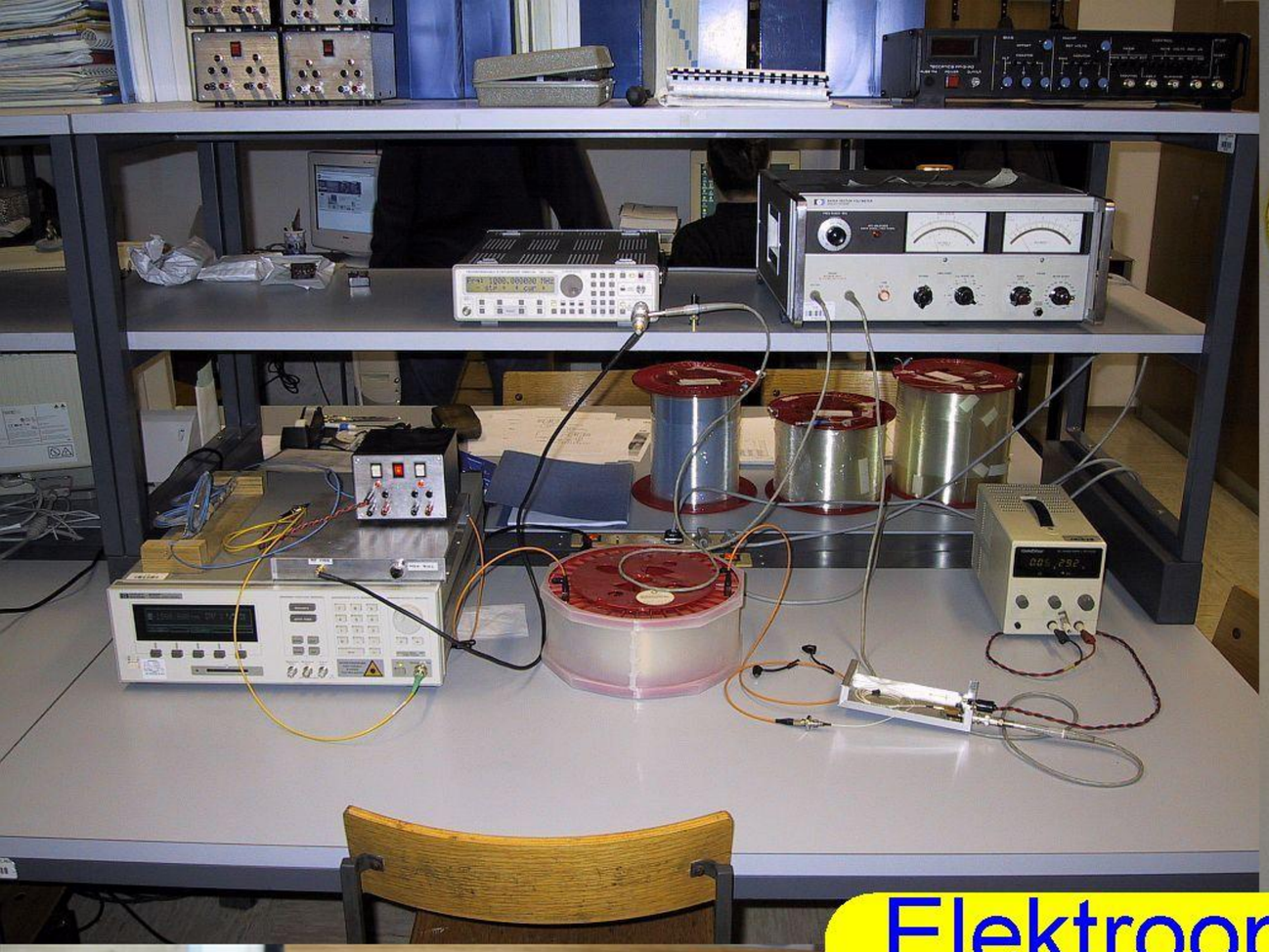

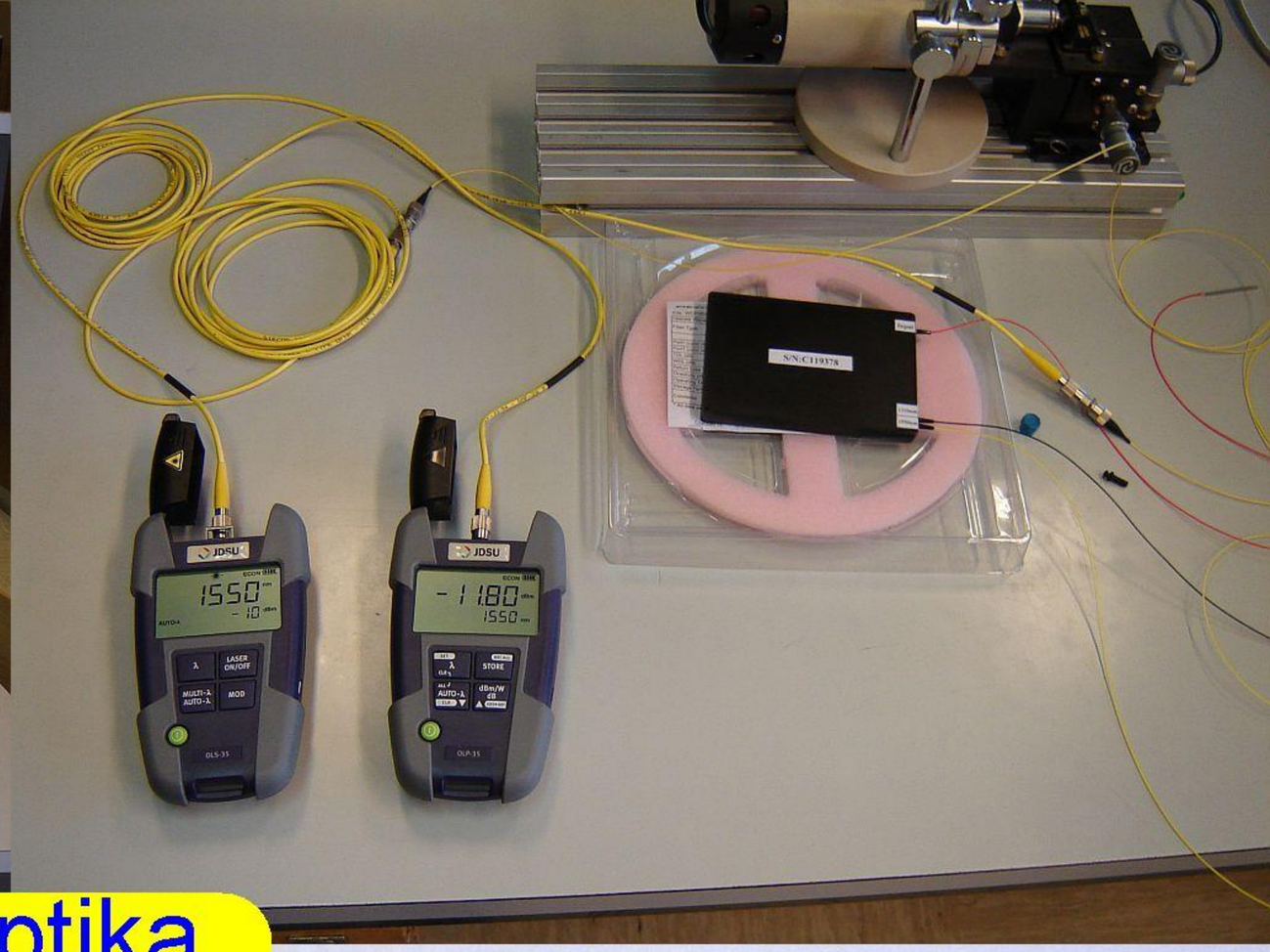

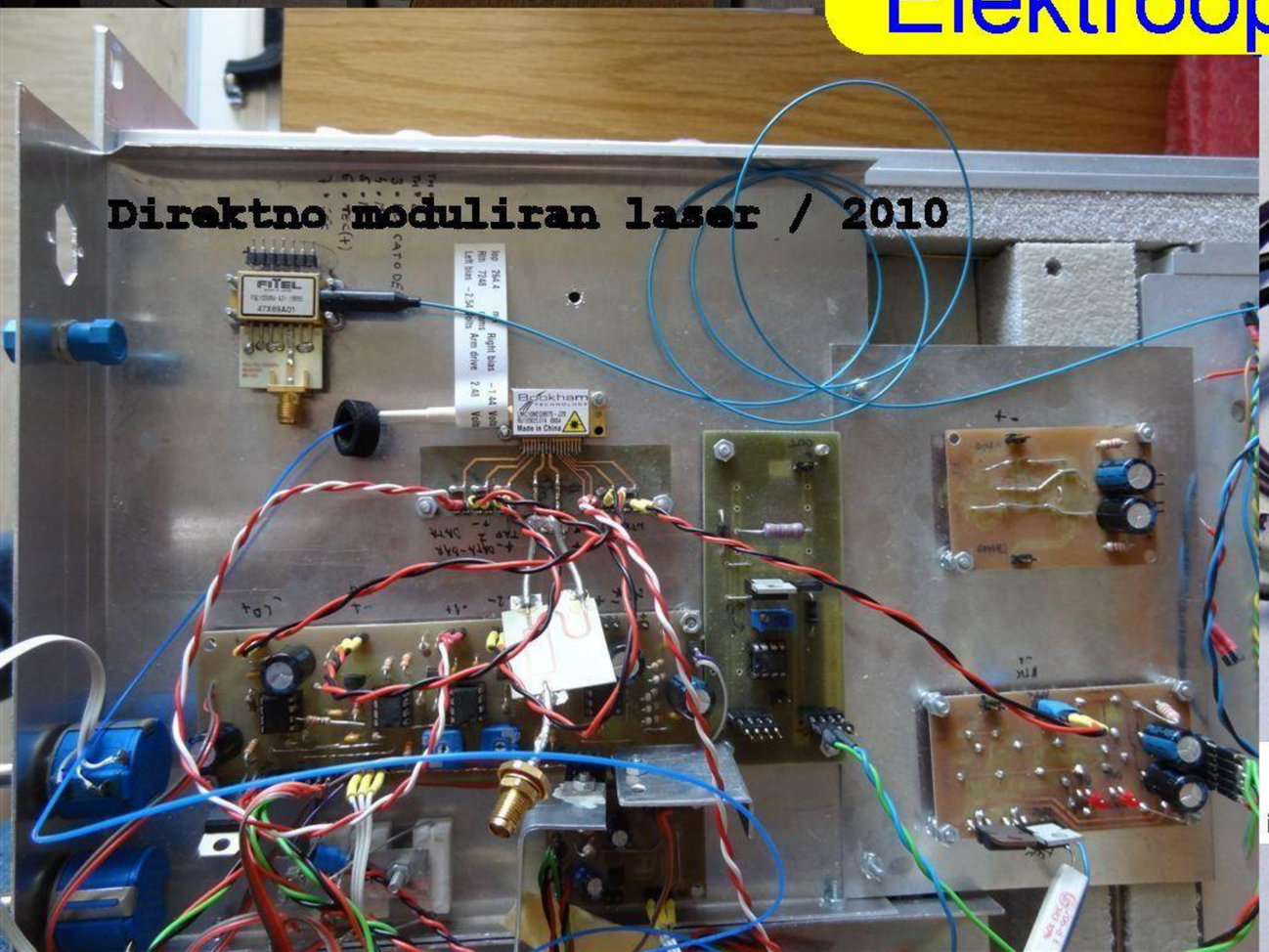

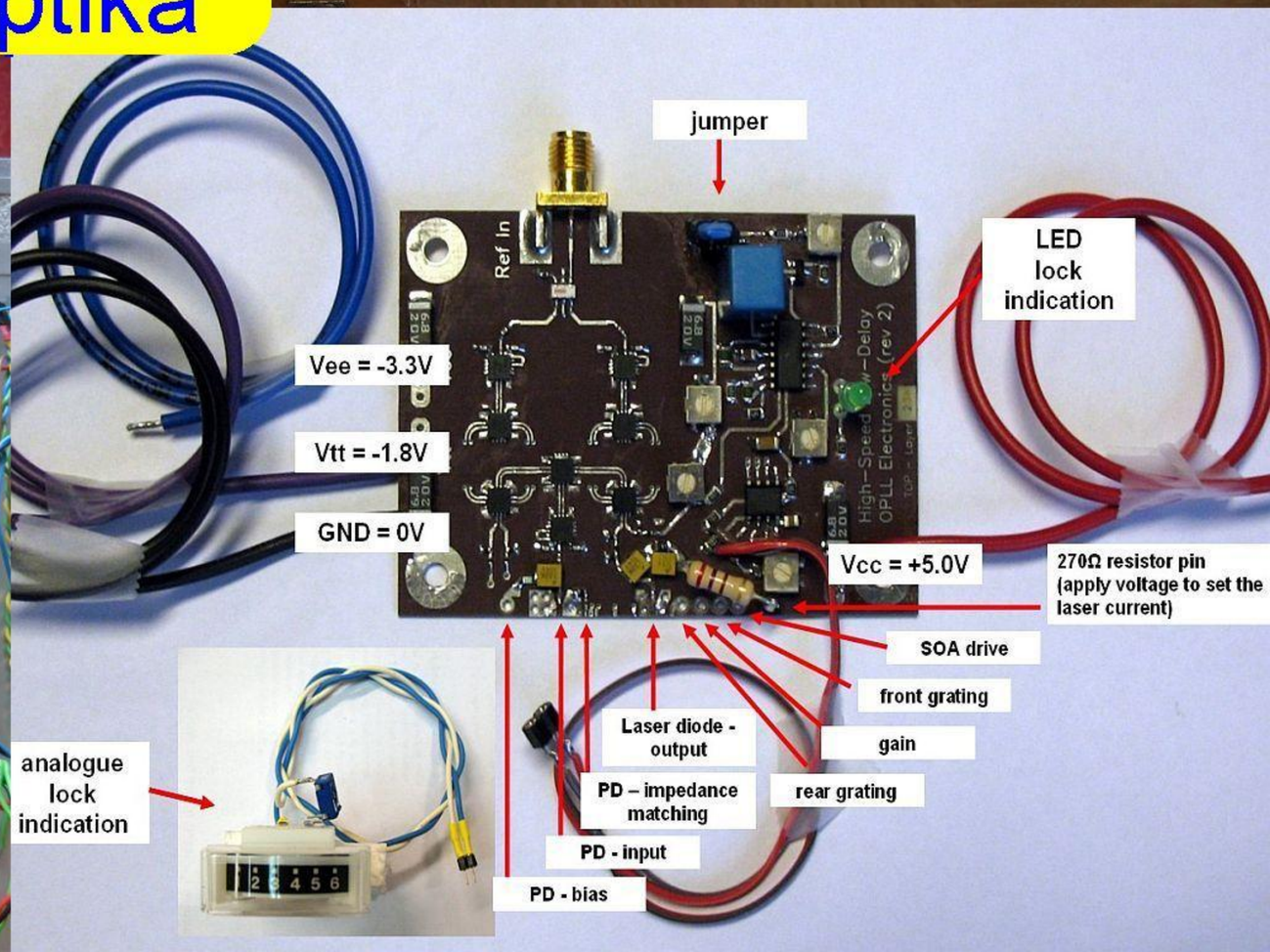

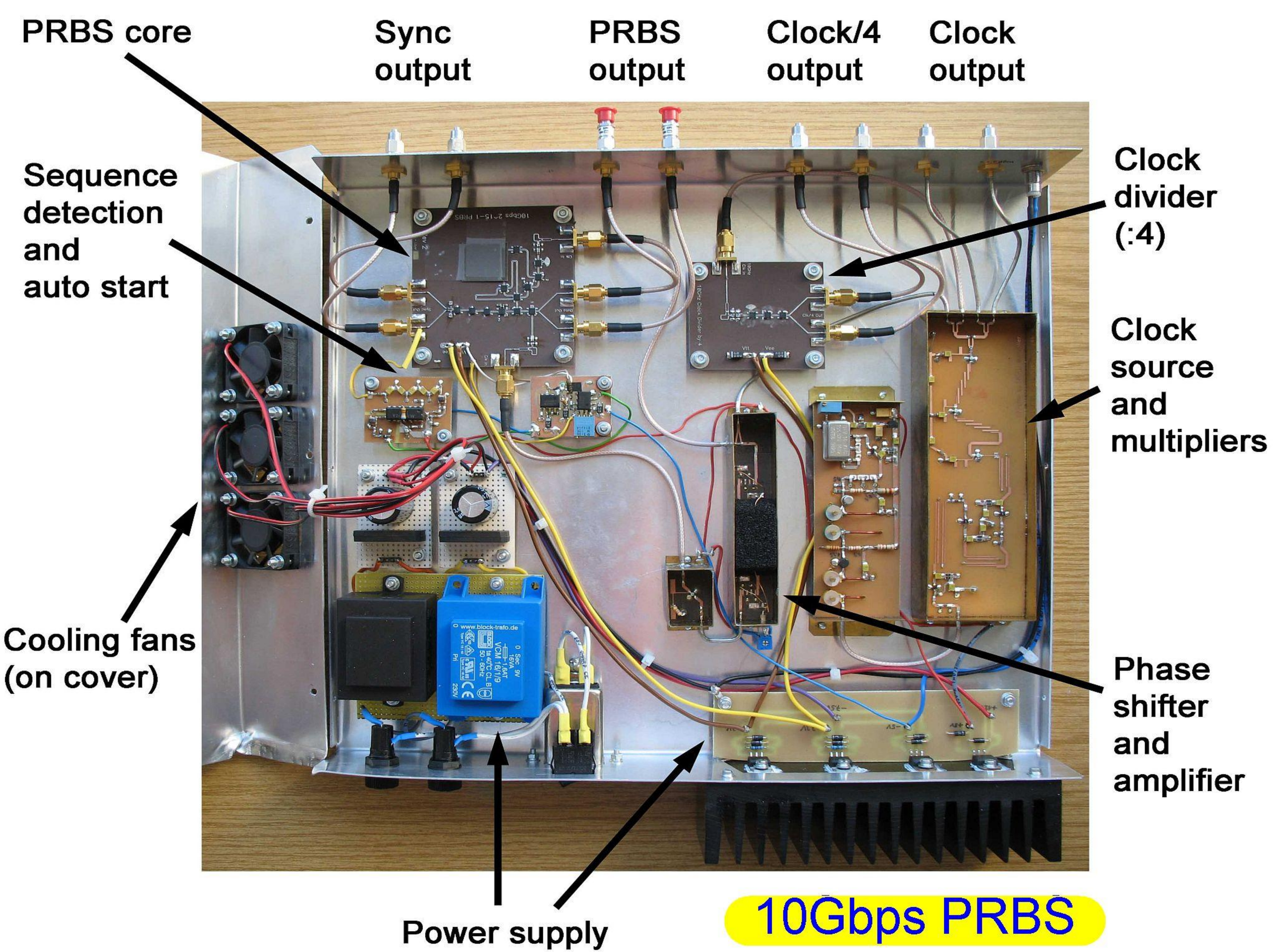
PRBS core
Sync output
PRBS output
Clock/4 output
Clock output
Sequence detection and auto start
Clock divider (:4)
Clock source and multipliers
Cooling fans (on cover)
Phase shifter and amplifier
Power supply

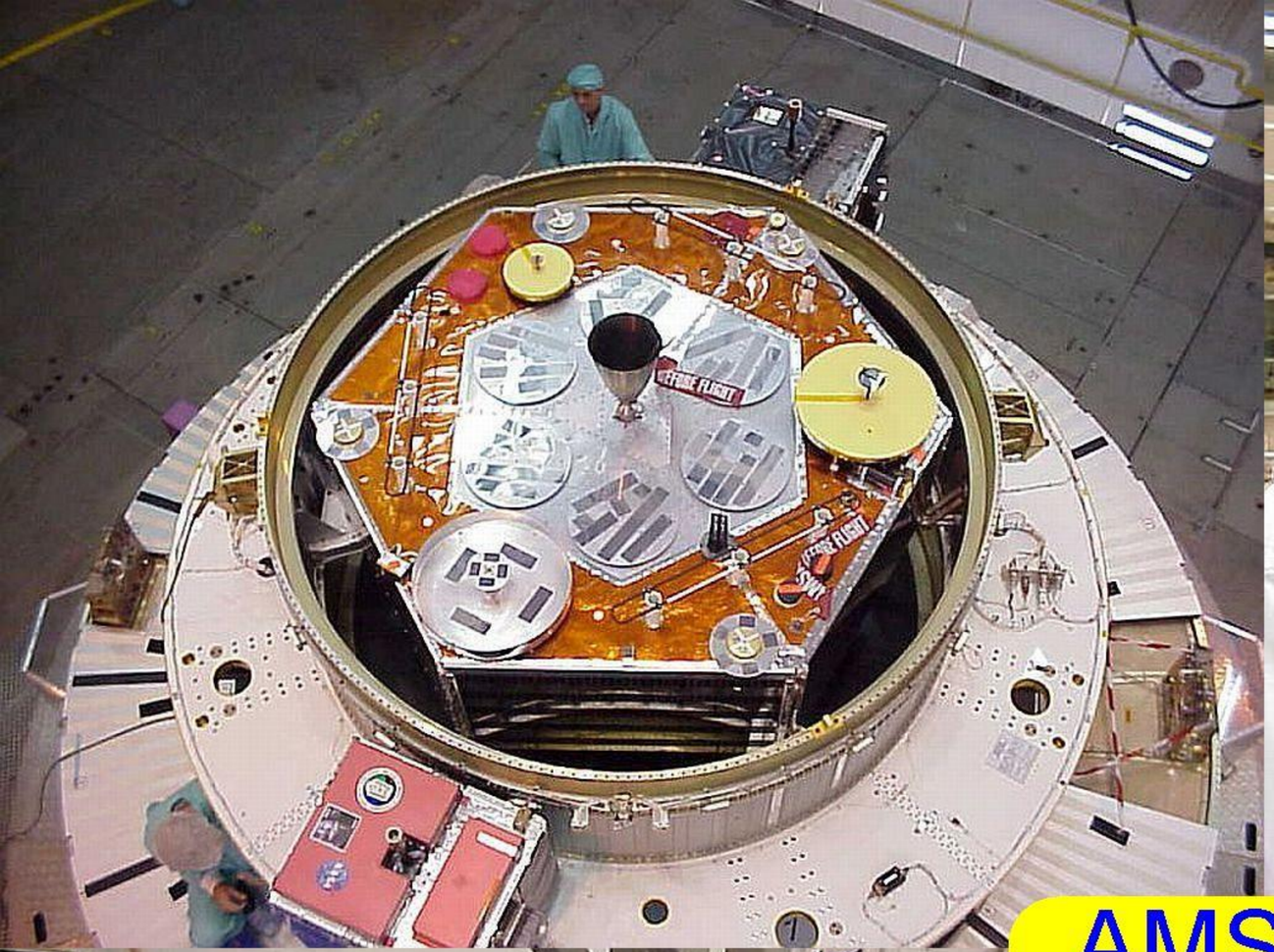

10Gbps PRBS

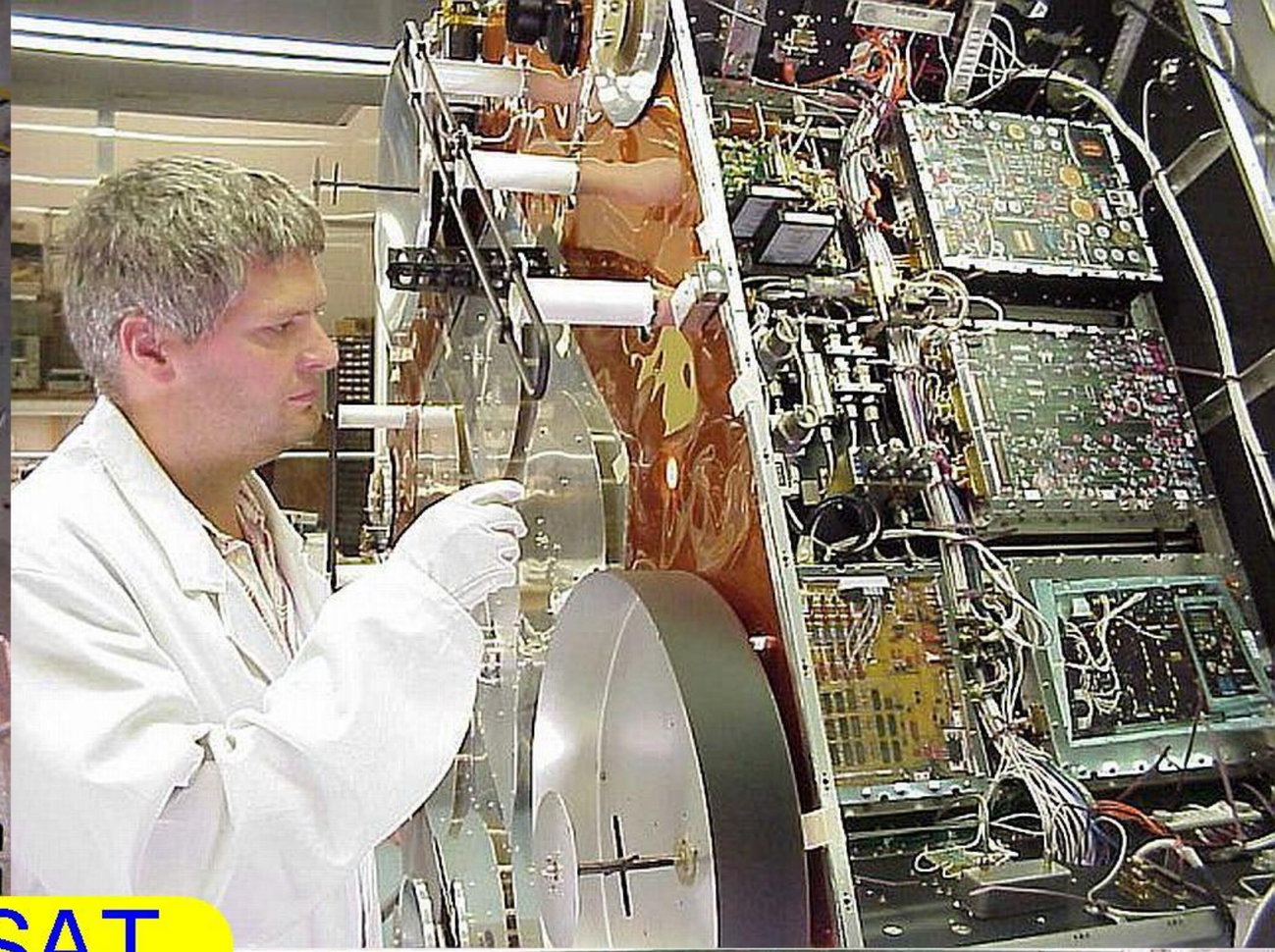

AMSAT

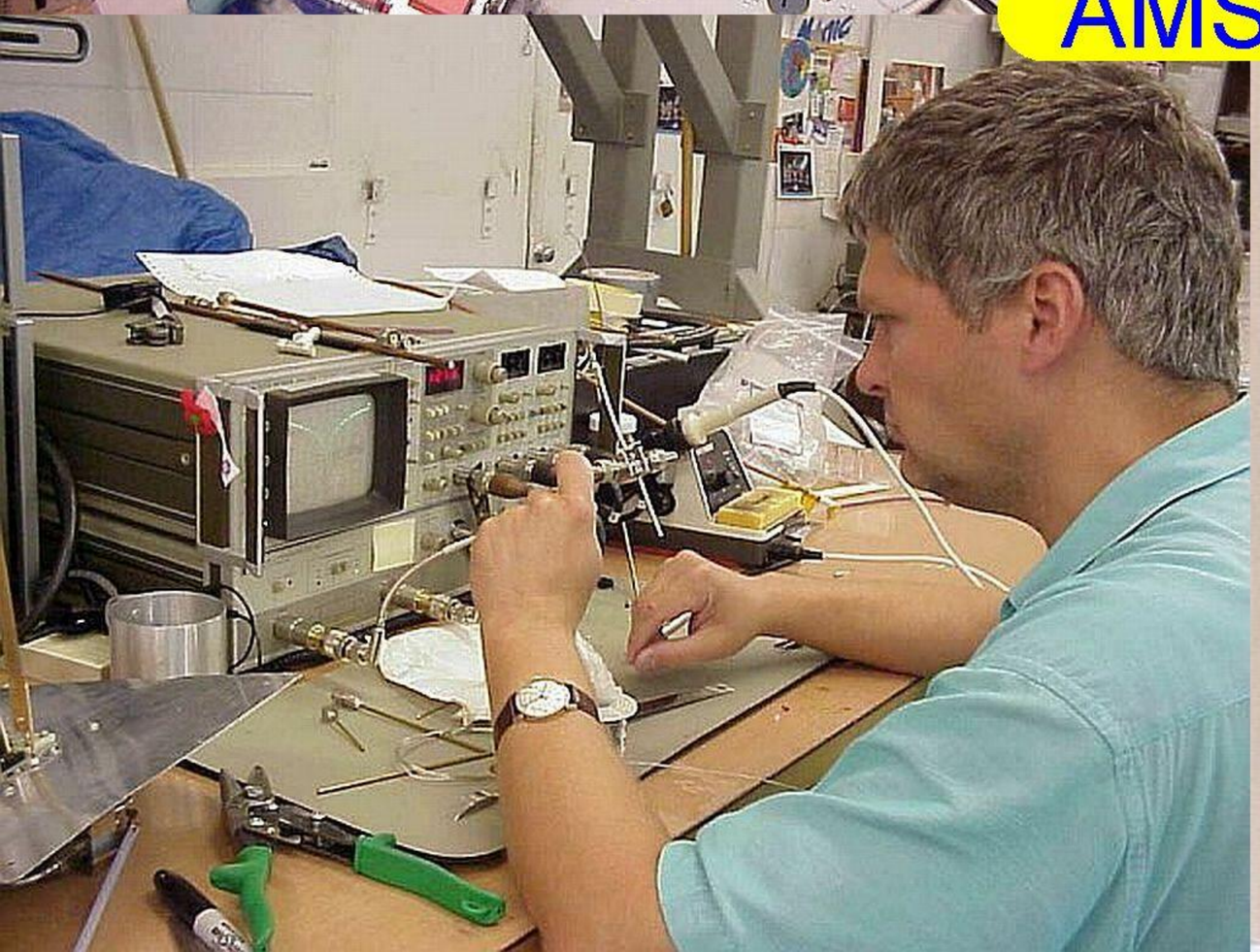

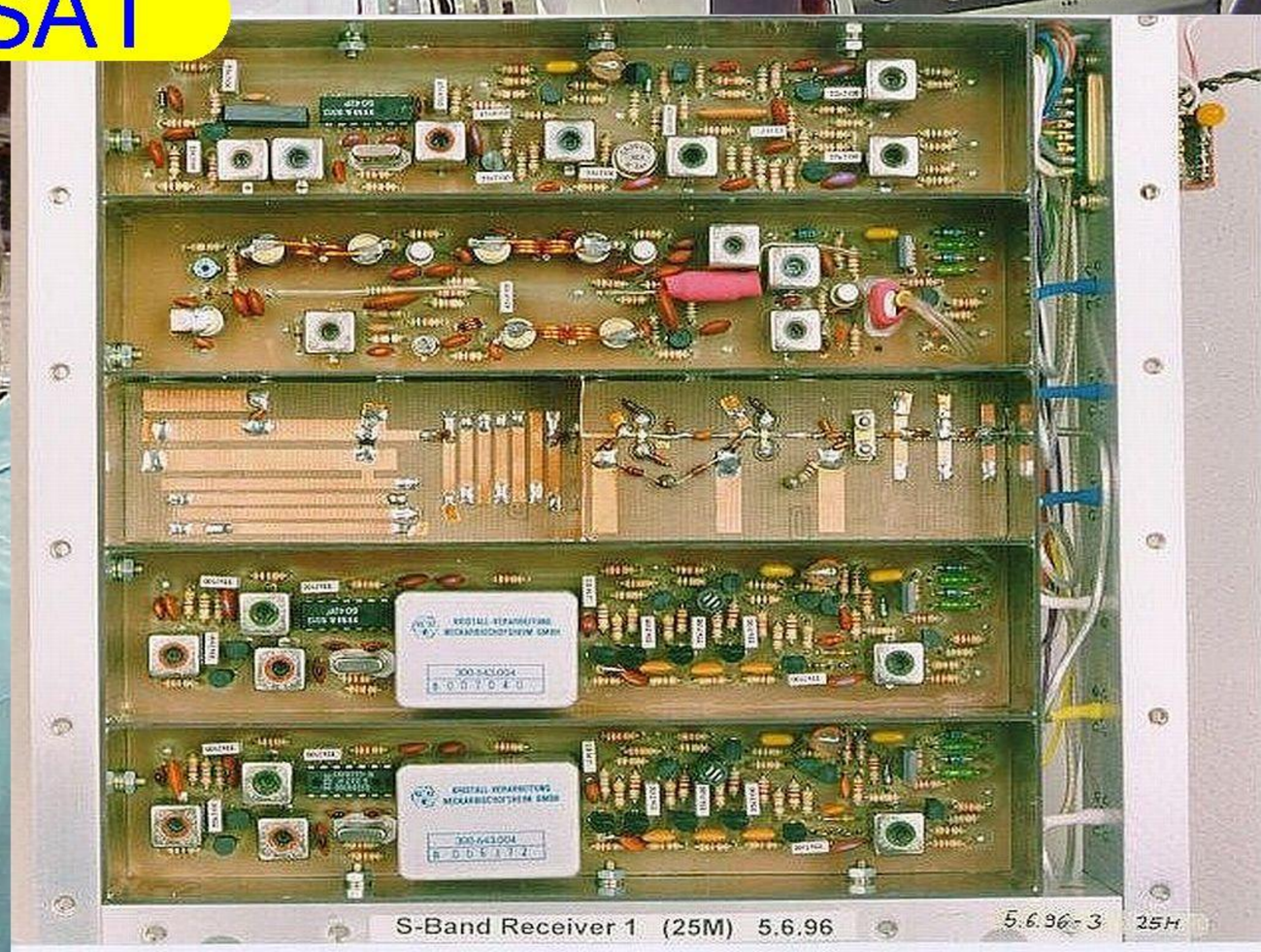

Ne-Brezhibni Protokol

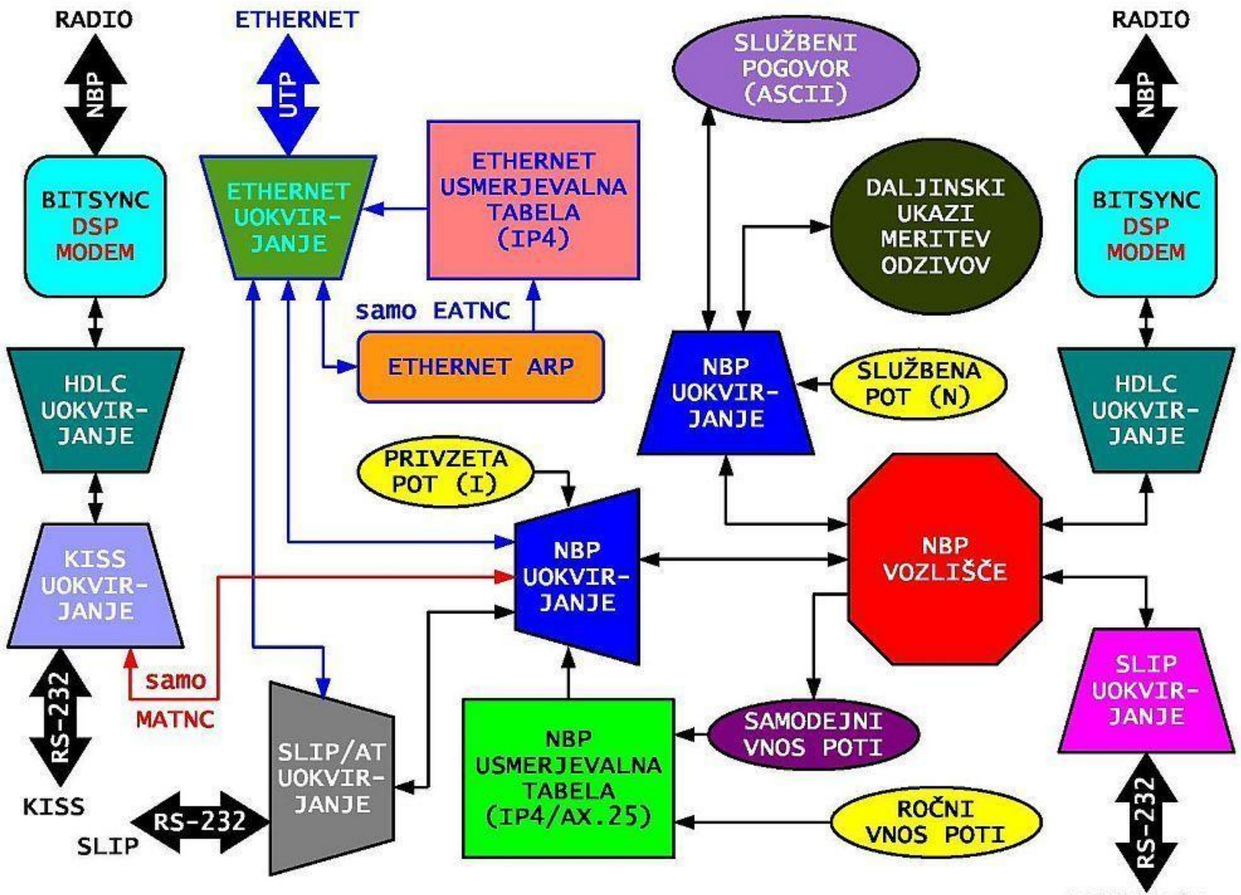

Naloge ATNC/EATNC/MATNC

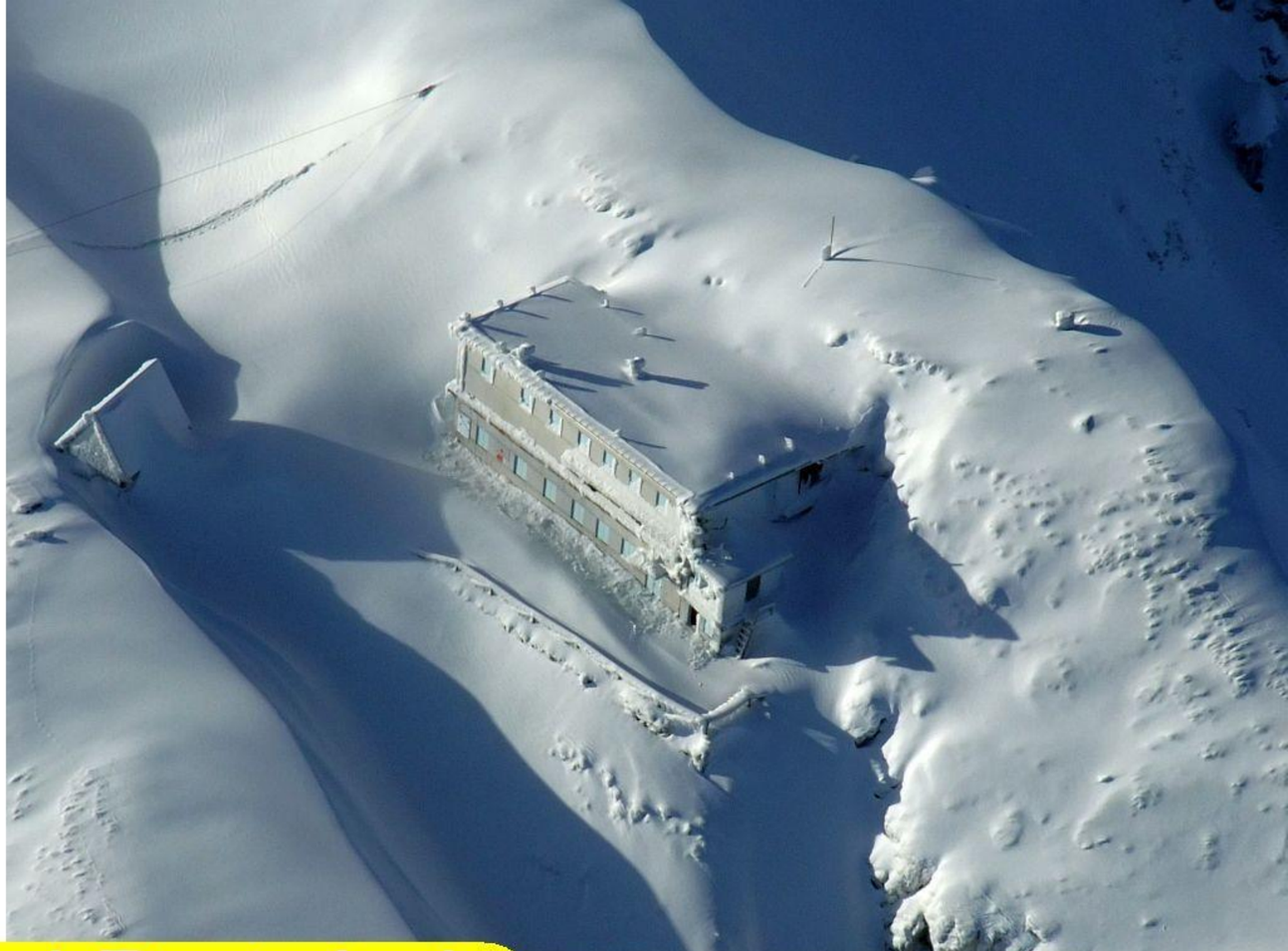

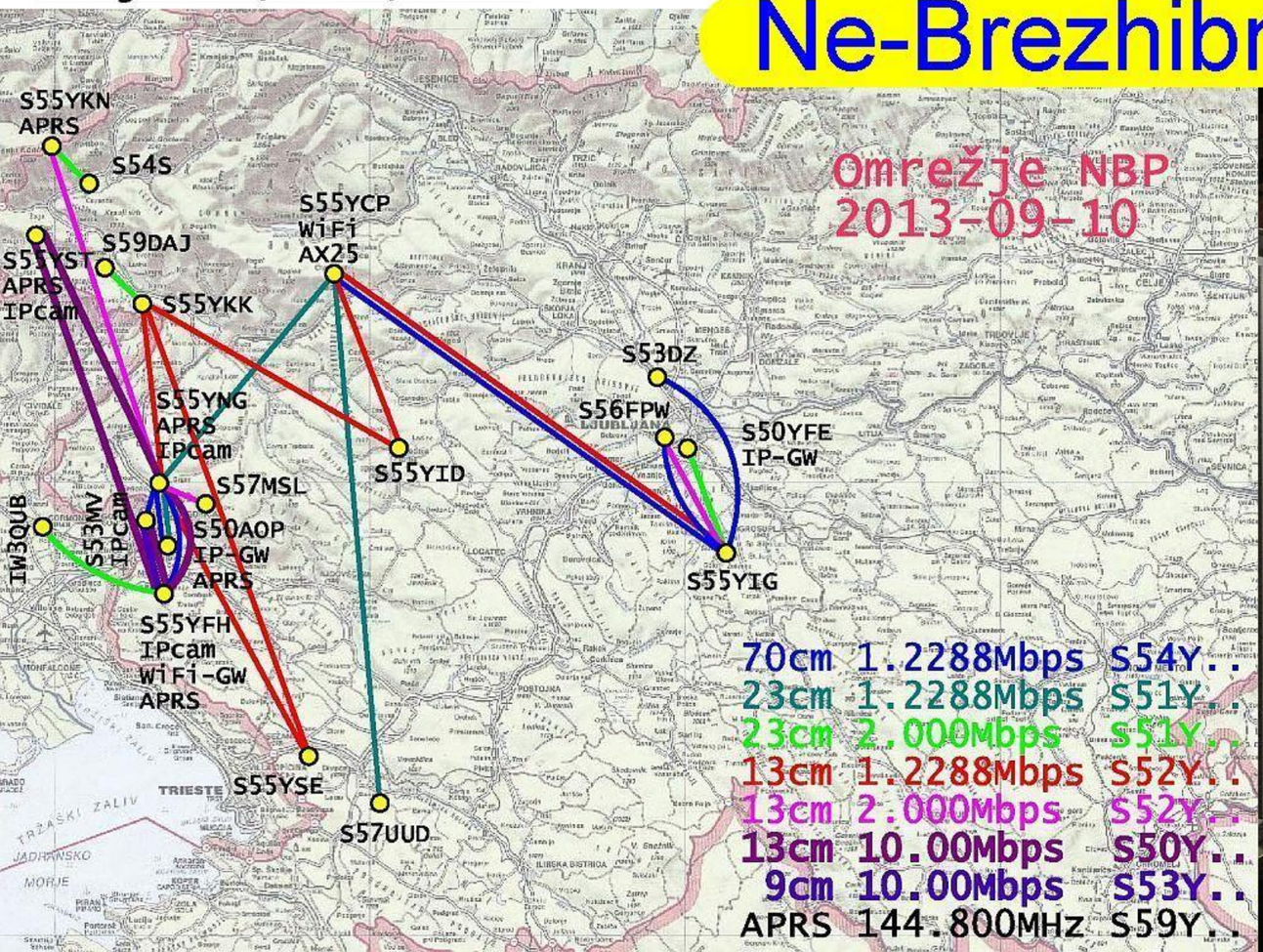

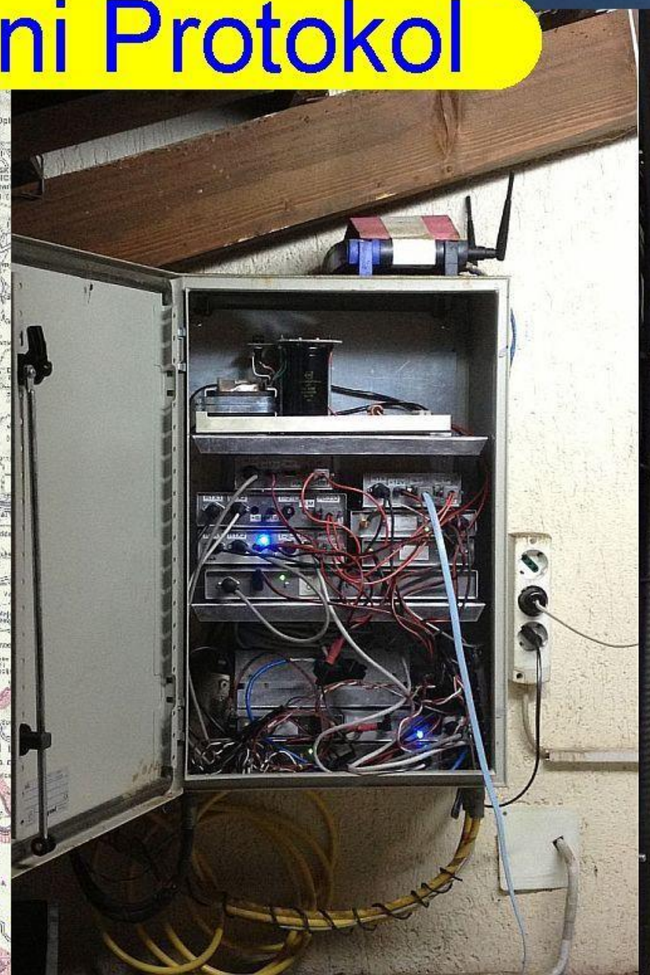

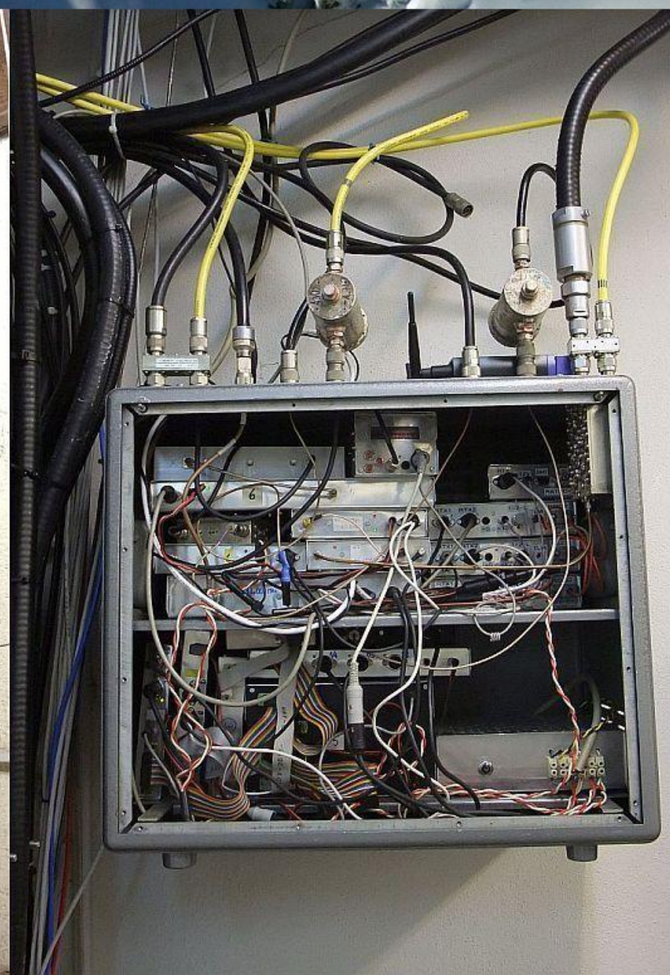

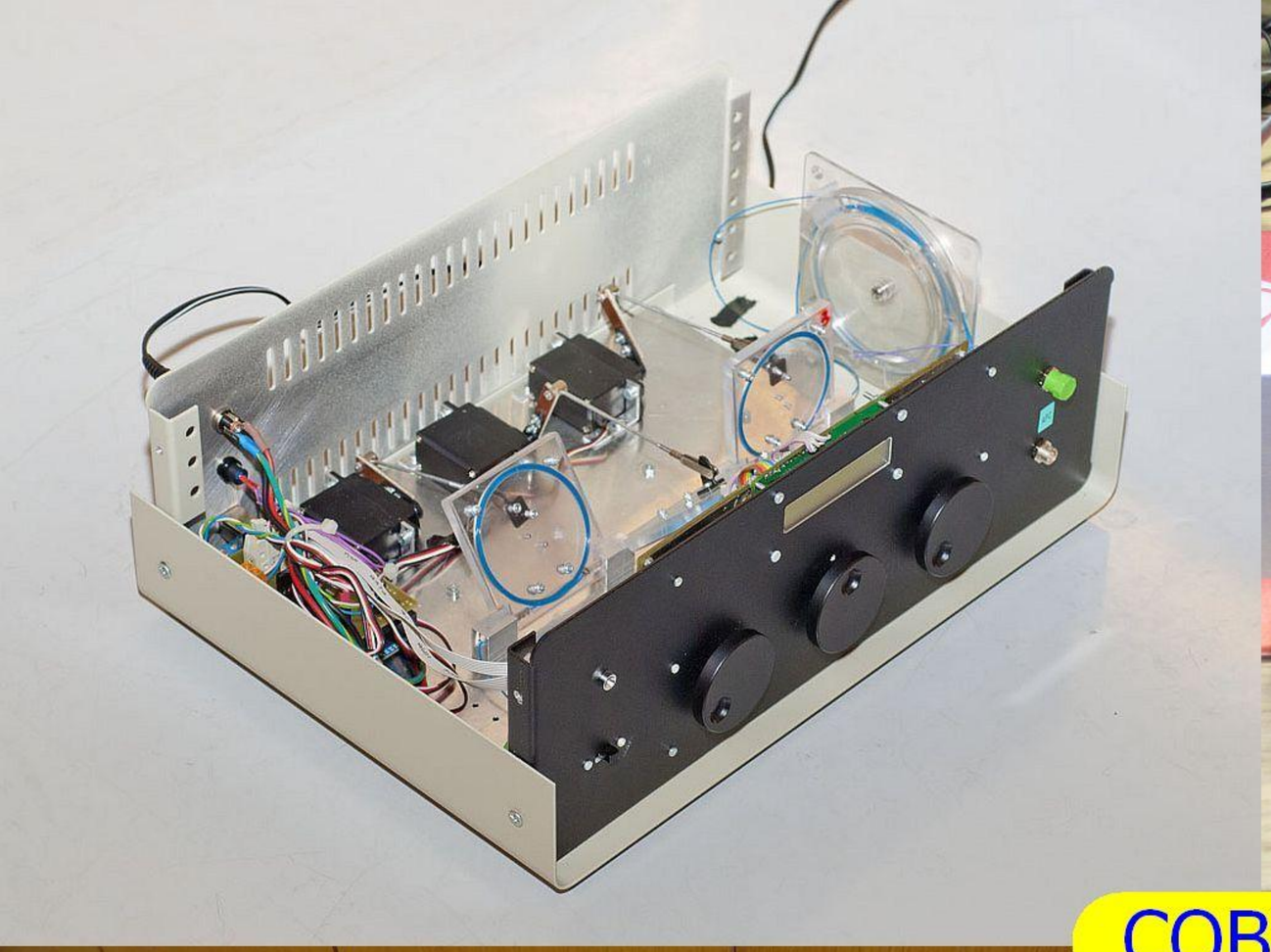

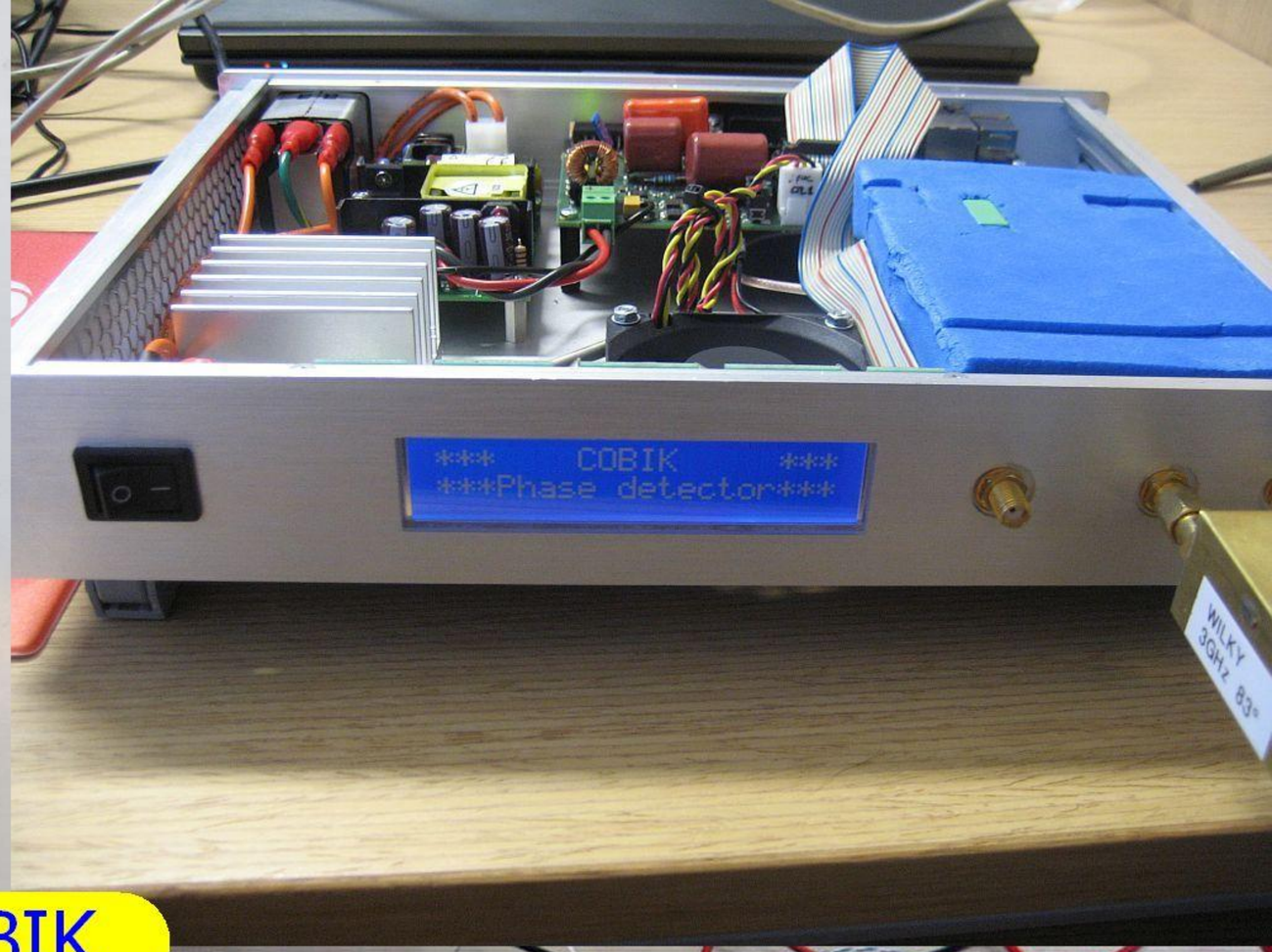

COBIK

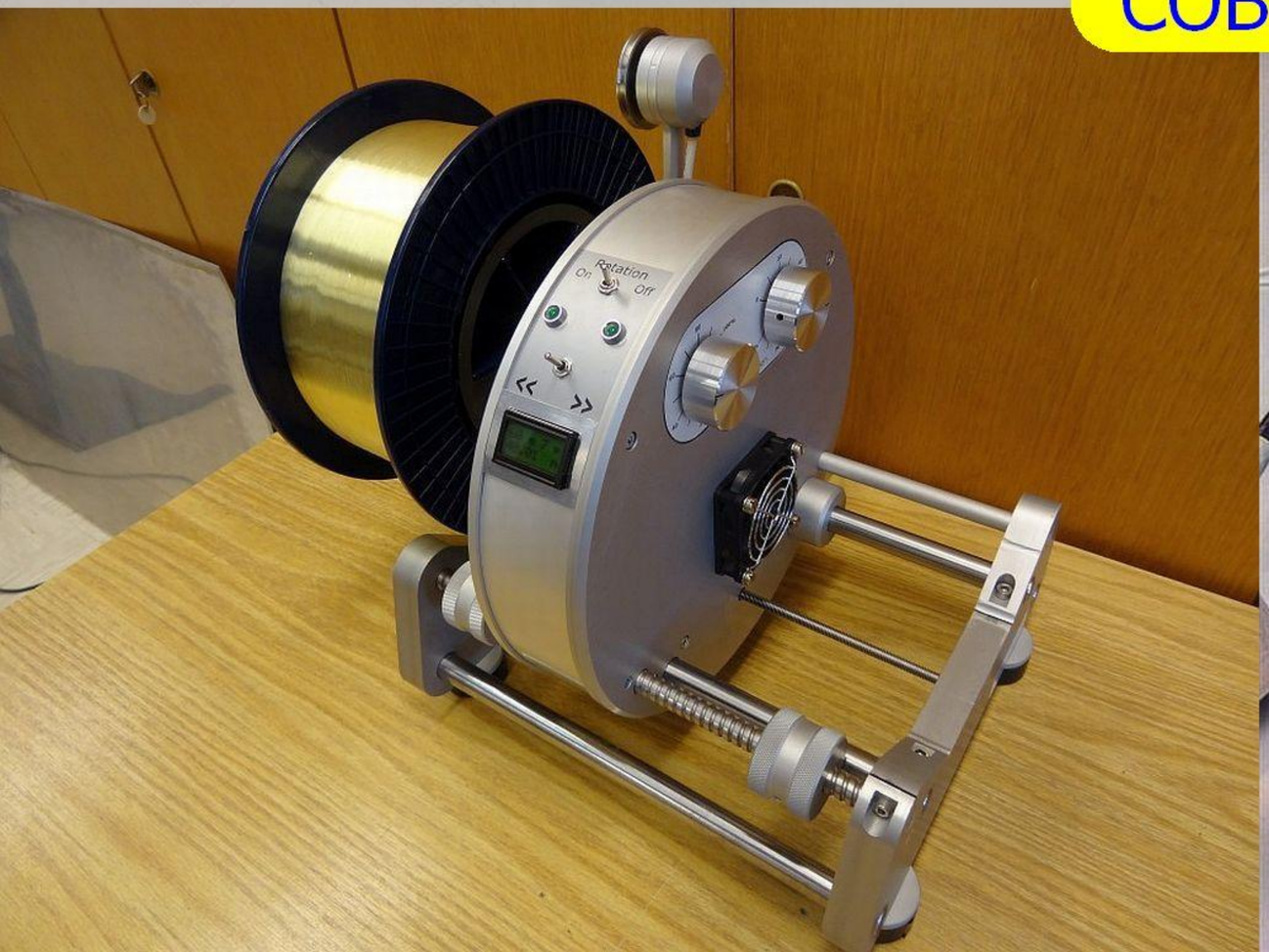

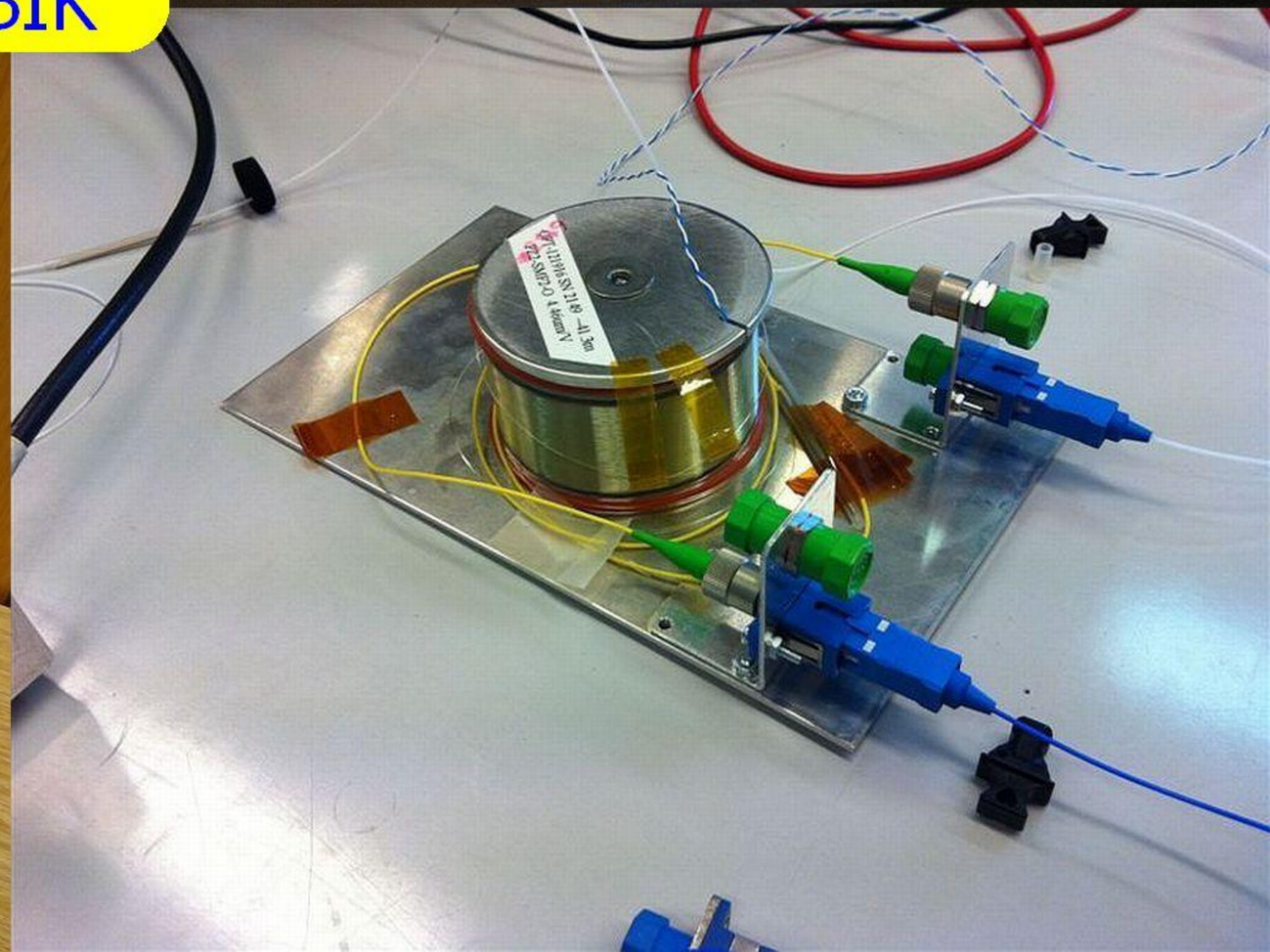

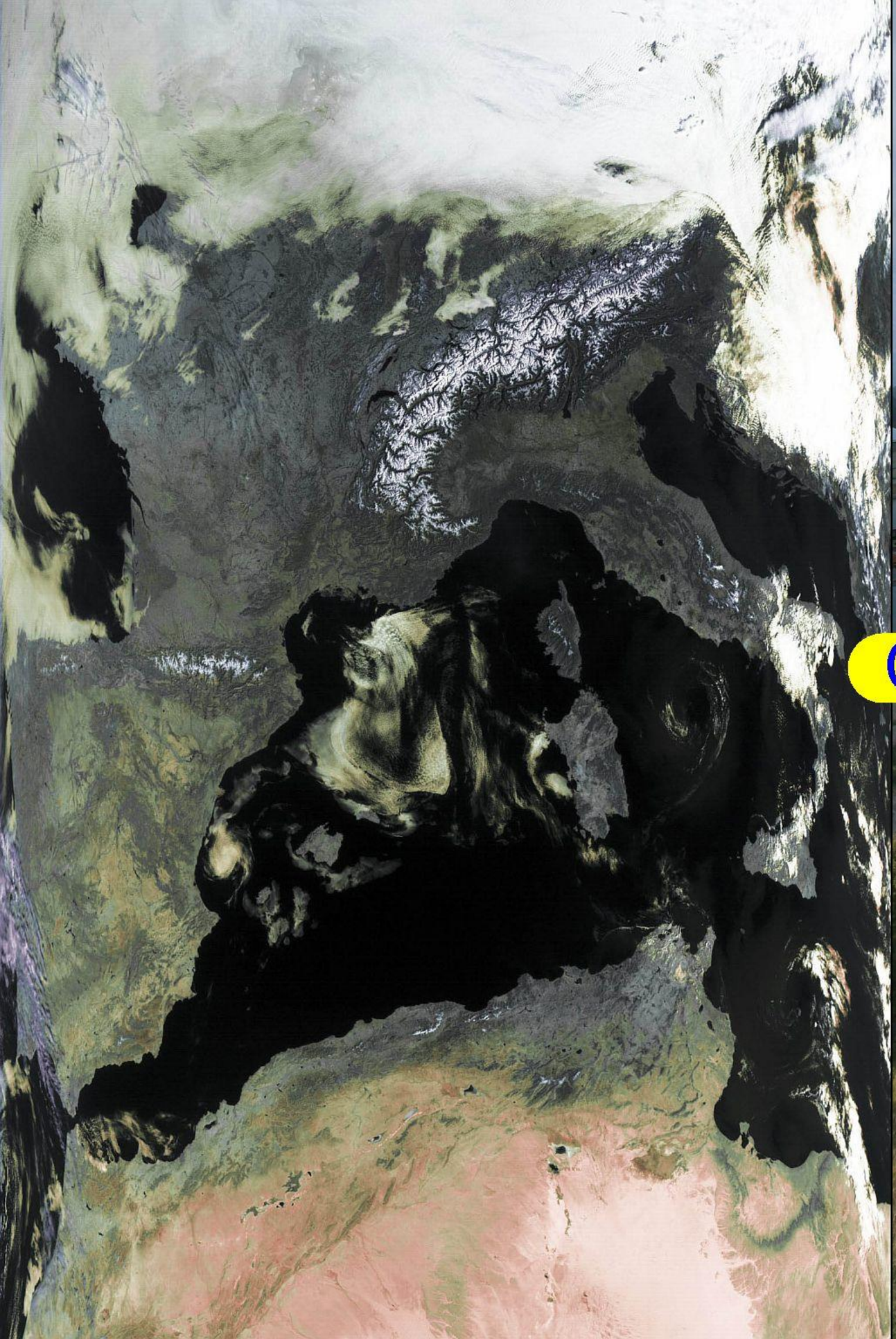

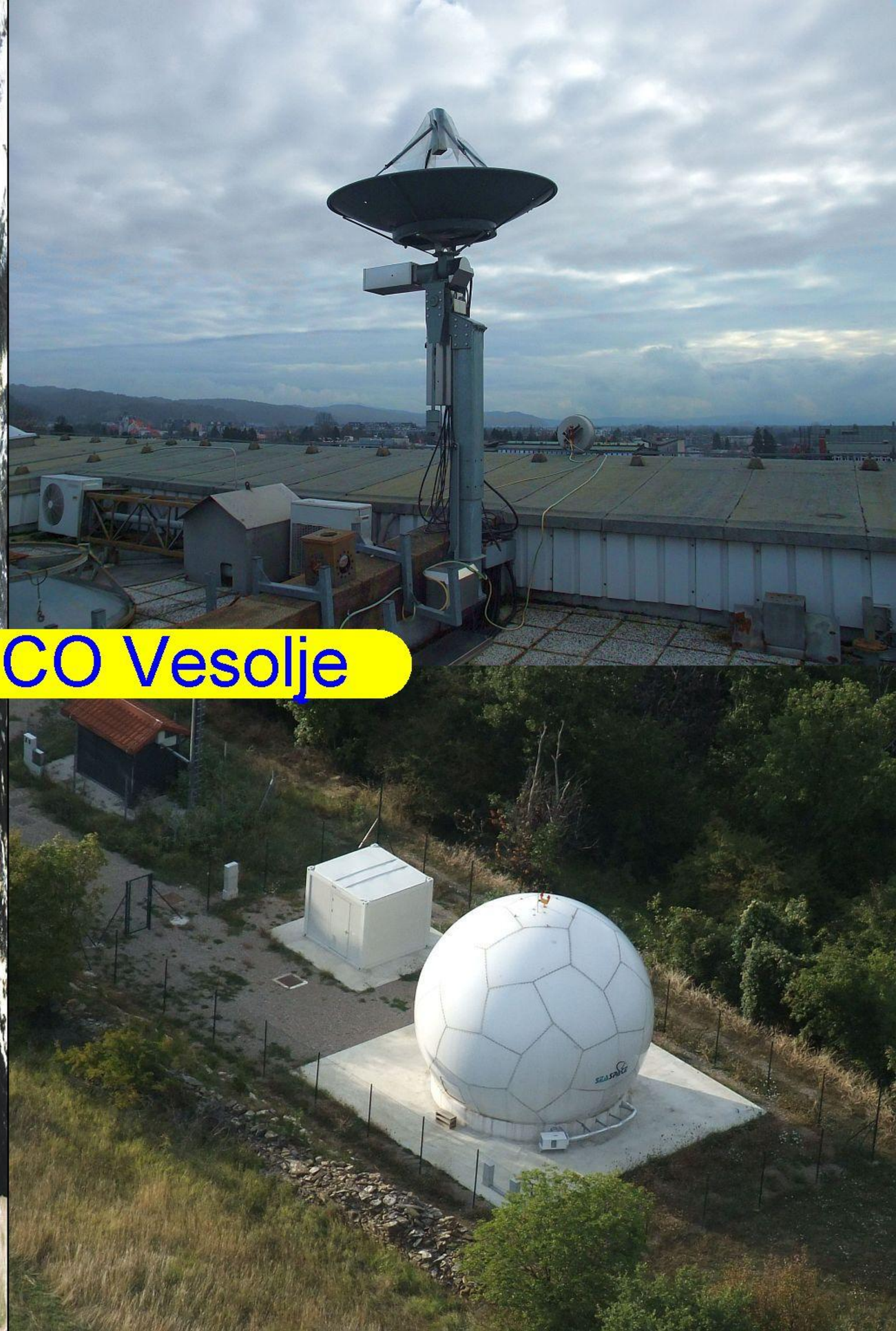
CO Vesolje

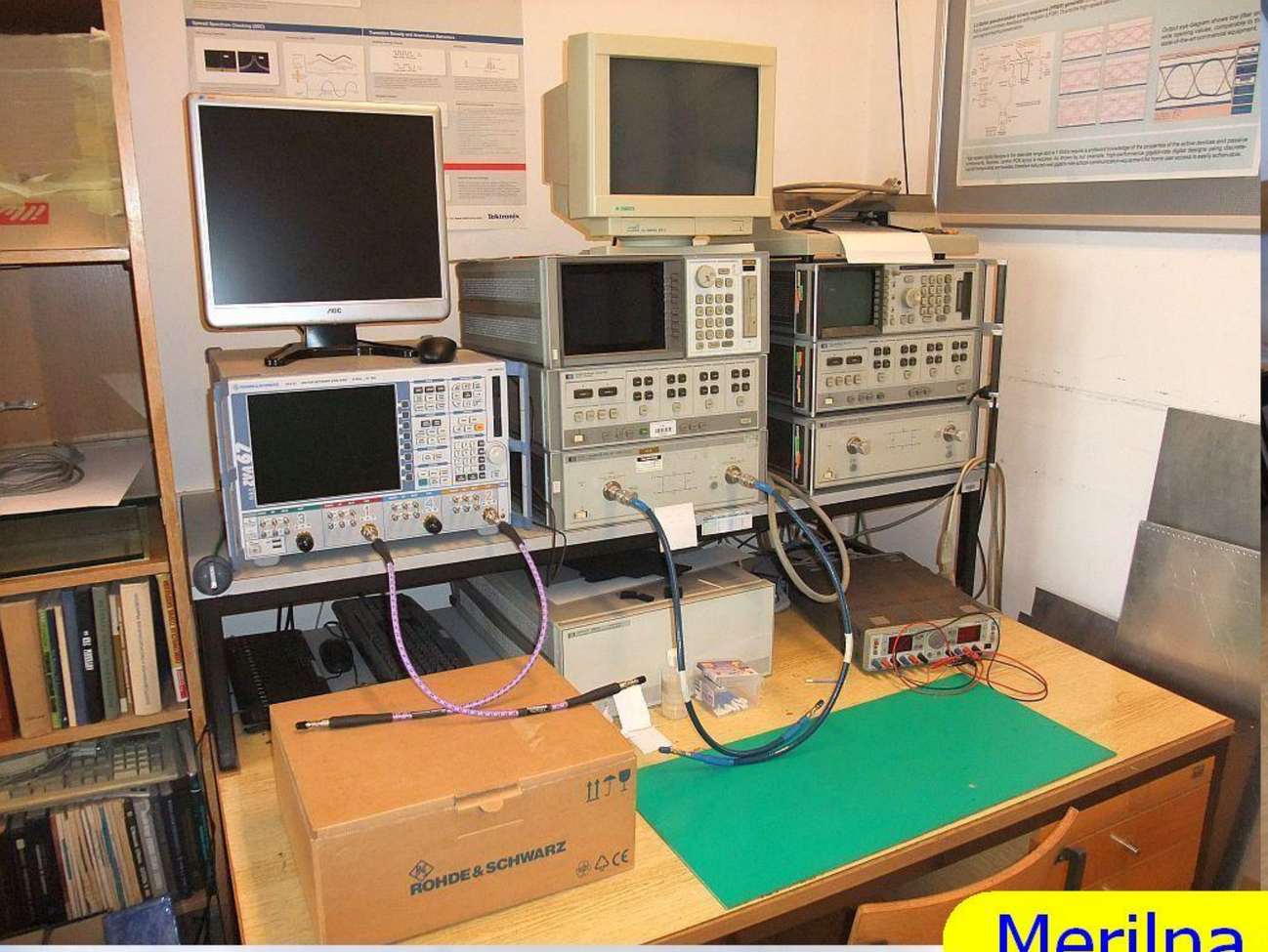

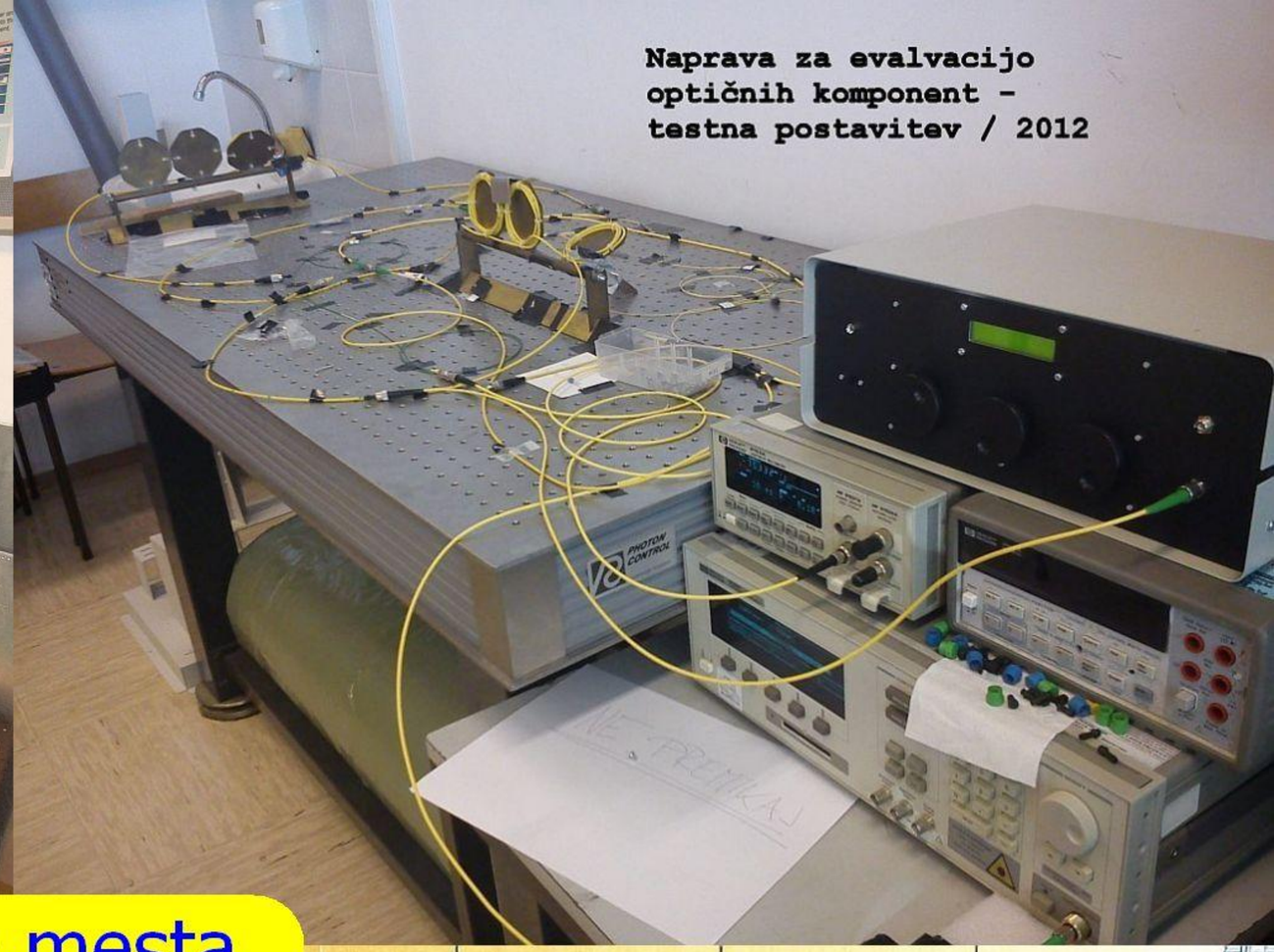

Naprava za evalvacijo optičnih komponent - testna postavitev / 2012

Merilna mesta

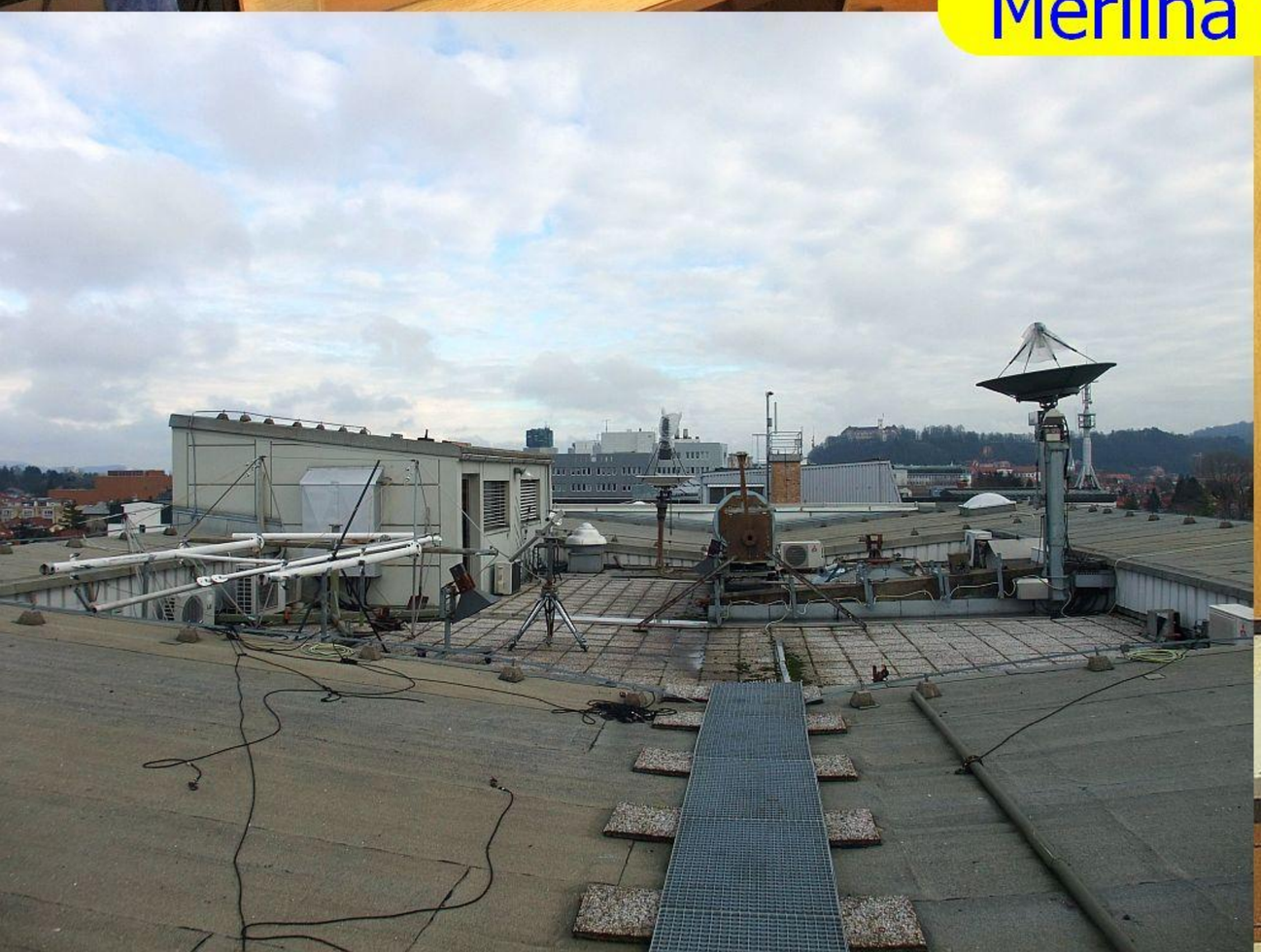

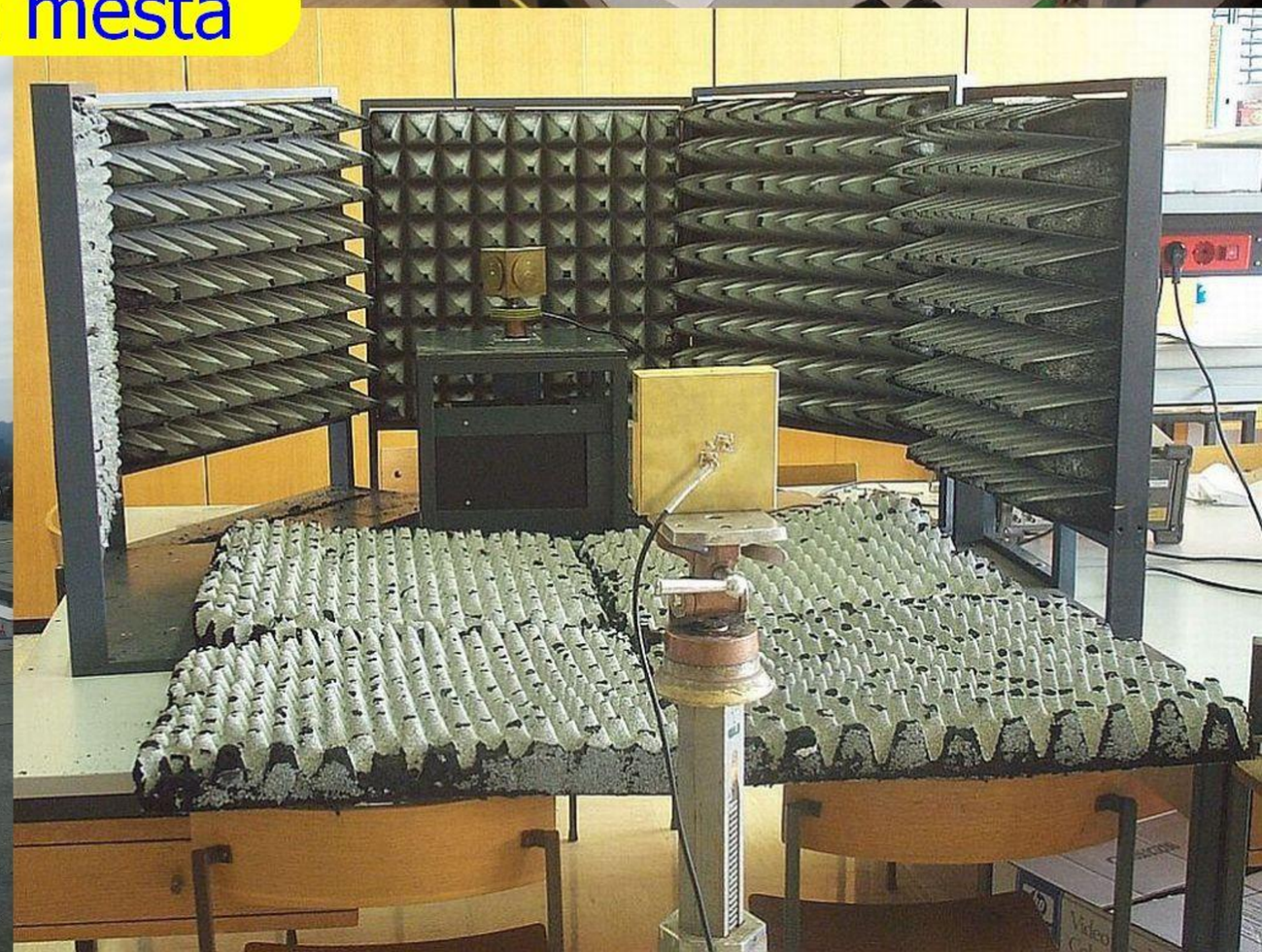

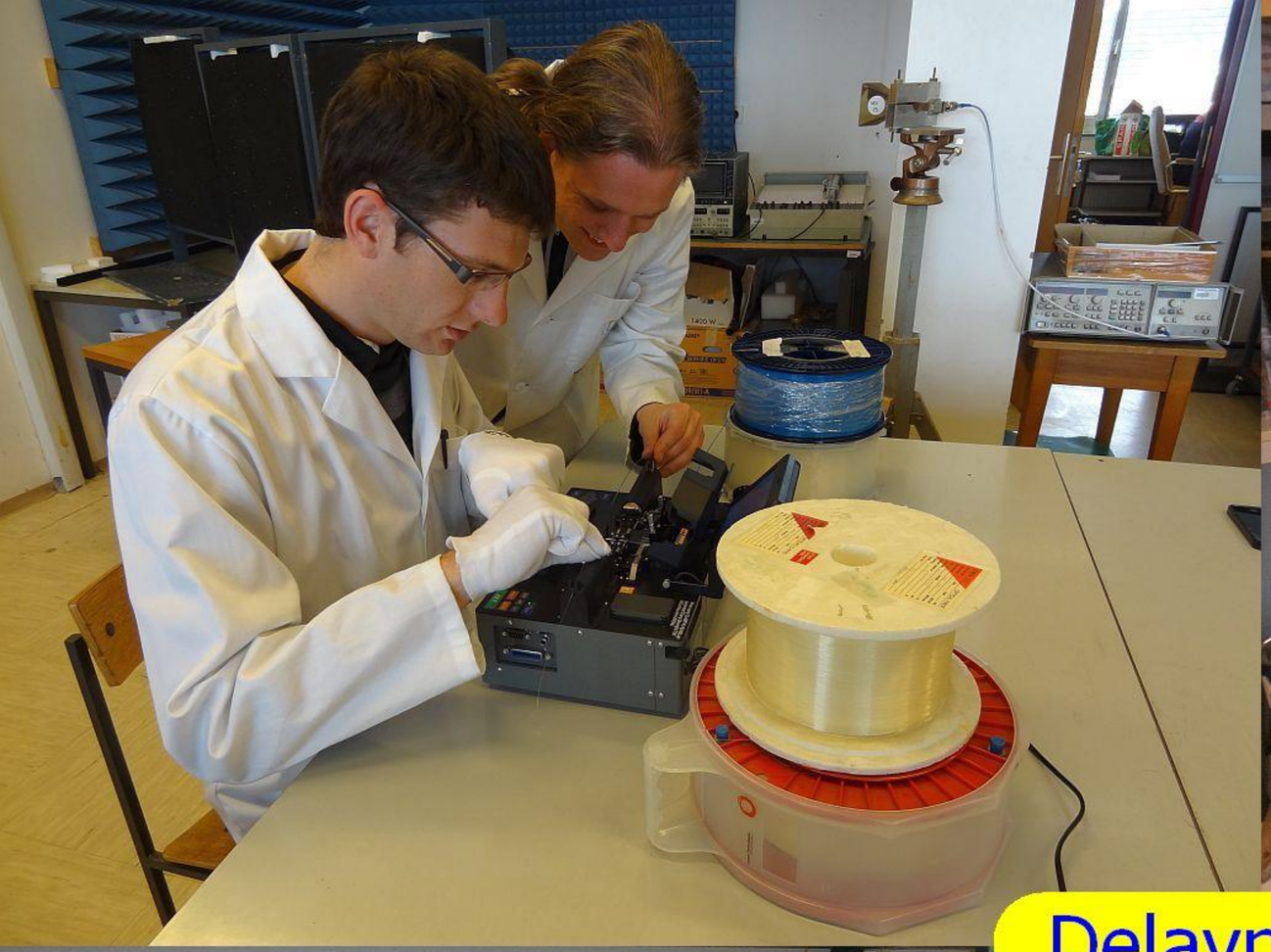

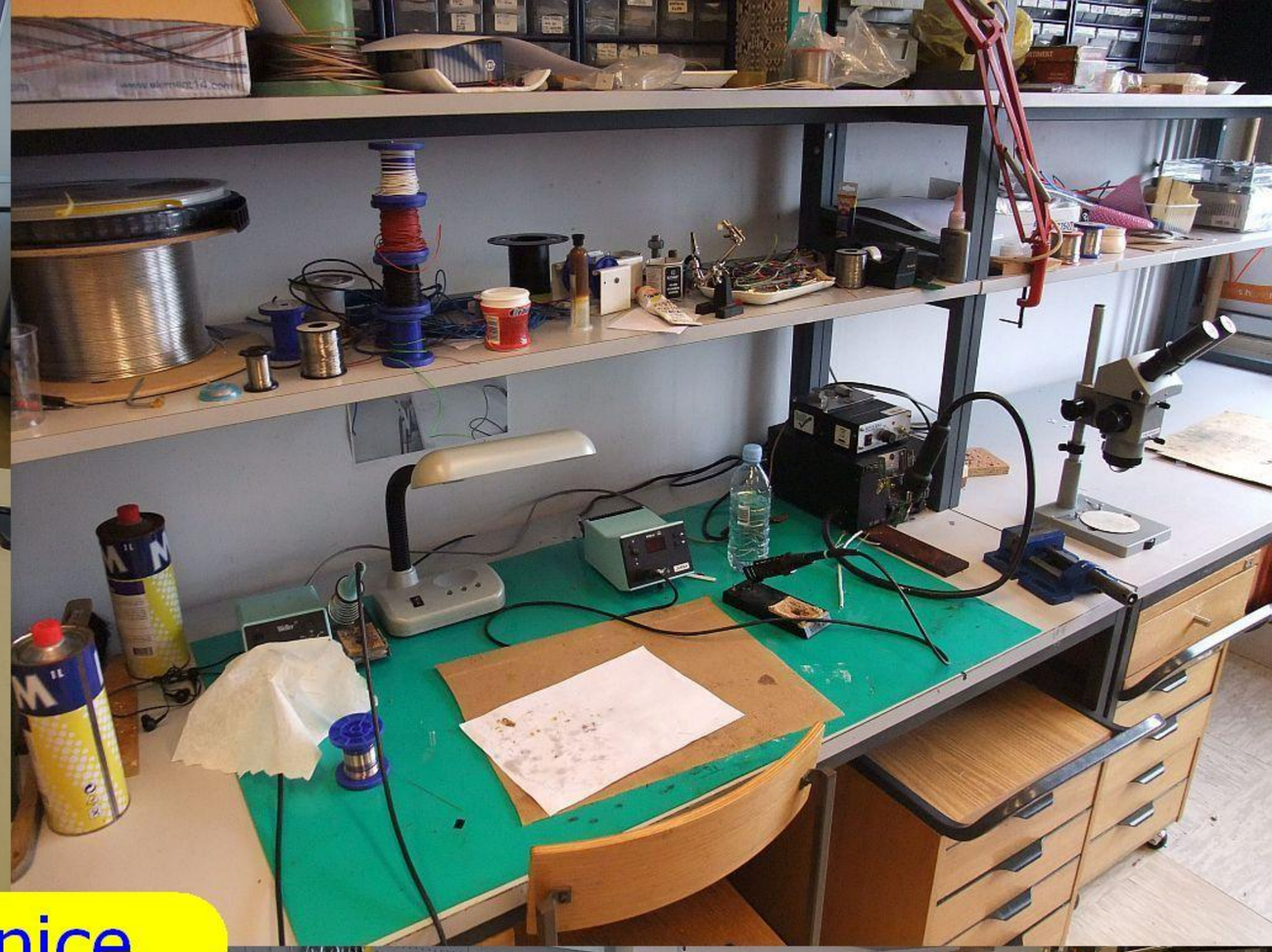

Delavnice

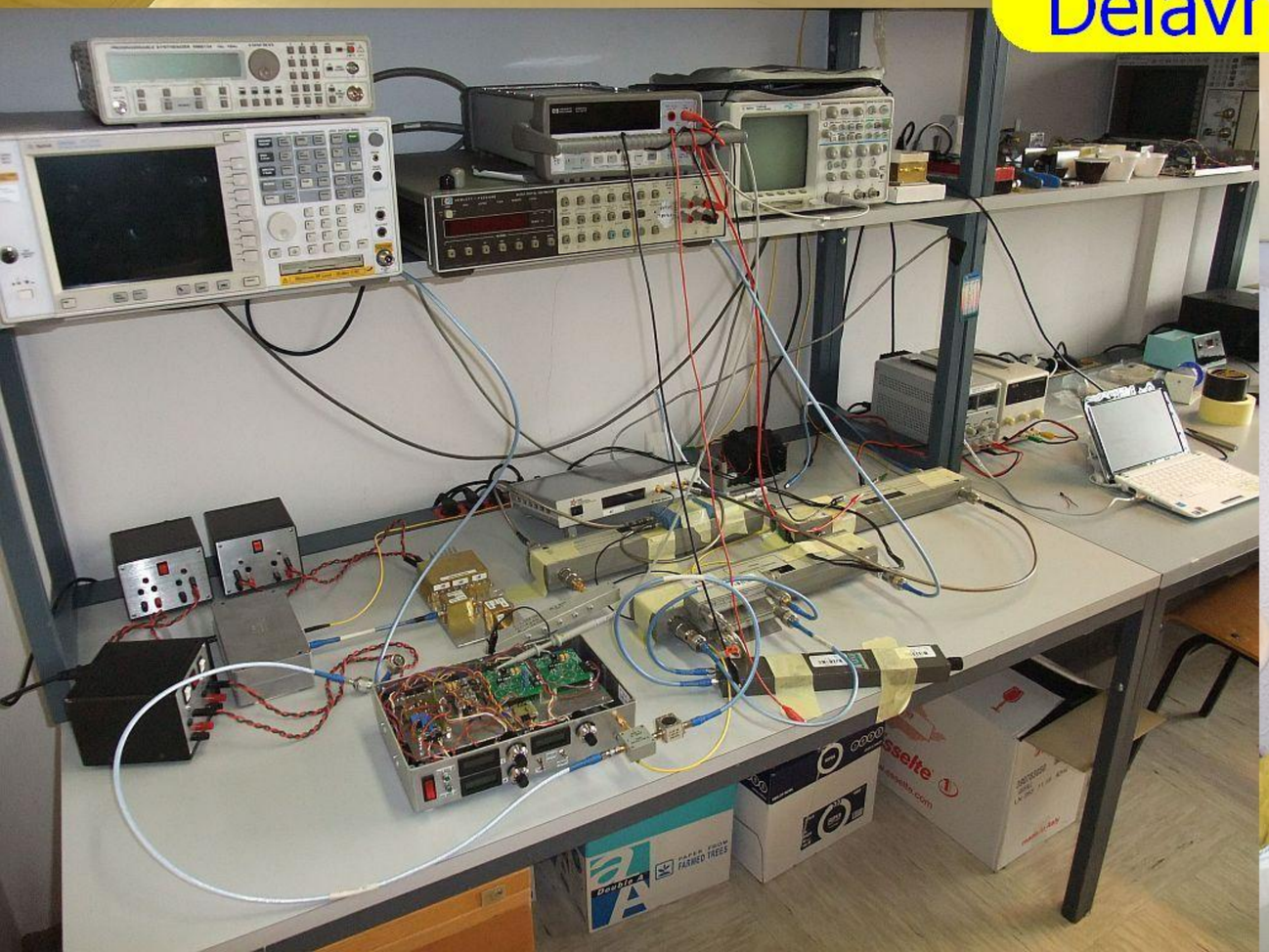

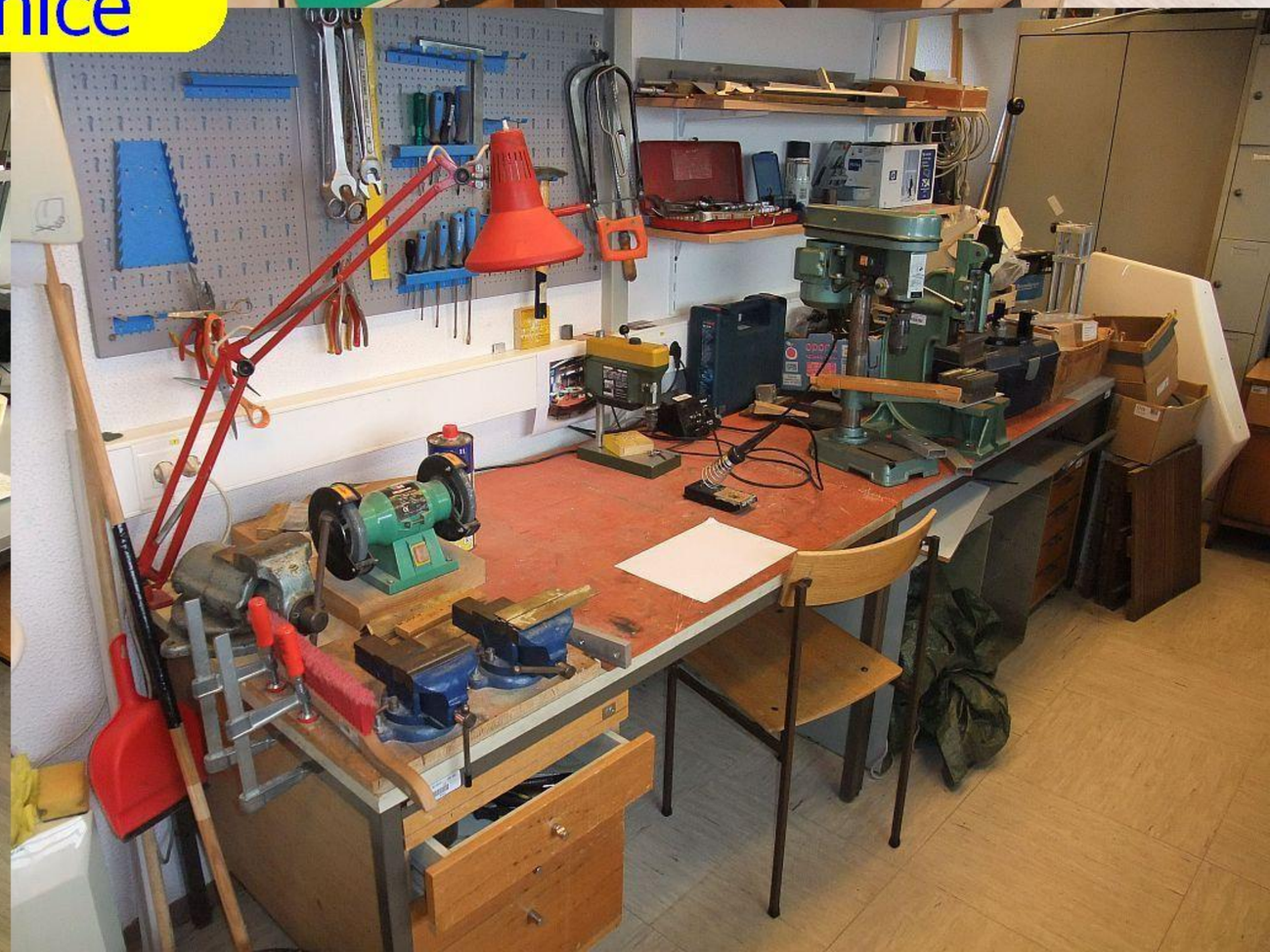

Elektrodinamika

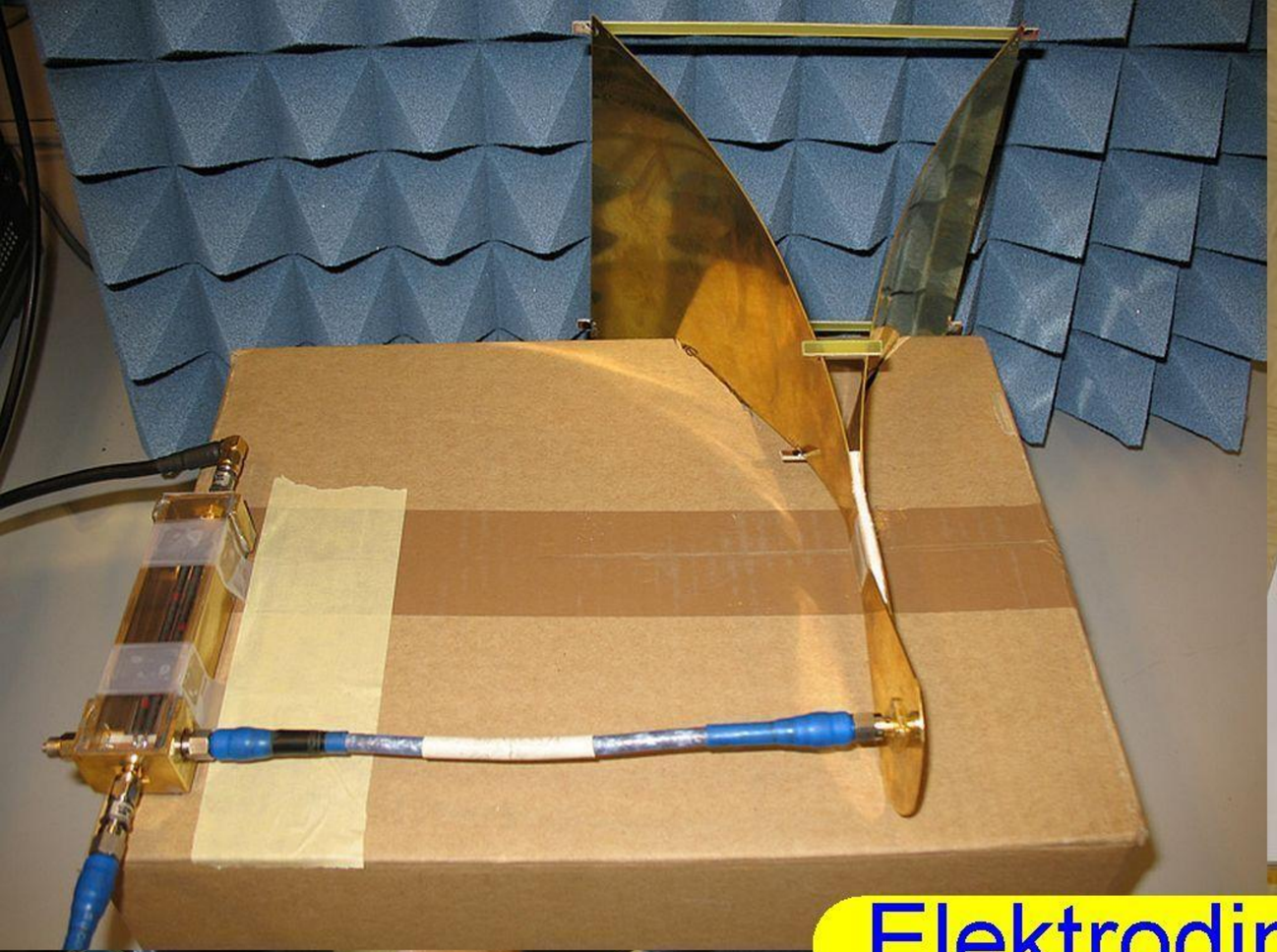

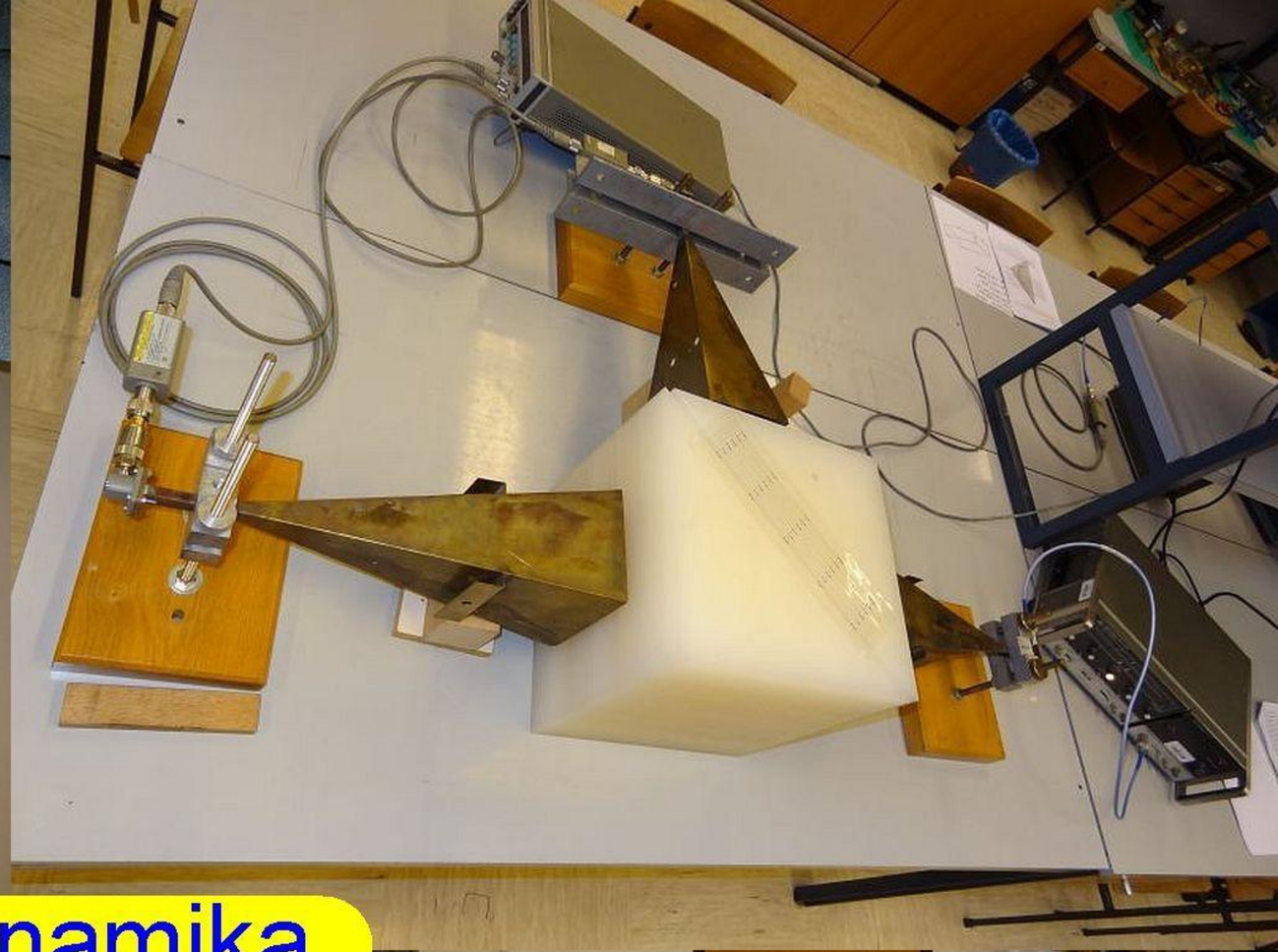

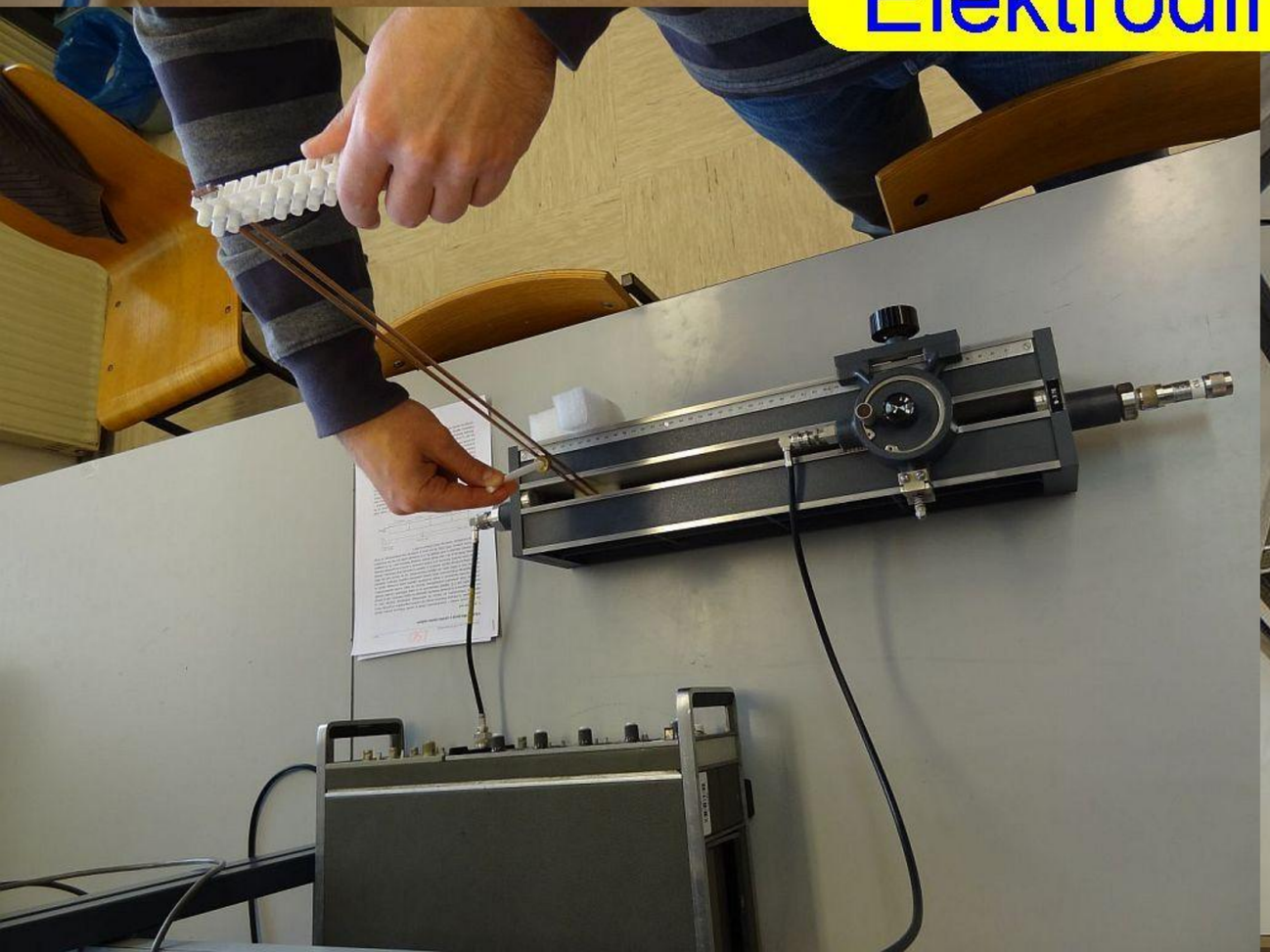

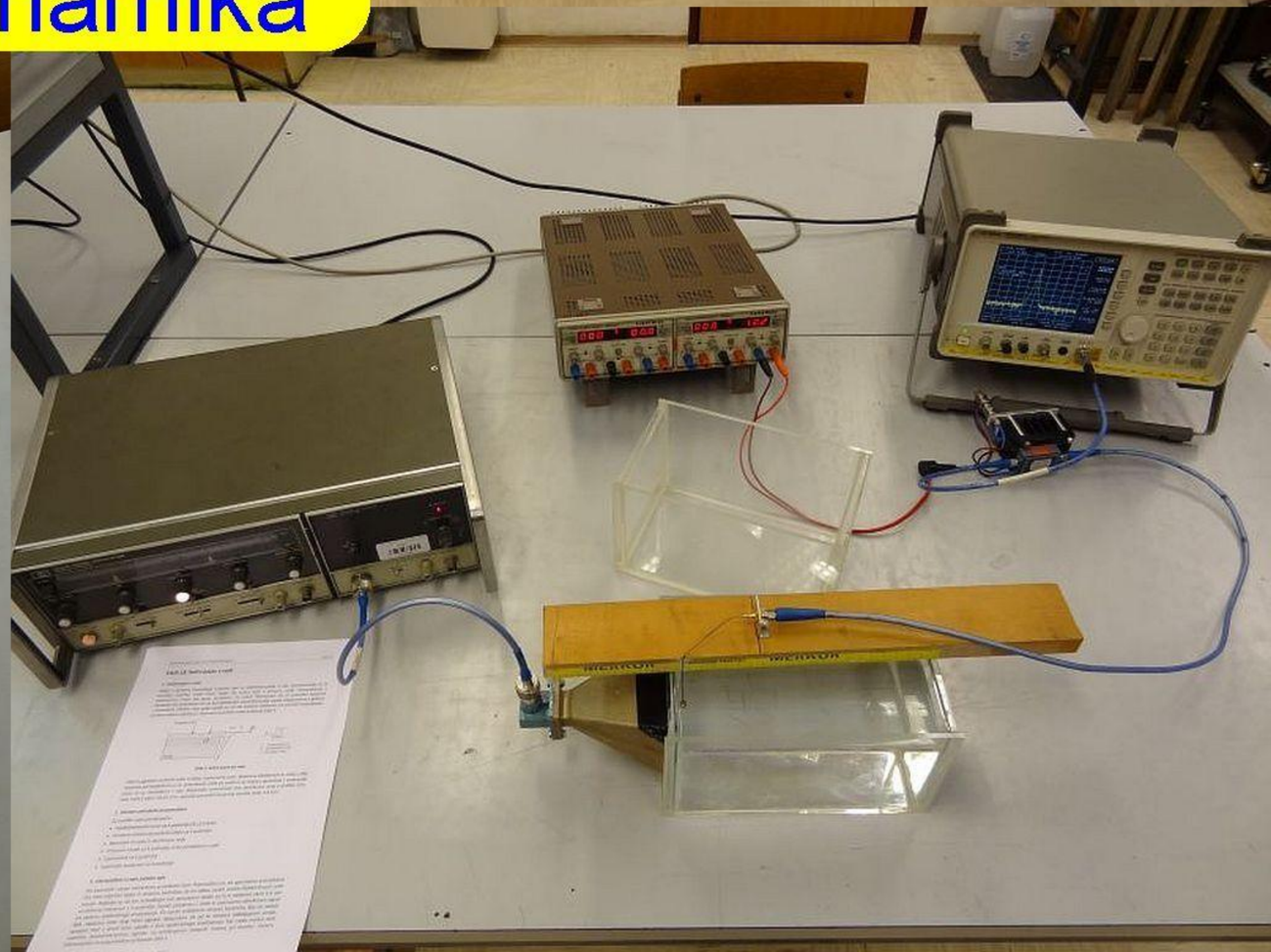

Antene in razširjanje valov

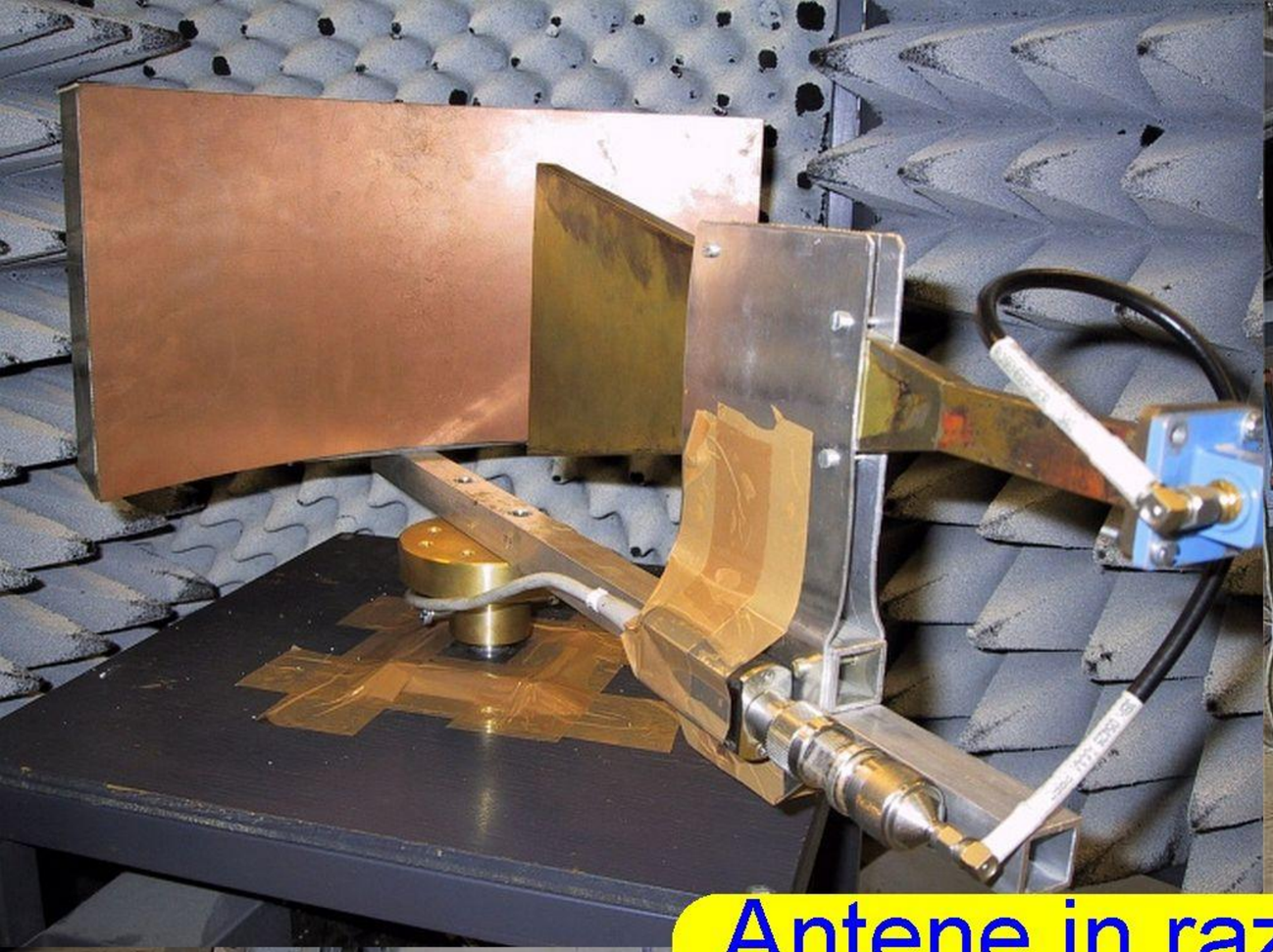

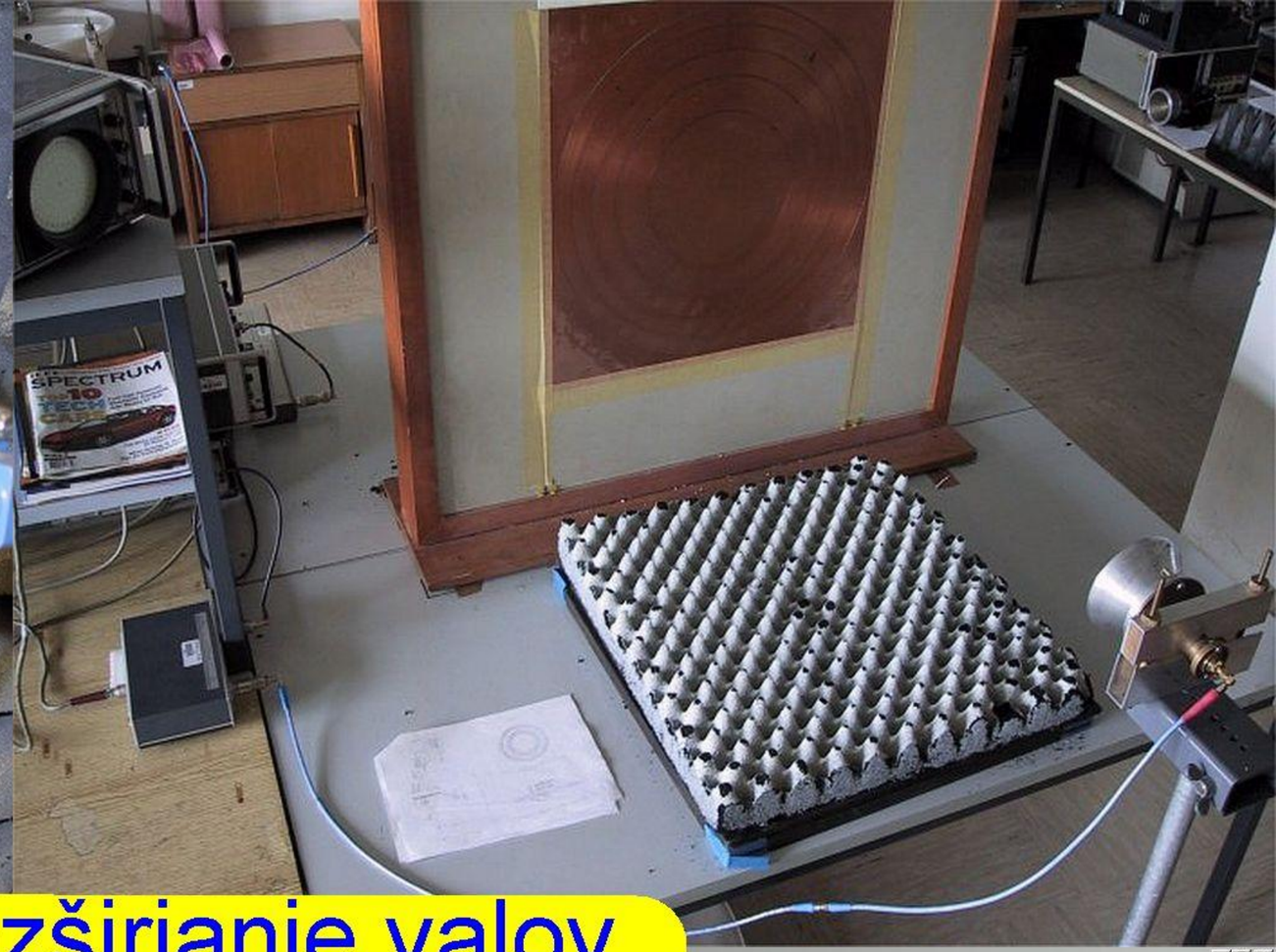

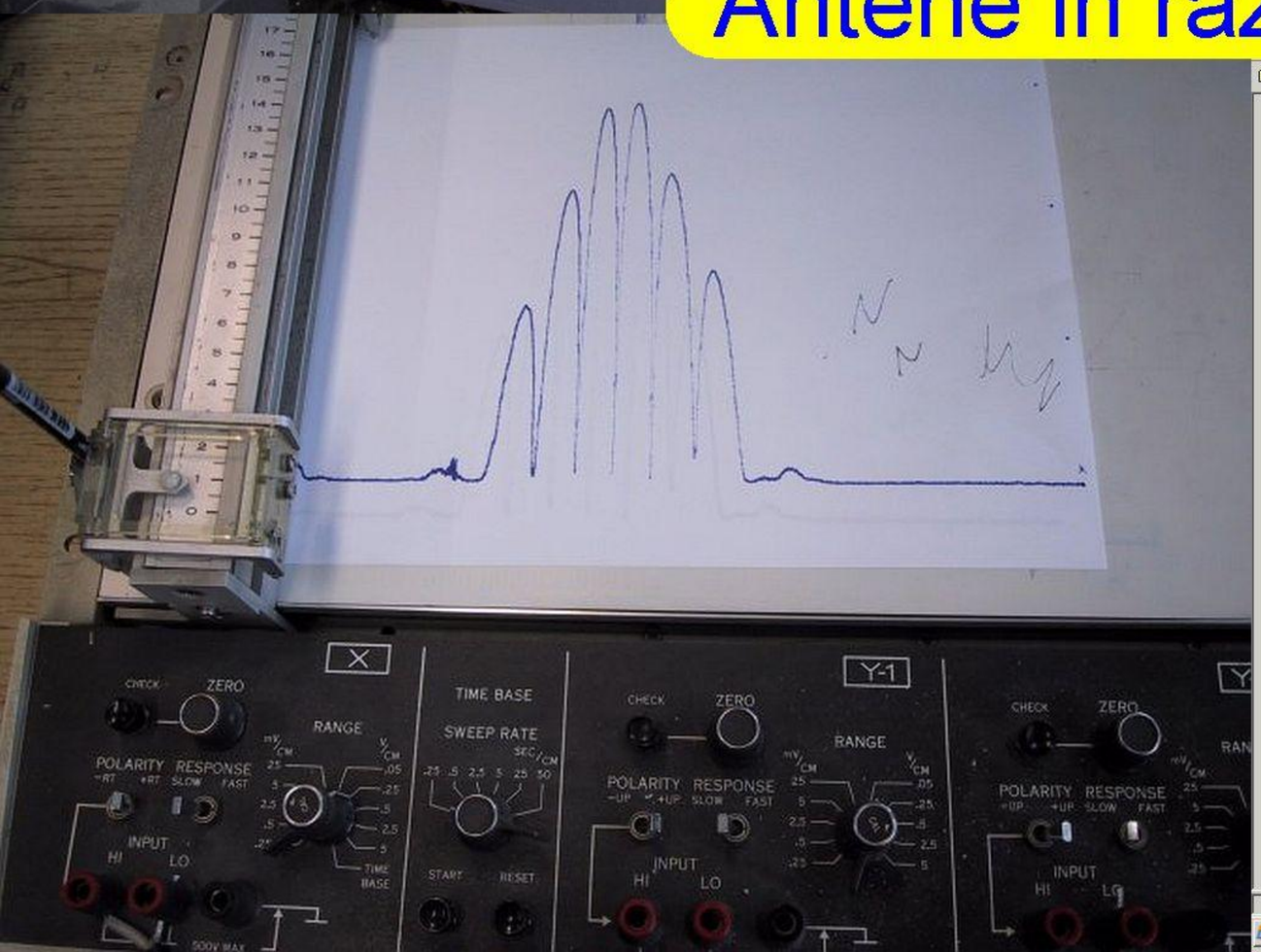

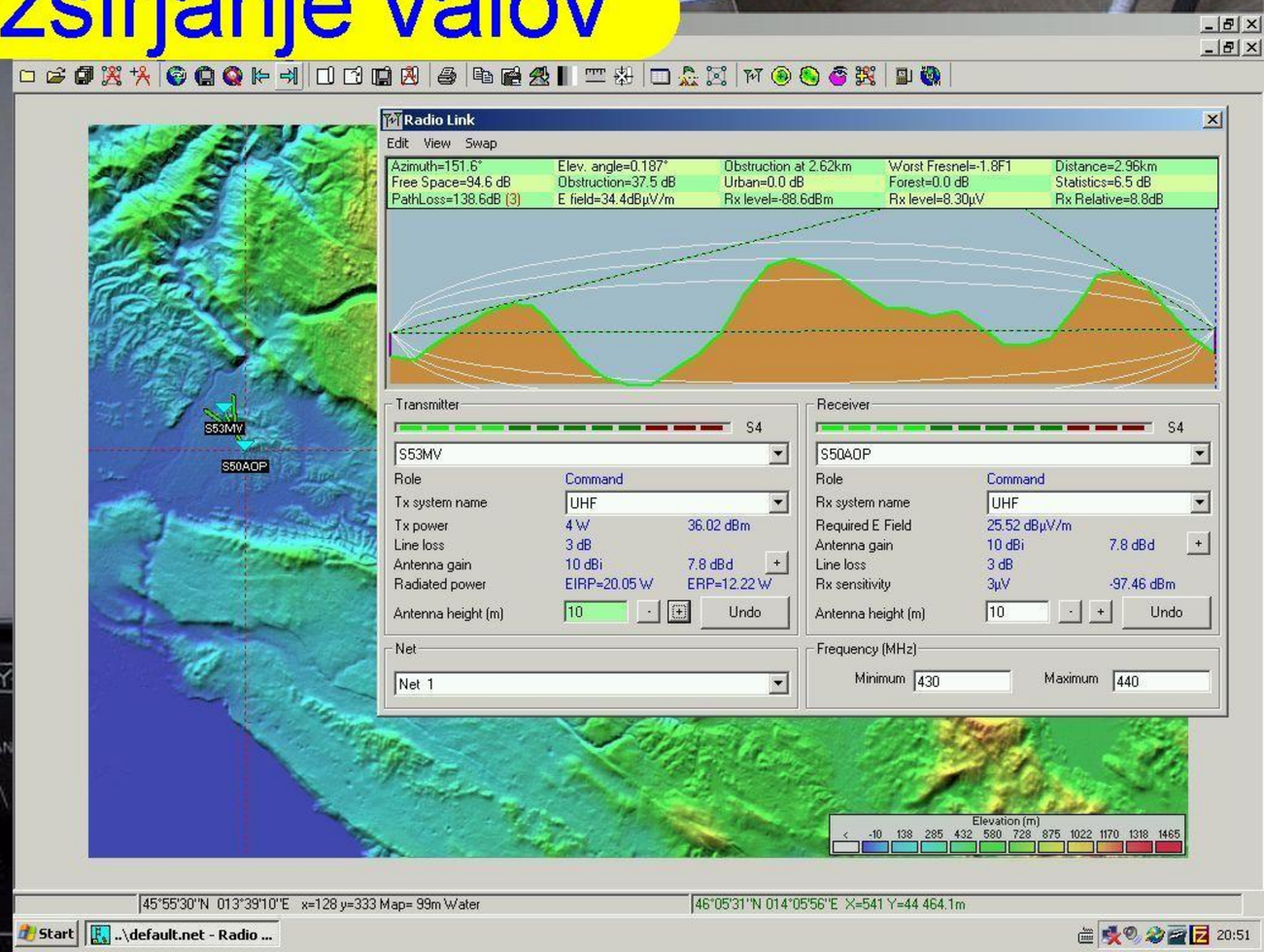

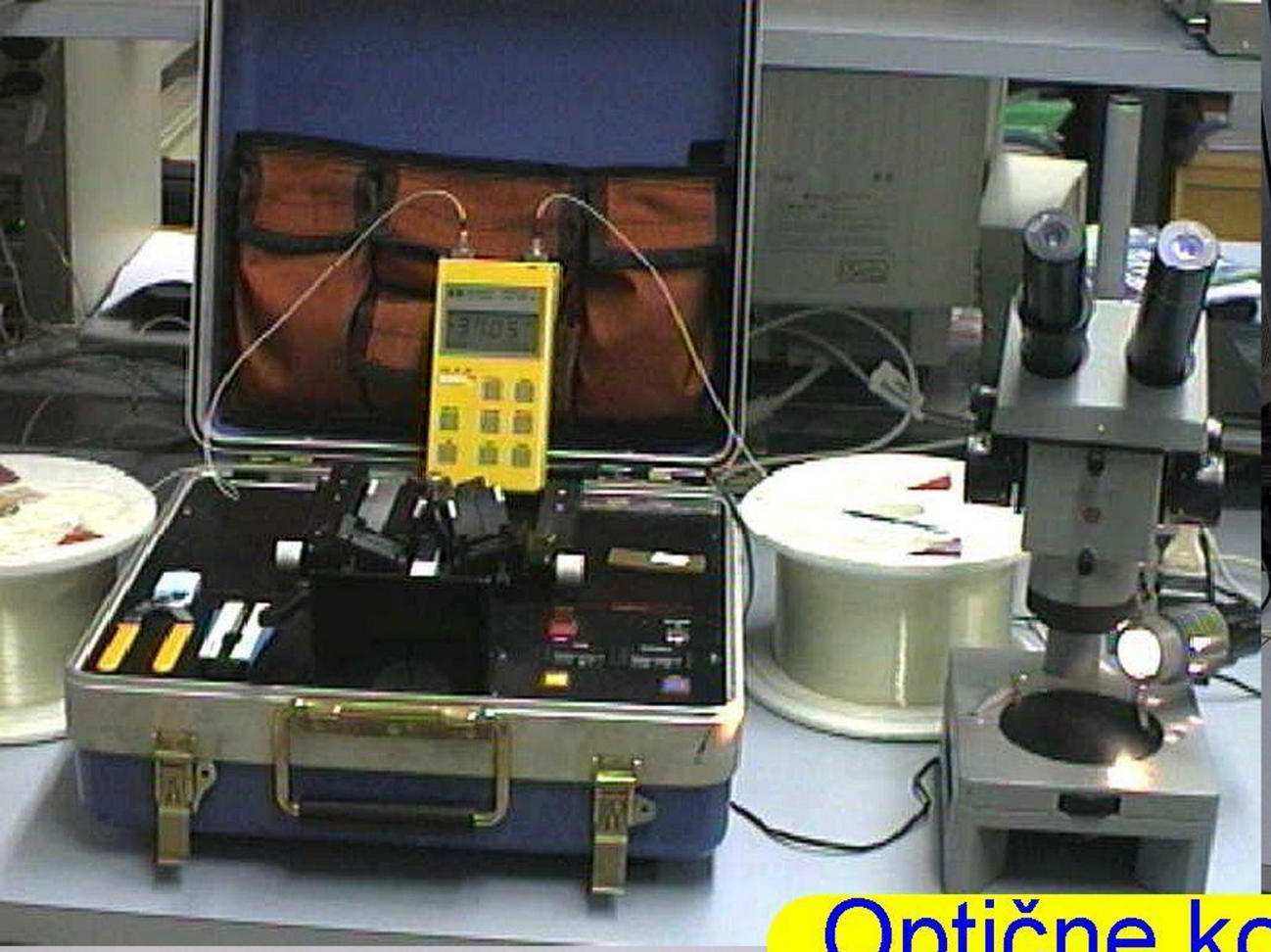

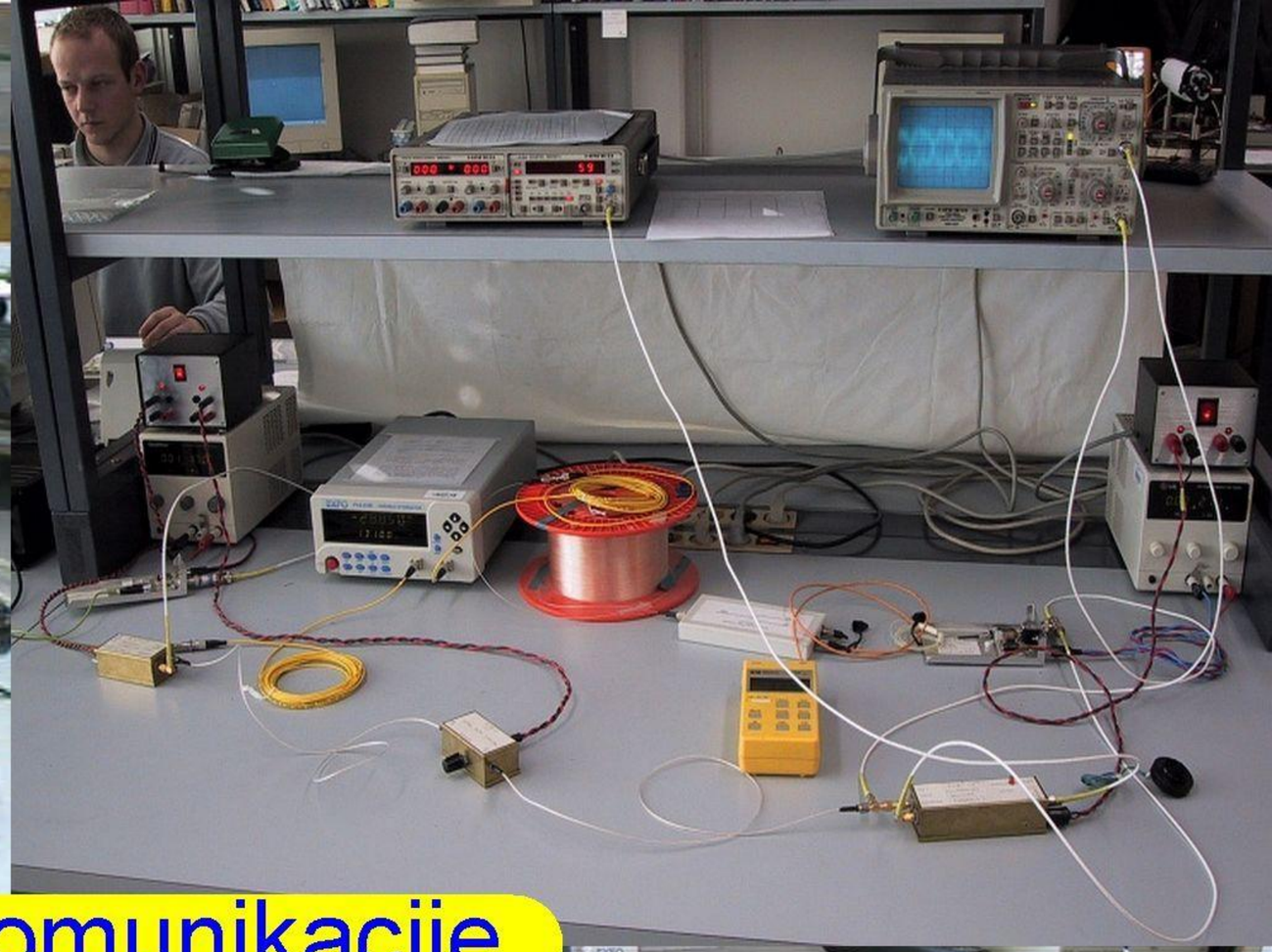

Optične komunikacije

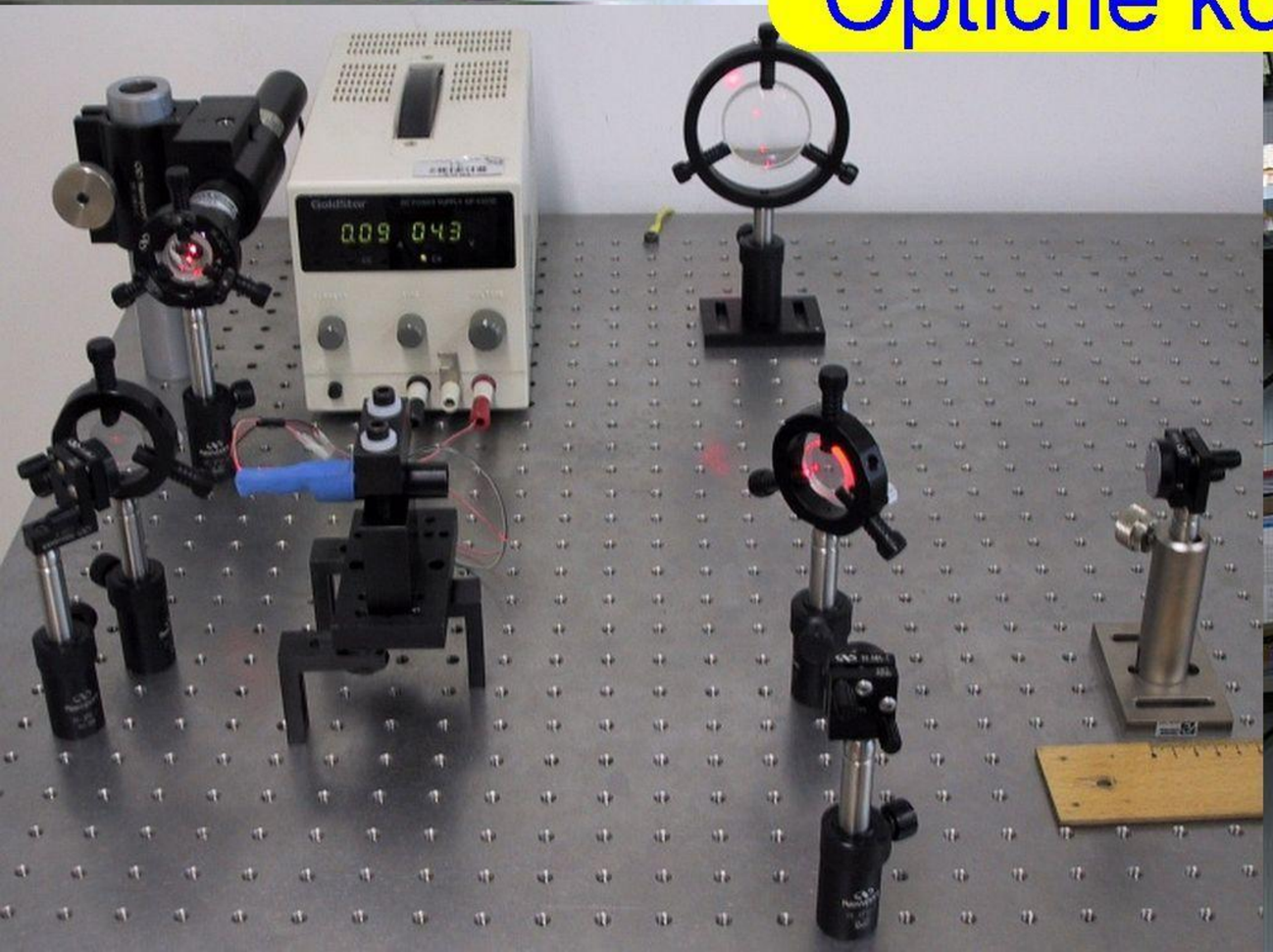

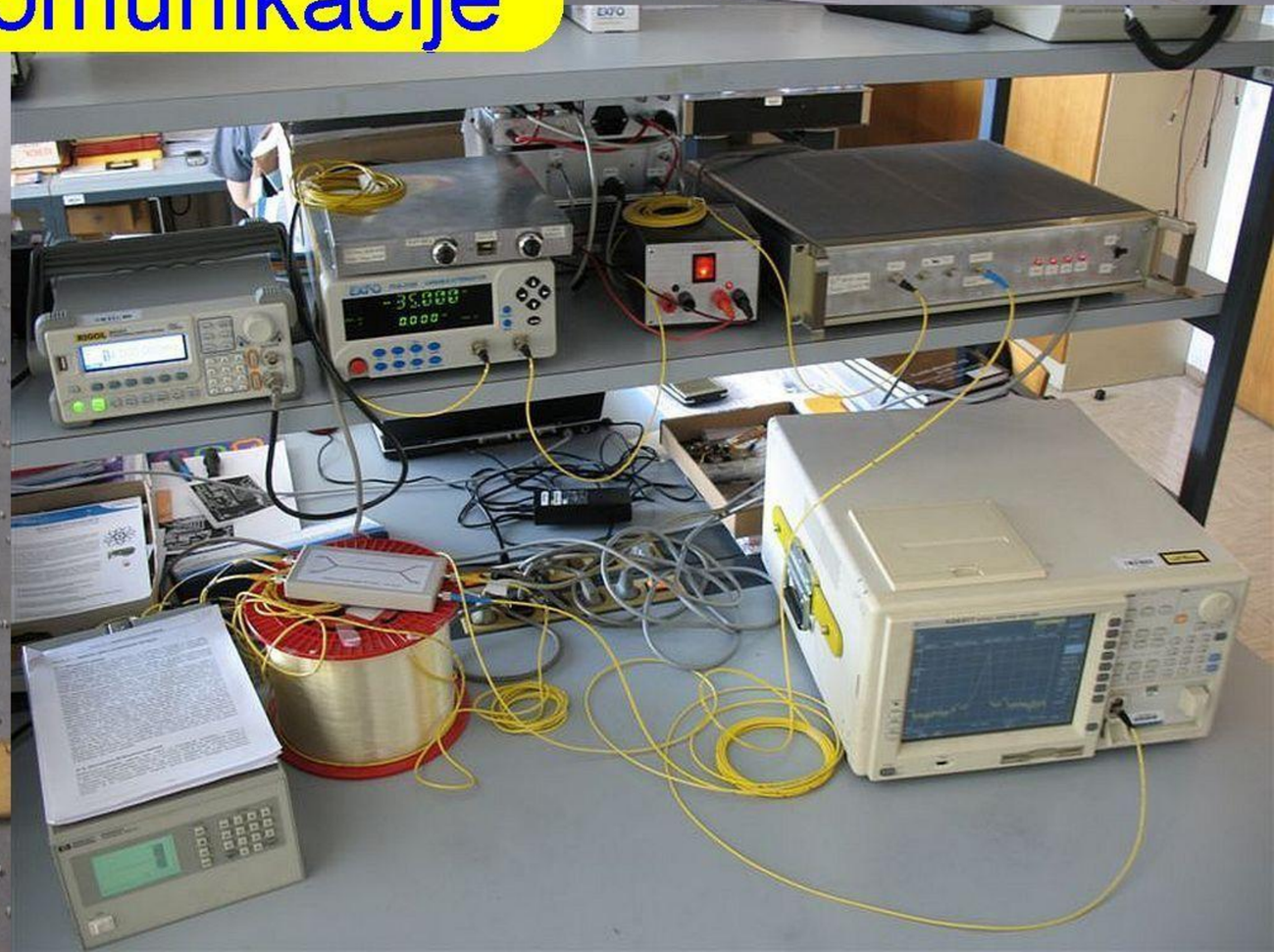

Satelitske komunikacije in navigacija

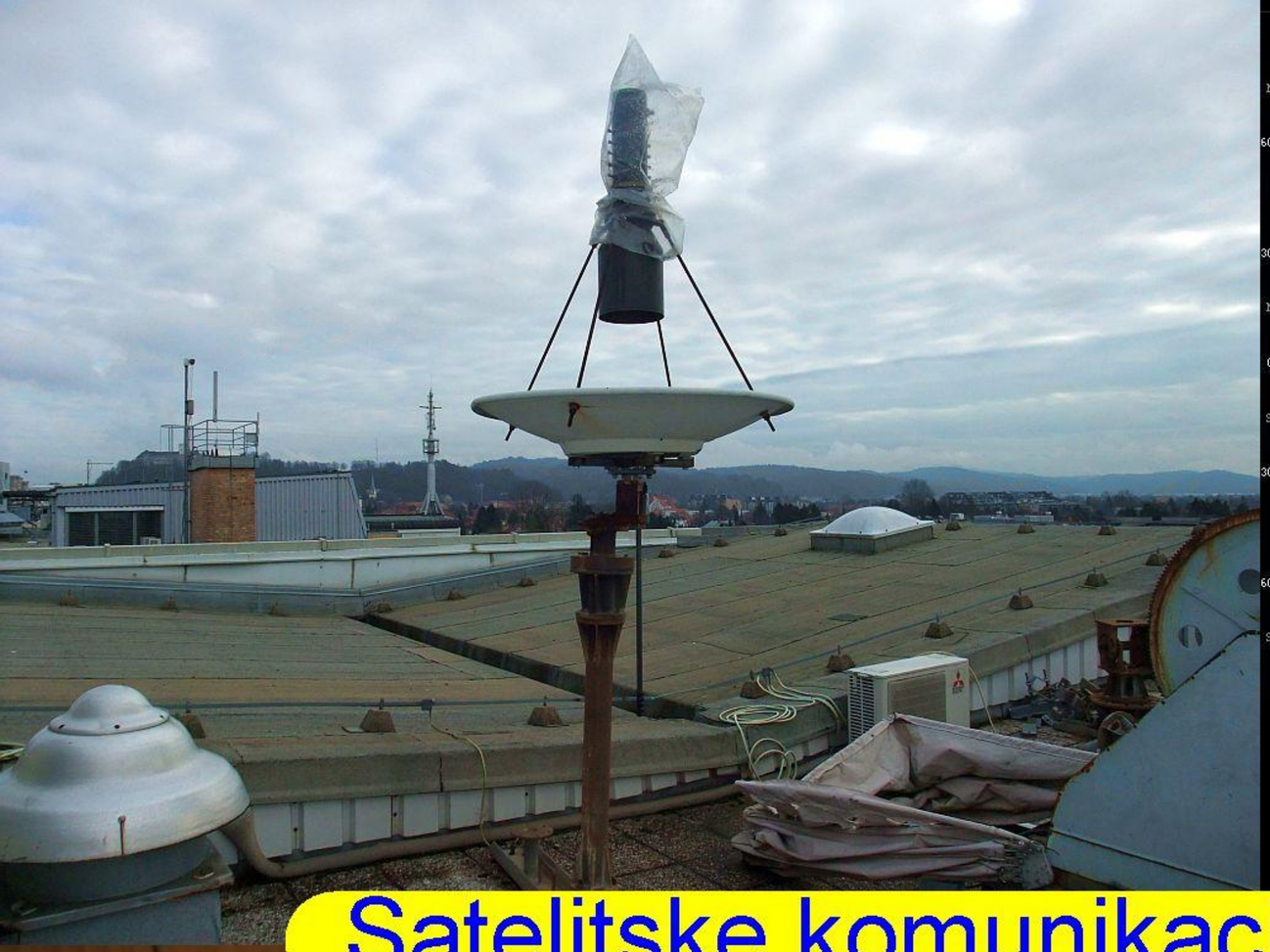

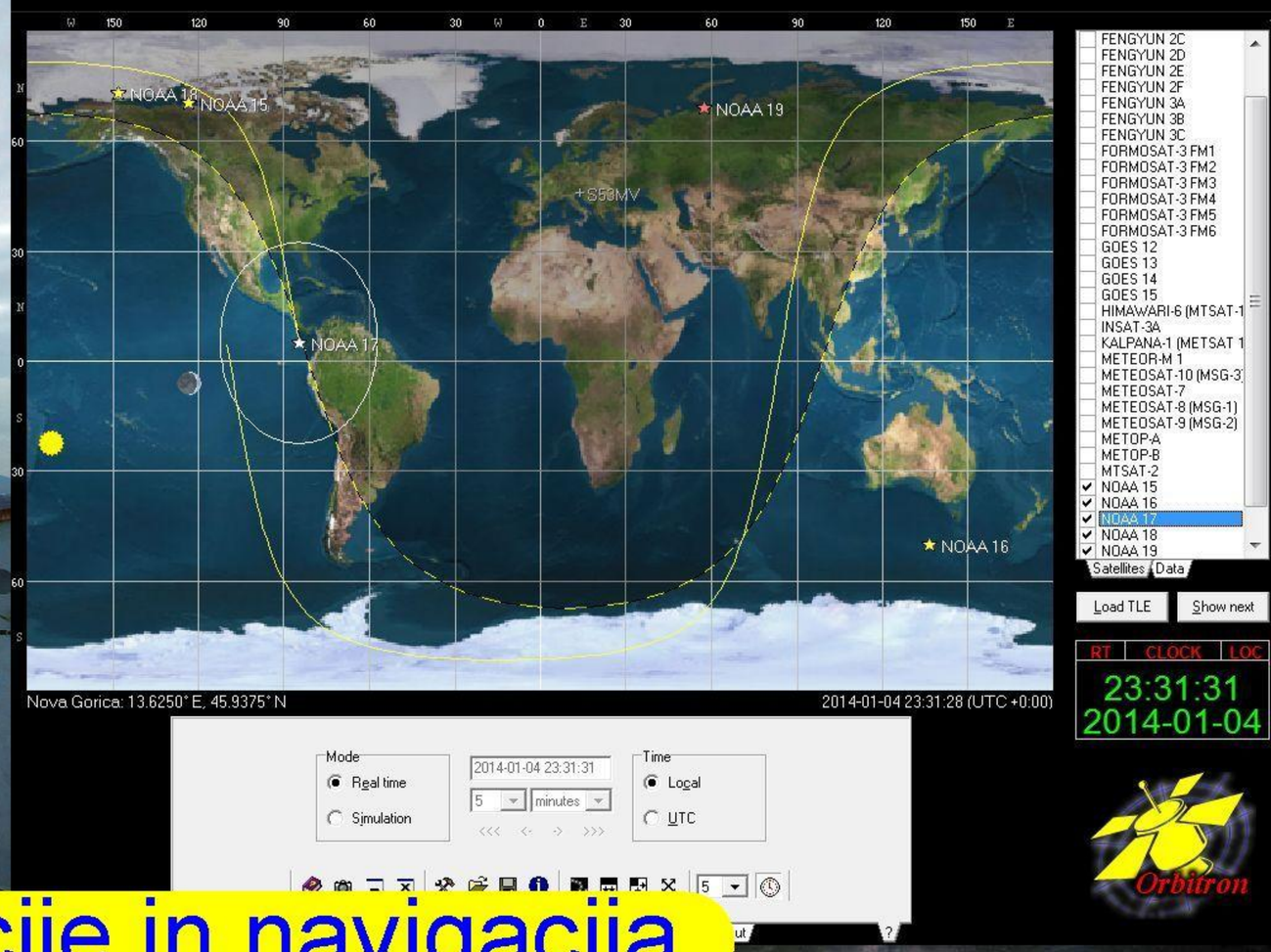

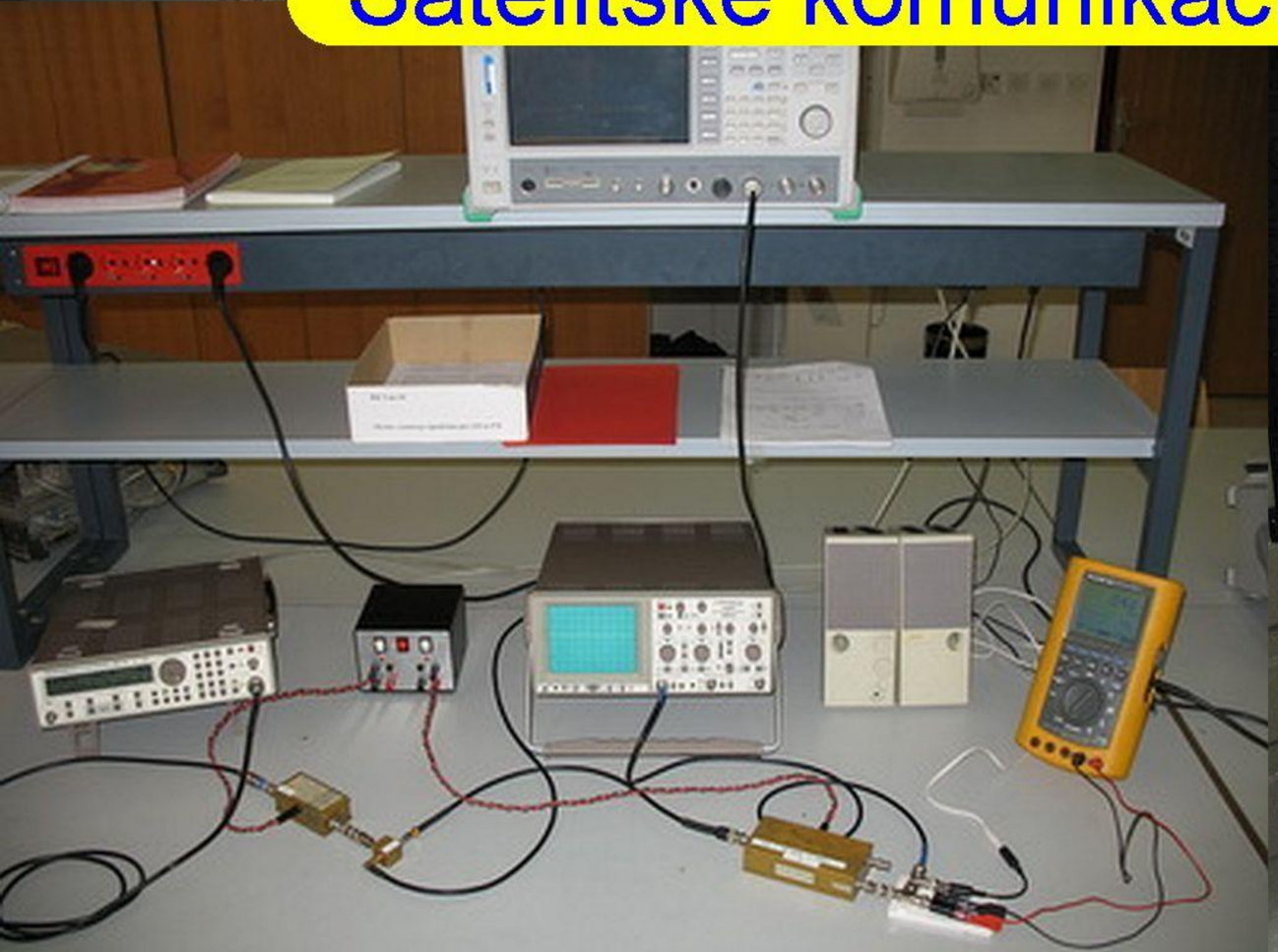

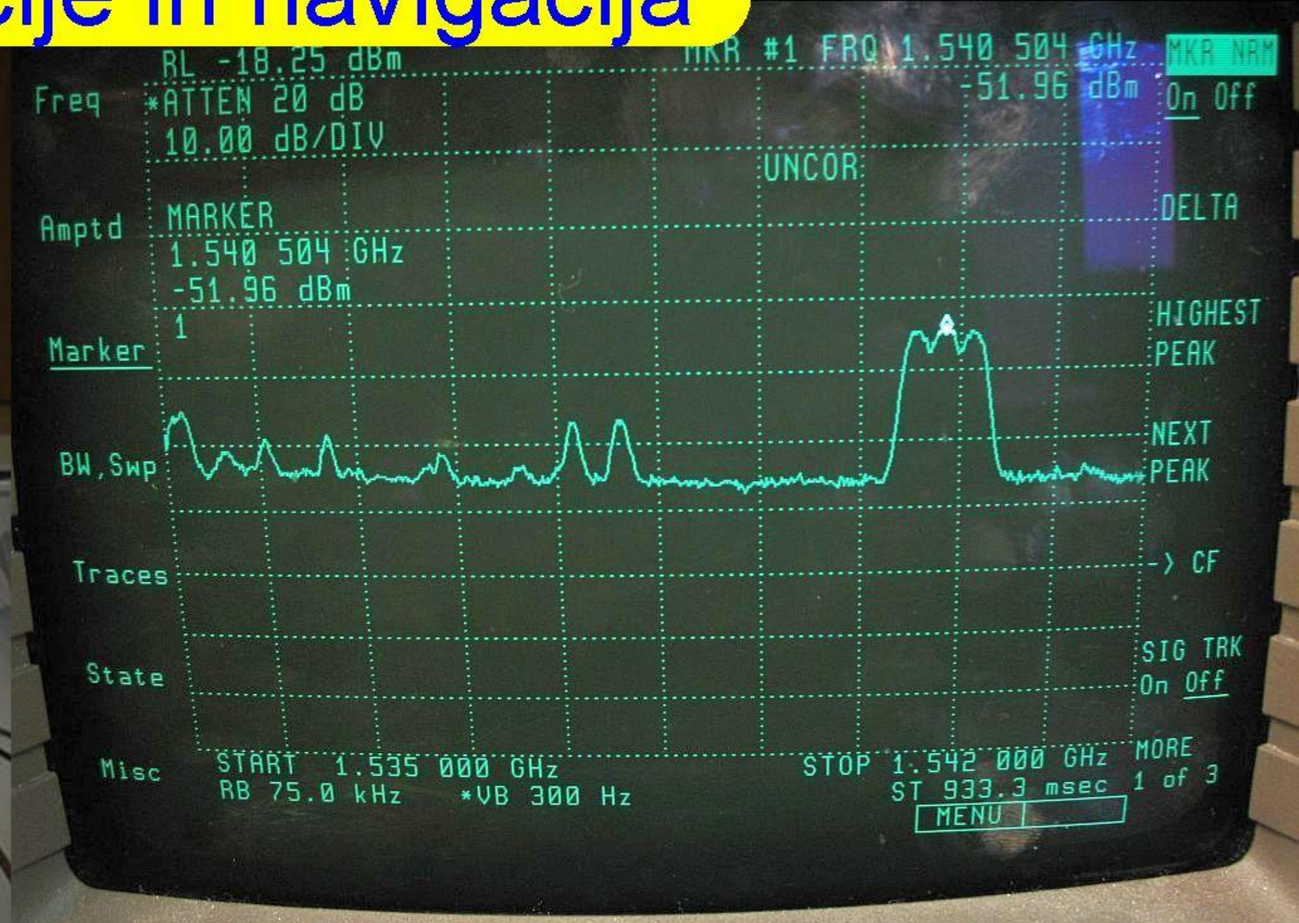

Visokofrekvenčna tehnika

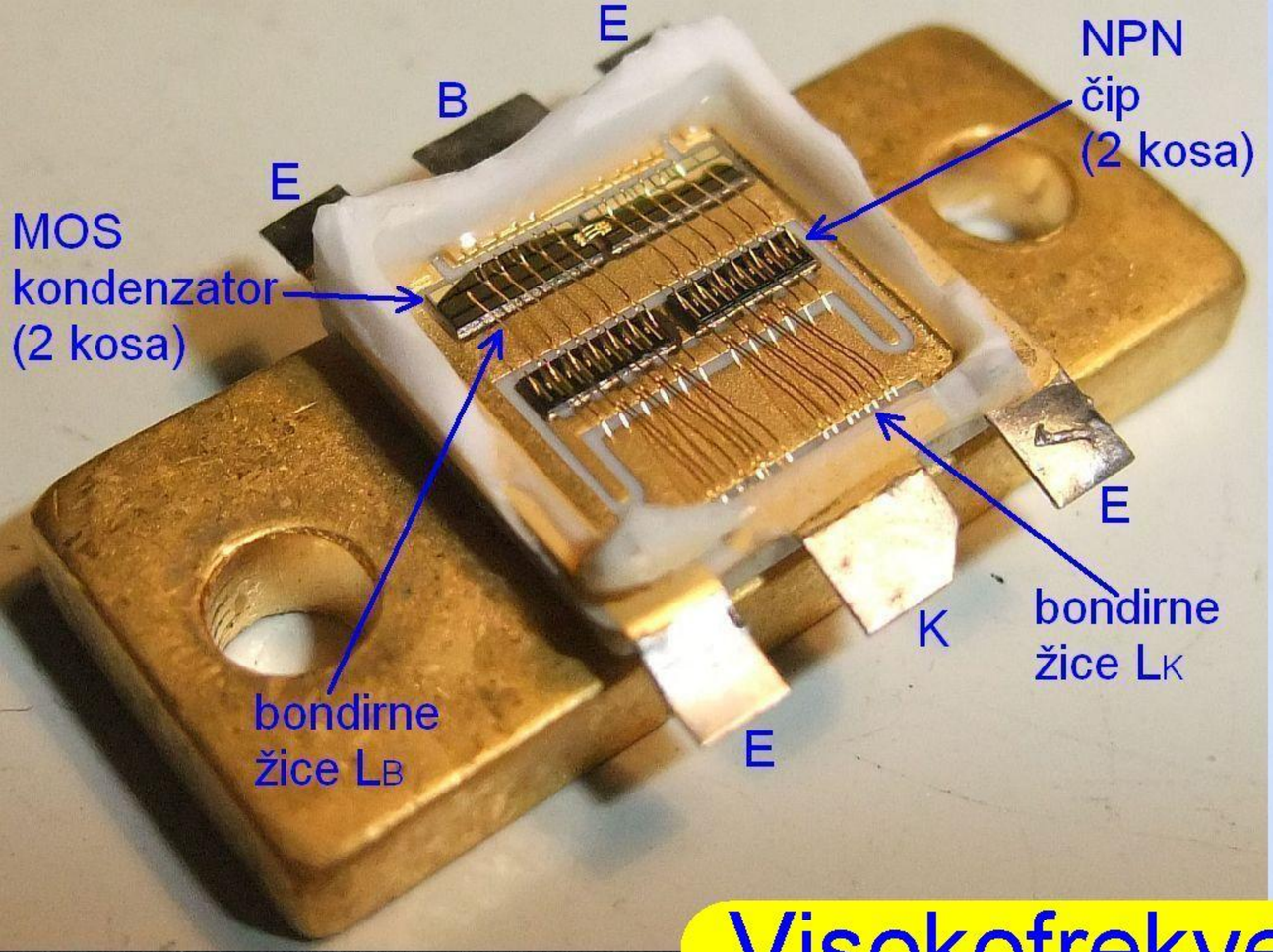

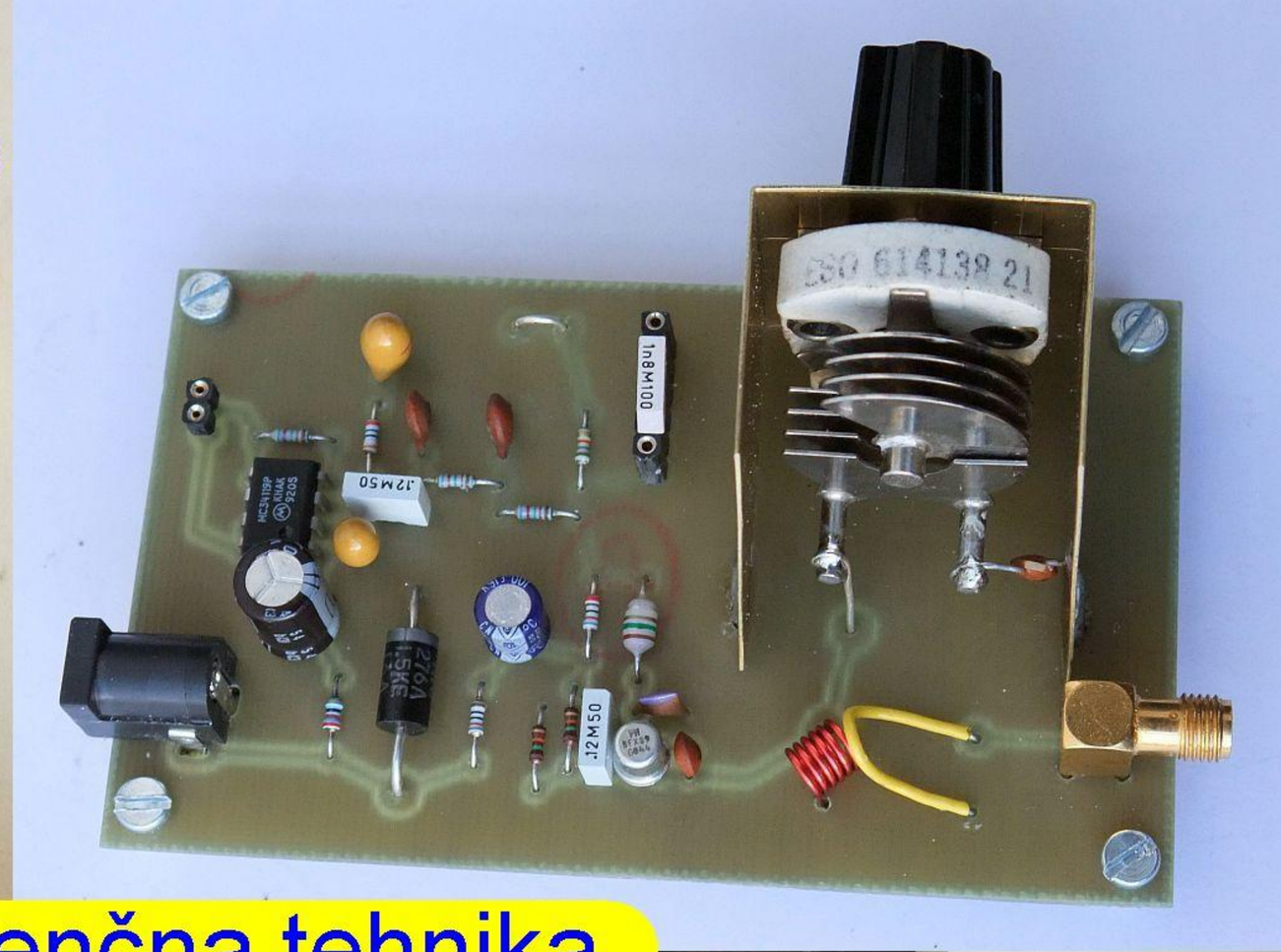

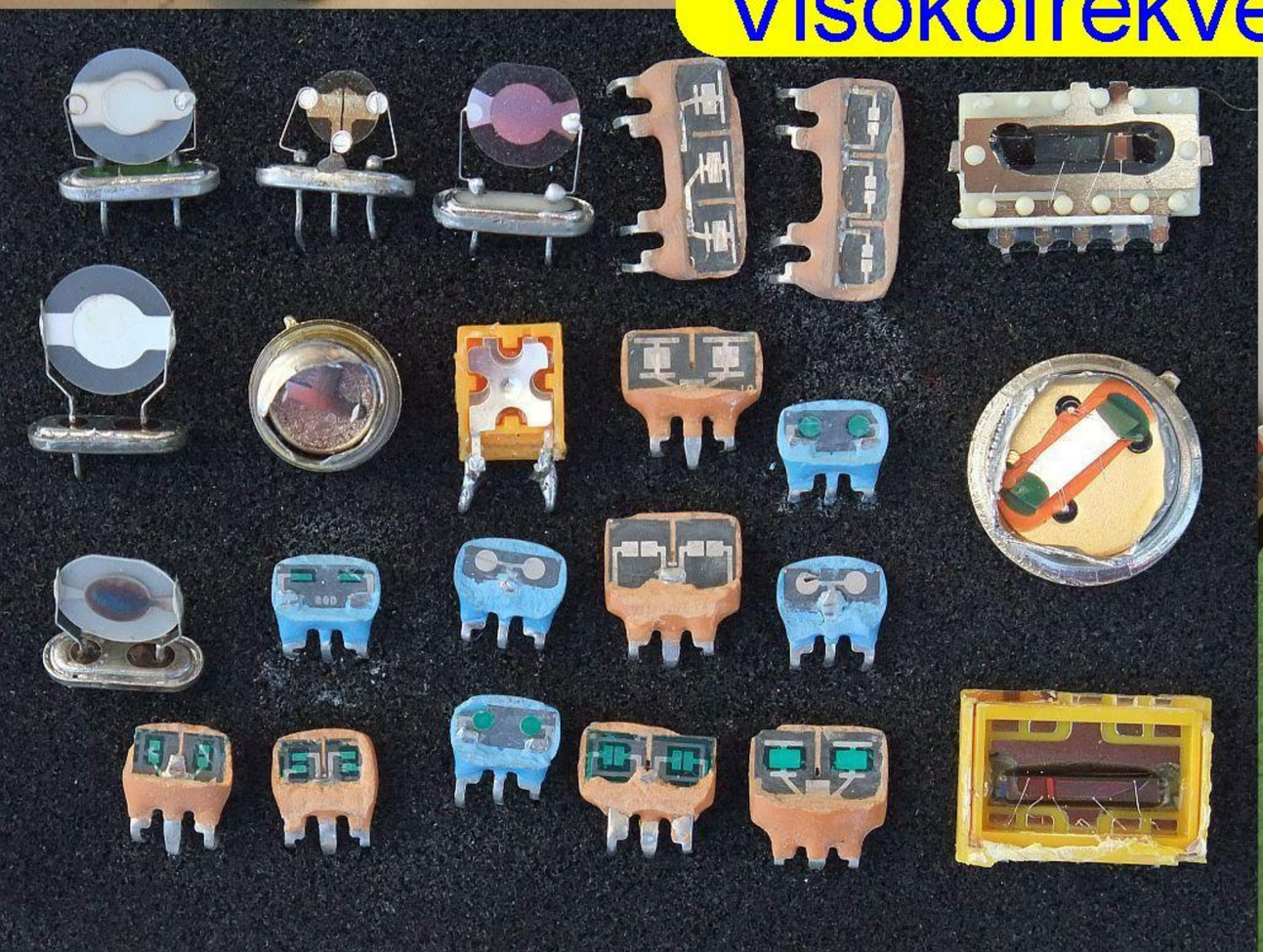

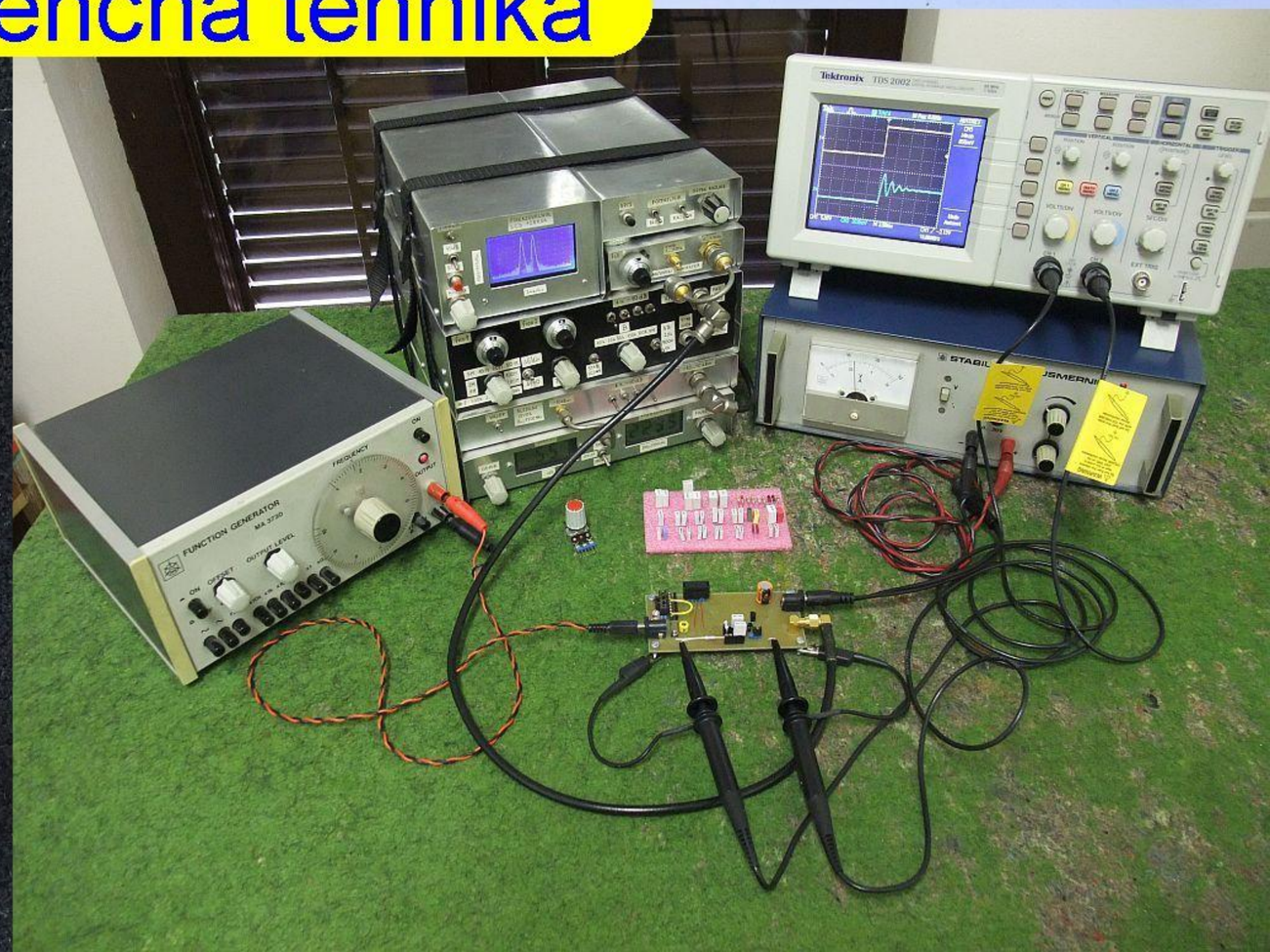

Sprotno preverjanje znanja

2. tiha vaja iz ANTEN IN RAZŠIRJANJA VALOV - 12.11.2013

1. Kolikšno največjo visokofrekvenčno moč P=? omogočajo polprevodniški laboratorijski merilni izvori v frekvenčnem pasu med 1GHz in 10GHz, če na izhodu ne uporabljamo slabilcev niti dodatnih zunanjih ojačevalnikov?

(A) 10mW (B) 10μW (C) -70dBm (D) +35dBm

2. Valovodni lijaki so opremljeni s priključkom (prirobnico) za pravokotni kovinski valovod. Pravilno načrtovan pravokotni kovinski valovod zagotavlja razširjanje enega samega rodu valovanja v frekvenčnem razponu $f_{MIN}:f_{MAX}$=?

(A) 1:1.414 (B) 1:2.000 (C) 1:2.718 (D) 1:4.000

3. Antena je načrtovana za sprejem satelitske televizije v frekvenčnem pasu f=12GHz. Določite valovno število k=? pri osrednji frekvenci delovanja antene v praznem prostoru ($\epsilon=\epsilon_0$, $\mu=\mu_0$, $Z_0=377\Omega$, $c_0=3\cdot10^8$m/s)!

(A) 2.5cm (B) 6.28rd (C) 40.1/m (D) 251rd/m

4. Antena ima značilne gradnike postavljene v smeri osi y. Pri izračunu sevanega polja antene izrazimo kotno funkcijo $\cos\theta_y$ s koordinatami običajnega krogelnega koordinatnega sistema (r,θ,ϕ) s severnim tečajem v smeri osi z na naslednji način:

(A) $\cos\theta\cdot\sin\phi$ (B) $\sin\theta\cdot\cos\phi$ (C) $\sin\theta\cdot\sin\phi$ (D) $\cos\theta\cdot\cos\phi$

5. Skok normalne komponente magnetnega pretoka $\bar{I}_N\cdot(\bar{B}_1-\bar{B}_2)$ opišemo z magnetnim ploskovnim nabojem (ploskovno magnetino) σ_m. Magnetni naboji in tokovi sicer v resnici ne obstajajo, so le računski pripomoček, kjer ima σ_m merske enote:

(A) Vs/m (B) A/m (C) Vs/m² (D) A/m²

6. Tankožični dipol ($r_{žice}<<\lambda$) napajamo simetrično v sredini. V kakšnih mejah se lahko giblje dolžina dipola l=?, če ima impedanca v napajalni točki sredi dipola poleg delovne sevalne upornosti tudi jalovo induktivno komponento?

(A) $\lambda/2<l<\lambda$ (B) $\lambda/4<l<\lambda/2$

7. Osnovni rod v pravokotnem kovinskem [illegible] odprtino kvadratnega prereza (enaki stranici a v smereh E in H). V katerem prerezu je

4. tiha vaja iz ELEKTRODINAMIKE - 16.12.2013

1. Gornja stran dvostranskega tiskanega vezja nosi dva vzporedna trakasta voda. Spodnja stran kot ravnina mase ni jedkana. Na prvi trak priključimo izvor na eno stran in prilagojeno breme na drugo stran. Kam se sklaplja visokofrekvenčna moč v drugi trak?

(A) v isto smer (B) v nasprotno smer (C) v obe smeri (D) ni sklopa

2. Poskus tuneliranja izvedemo s primernim izvorom elektromagnetnega valovanja in pripadajočim detektorjem na takšni frekvenci, da premike lahko merimo v laboratoriju na smiselnih razdaljah na preprost način. Valovna dolžina izvora λ=? znaša:

(A) 2m (B) 2cm (C) 0.2mm (D) 2μm

3. Elektromagnetno valovanje s frekvenco f=3GHz potuje v dielektriku brez feromagnetnih lastnosti ($\mu_r=1$) s hitrostjo $\bar{v}=\bar{I}_x1.5\cdot10^8$m/s. Pripadajoče električno polje je usmerjeno v os "y".Kolikšna je relativna dielektričnost ϵ_r=? snovi? ($c_0=3\cdot10^8$m/s)

(A) 1.41 (B) 2 (C) 2.83 (D) 4

4. Po pravokotnem kovinskem valovodu potuje osnovni rod TE_{01}. Vzdolžna komponenta električne poljske jakosti $\bar{E}$ je največja:

(A) je povsod enaka nič (B) točno sredi valovoda (C) tik ob široki stranici (D) tik ob ozki stranici

5. Radijski oddajnik proizvaja na mestu sprejema električno poljsko jakost $\bar{E}=\bar{I}_x3.4mV/m\cdot e^{-jkz}$, $k=\omega/c_0$. Kolikšna je pripadajoča magnetna poljska jakost $\bar{H}$=? v povsem praznem prostoru: $c_0=3\cdot10^8$m/s, $\epsilon_r=1$, $\mu_r=1$?

(A) $\bar{I}_x9\mu A/m\cdot e^{+jkz}$ (B) $\bar{I}_y9\mu A/m\cdot e^{+jkz}$ (C) $\bar{I}_z9\mu A/m\cdot e^{-jkz}$ (D) $\bar{I}_y9\mu A/m\cdot e^{-jkz}$

6. Kateri od navedenih računskih izrazov velja izključno v statiki (ω=0)? Pri tem upoštevamo, da vse navedene veličine $\bar{A}$, $\bar{B}$, $\bar{H}$, $\bar{J}$, V in ρ zadoščajo vsem Maxwell-ovim enačbam in Lorentz-ovi izbiri v poljubnem koordinatnem sistemu.

(A) $\Delta V=-\rho/\epsilon$ (B) $\Delta\bar{A}+k^2\bar{A}=-\mu\bar{J}$ (C) $\mathrm{div}\bar{H}=0$ (D) $\bar{B}=\mathrm{rot}\bar{A}$

7. HeNe laser ima razdaljo med zrcali na obeh koncih laserske cevi l=35cm. Kolikšna je frekvenčna razdalja Δf=? med sosednjimi rodovi nianja v frekvenčnem pasu okoli osrednje

5. tiha vaja iz OPTIČNIH KOMUNIKACIJ - 30.05.2013

1. Germanijeva fotodioda doseže kvantni izkoristek η=60% pri valovni dolžini λ=1310nm. Kolikšna je odzivnost I/P=? takšne fotodiode pri zaporni napetosti, kjer še ne pride do pojava plazovnega ojačanja? (h=6.625E-34Js, c0=3E+8m/s, Qe=-1.6E-19As).

(A) 1.58A/W (B) 0.633A/W (C) 0.633W/A (D) 1.58W/A

2. Svetlobni sprejemnik (PIN-FET modul) ima električno pasovno širino Be=10GHz. Kolikšna bo optična pasovna širina Bo=? istega svetlobnega sprejemnika pri isti valovni dolžini λ=1550nm?

(A) 8GHz (B) 10GHz (C) 13GHz (D) 4THz

3. Vlakno za erbijev laserski ojačevalnik mora biti enorodovno na valovni dolžini črpalke λč=980nm kot tudi na valovni dolžini signala λ=1550nm. Če ima vlakno premer jedra 2a=3μm, kolikšna je njegova največja dopustna numerična apertura NA=?

(A) 0.10 (B) 0.15 (C) 0.20 (D) 0.25

4. Polarizacijsko rodovno razpršitev (PMD) v enorodovnem steklenem vlaknu lahko bistveno zmanjšamo z naslednjim tehnološkim postopkom izdelave vlakna:

(A) sukanje preforma med vlečenjem vlakna (B) eliptično jedro vlakna (C) trak (ribbon) s 4-24 vlakni (D) silikonsko primarno zaščito

5. Osnovna omejitev občutljivosti nekoherentnega svetlobnega sprejemnika z InGaAs PIN fotodiodo pri valovni dolžini λ=1550nm je:

(A) kapacitivno breme PIN diode (B) kvantni izkoristek PIN (C) toplotni šum PIN diode (D) kvantni šum PIN diode

6. V nekoherentnem sprejemniku uporabimo plazovno fotodiodo s heterostrukturo InGaAs (detekcija) in InGaAsP (množenje). Faktor množenja M=? opisane plazovne fotodiode za valovno dolžino λ=1550nm znaša za optimalno razmerje signal/šum približno:

(C) 10 (D) 20

[illegible] odzivnostjo I/P=0.8A/W in transimpedanco Rt=1kΩ. Kolikšno izhodno napetost U=? (vrh-vrh) dobimo s svetlobnim krmilnim signalom povprečne

3. tiha vaja iz VISOKOFREKVENČNE TEHNIKE - 29.11.2013

1. Vezje uporablja SMD upore velikosti 0603 in točnosti +/-5% iz standardizirane lestvice E24. Pri pregledu načrta vezja sumimo napako v vrednostih gradnikov. Katera izmed naslednjih trištevilčni oznak uporov je NEVELJAVNA?

(A) 473 (B) 222 (C) 711 (D) 684

2. Šumna glava s polprevodniško plazovno diodo ima naveden ENR=15.5dB pri frekvenci meritve f=1GHz. Kolikšna je šumna temperatura vključene glave T_2=?, če je šumna temperatura izključene glave enaka sobni temperaturi T_1=293K? ($k_B=1.38\cdot10^{-23}$J/K)

(A) 8.3K (B) 293K (C) 4500K (D) 10400K

3. S katero od navedenih vrst silicijevih diod lahko nadomestimo varikap diodo v visokofrekvenčnem vezju, če nam kapacitivnost spoja vsaj približno ustreza?

(A) Schottky dioda (B) Zener dioda (C) hitra PIN dioda (D) počasna PIN dioda

4. Točnost merilnika šumnega števila bi radi izboljšali s povprečenjem, ker drugih pogojev meritve ne moremo spreminjati. Kolikšno povprečenje moramo izbrati na merilniku, da se opletanje rezultata meritve zmanjša za faktor 4-krat?

(A) 2-krat (B) 4-krat (C) 16-krat (D) 64-krat

5. Visokofrekvenčni oscilator vsebuje LC nihajni krog v povratni vezavi. Frekvenco nihanja pomerimo tako, da na vhod števca za merjenje frekvence priključimo:

(A) koaksialni kabel z zanko na koncu (B) paličasto anteno λ/4 (C) sondo osciloskopa z delilnikom 1:10 (D) sklopni kondenzator

6. Zadnji člen verige radijskega sprejemnika z baterijskim napajanjem je polprevodniški nizkofrekvenčni ojačevalnik, ki krmili zvočnik z impedanco Z=8Ω. Izhodna stopnja nizkofrekvenčnega ojačevalnika deluje v razredu:

(A) dualni B (B) C (C) A (D) B

7.

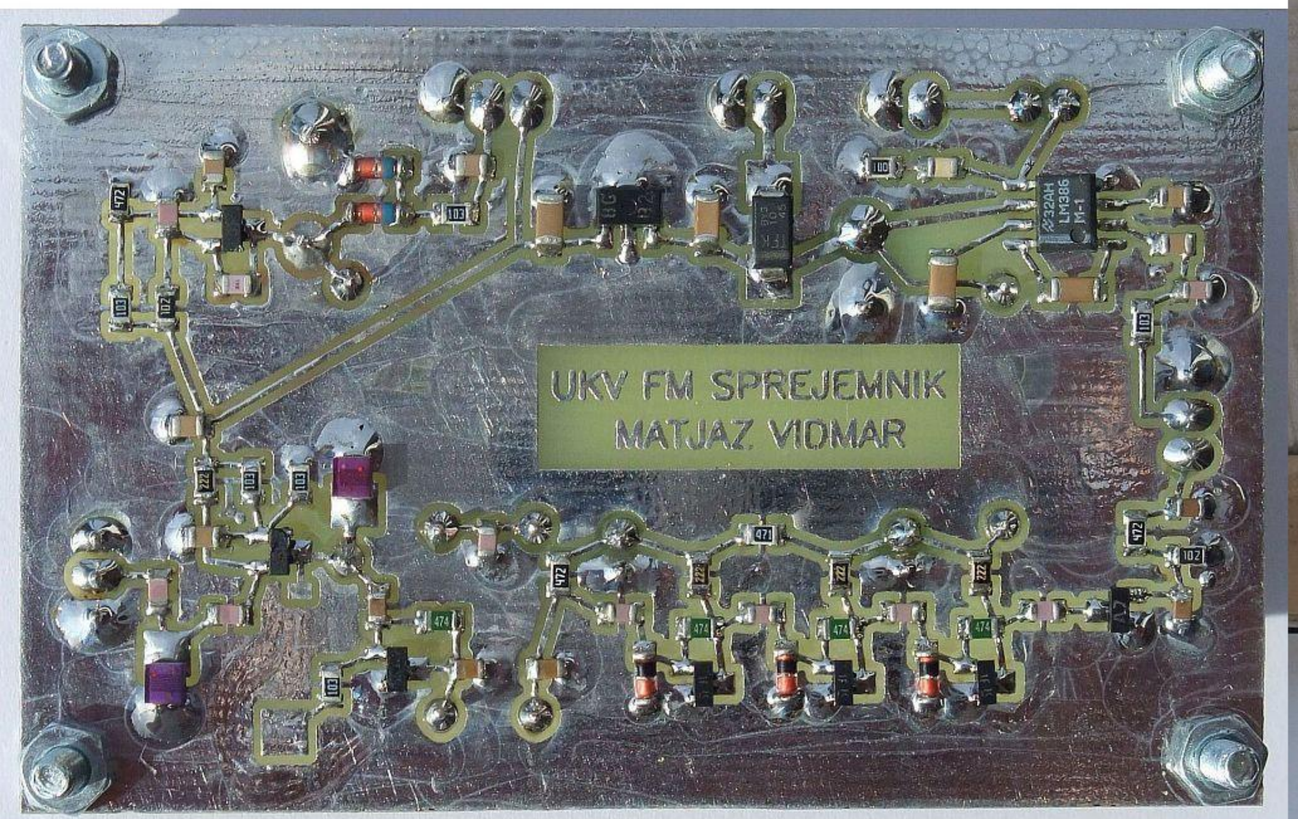

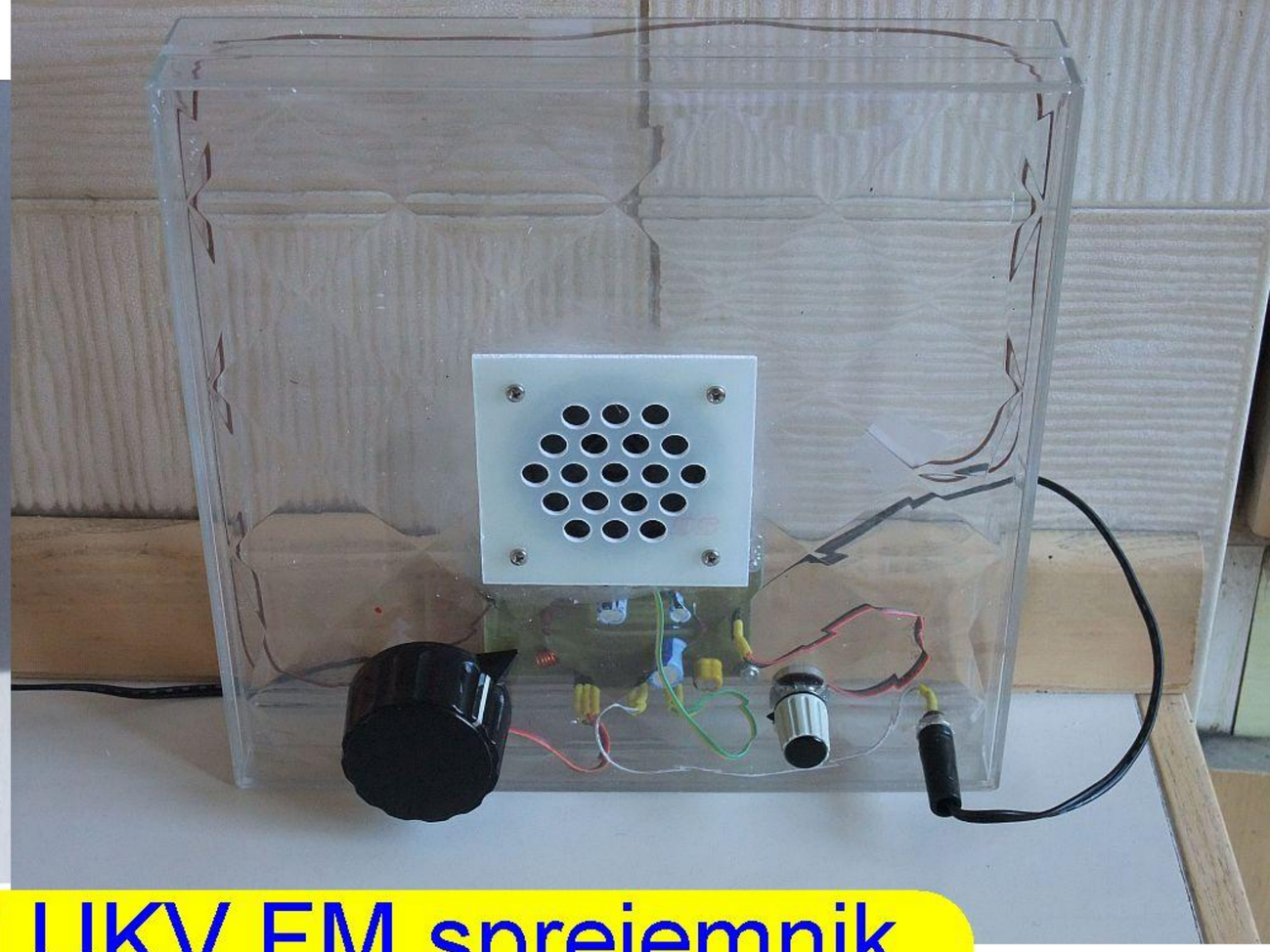

Z merilnim sprejemnikom opazujemo pas 80..90MHz. V tem pasu opazimo samo dva signala na f_1=82MHz in f_2=88MHz. Ko na vhod sprejemnika vstavimo slabilec 10dB, signal na f_1

Študentski UKV FM sprejemnik

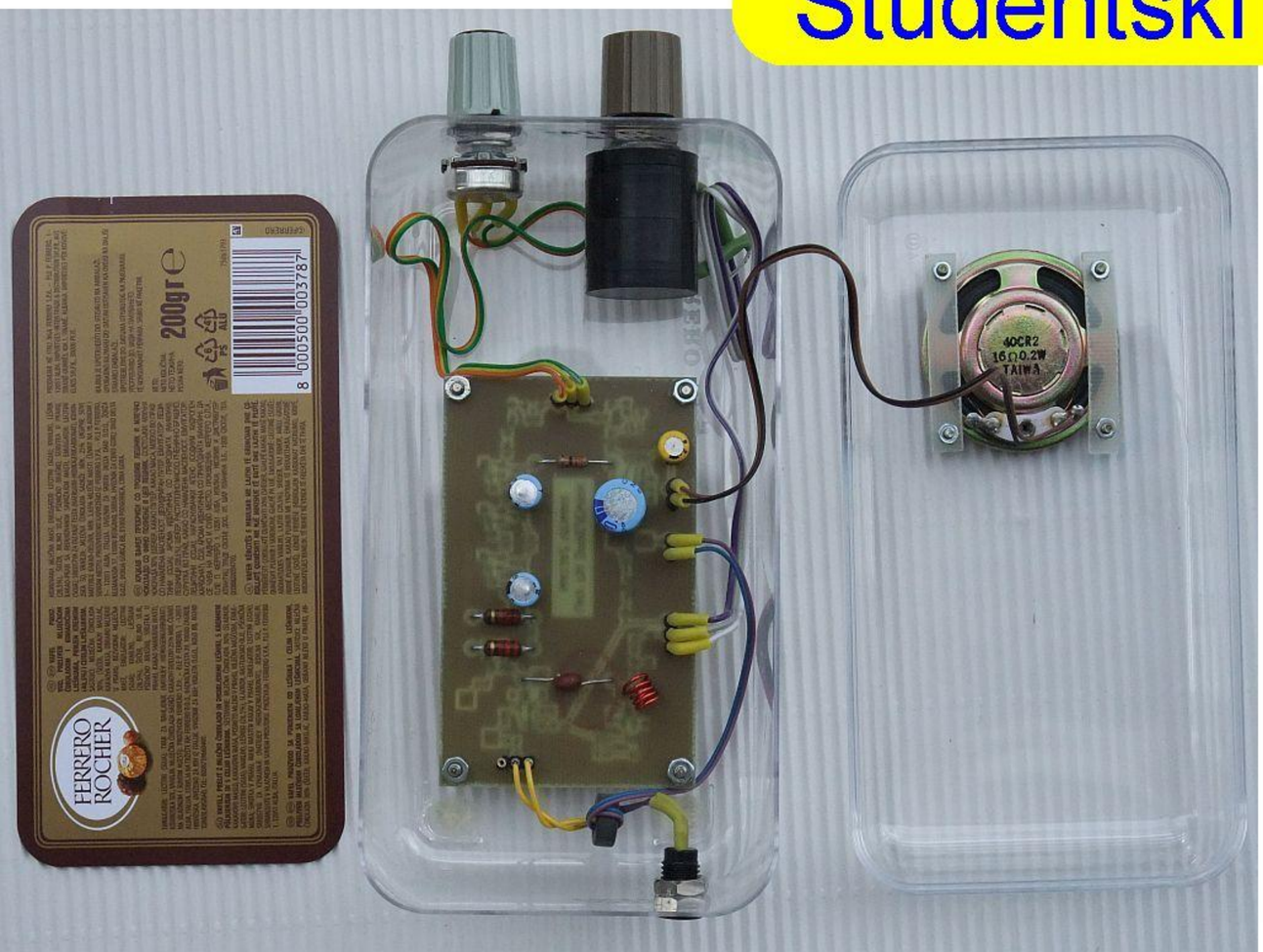

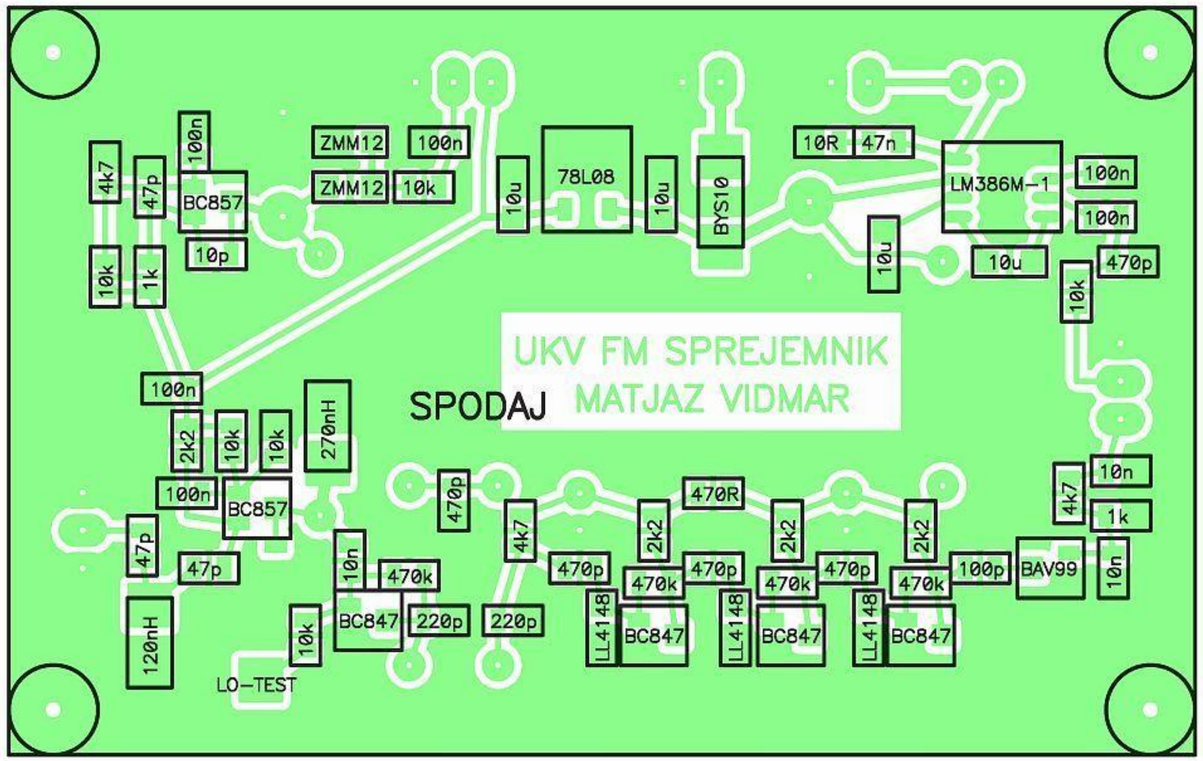

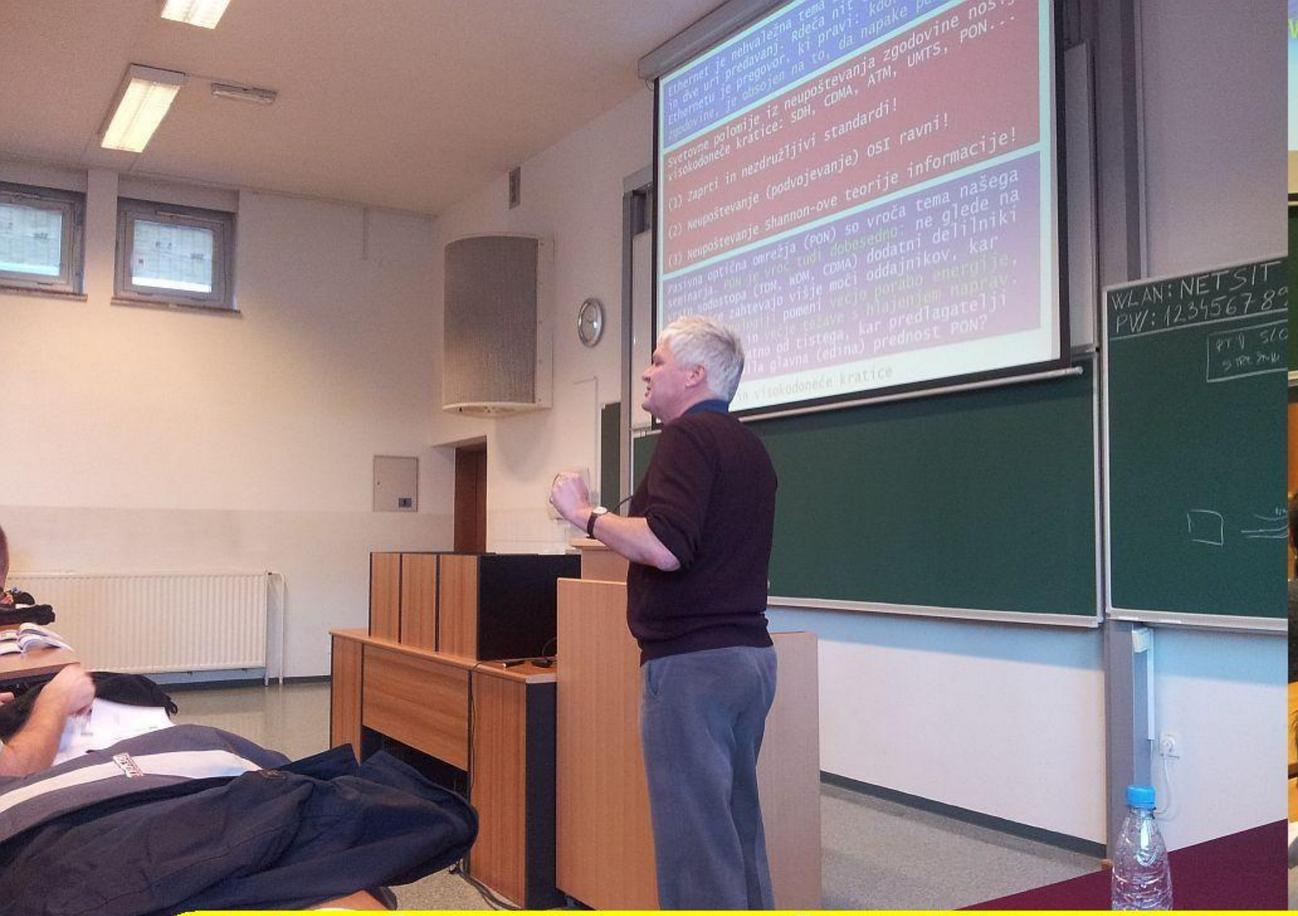

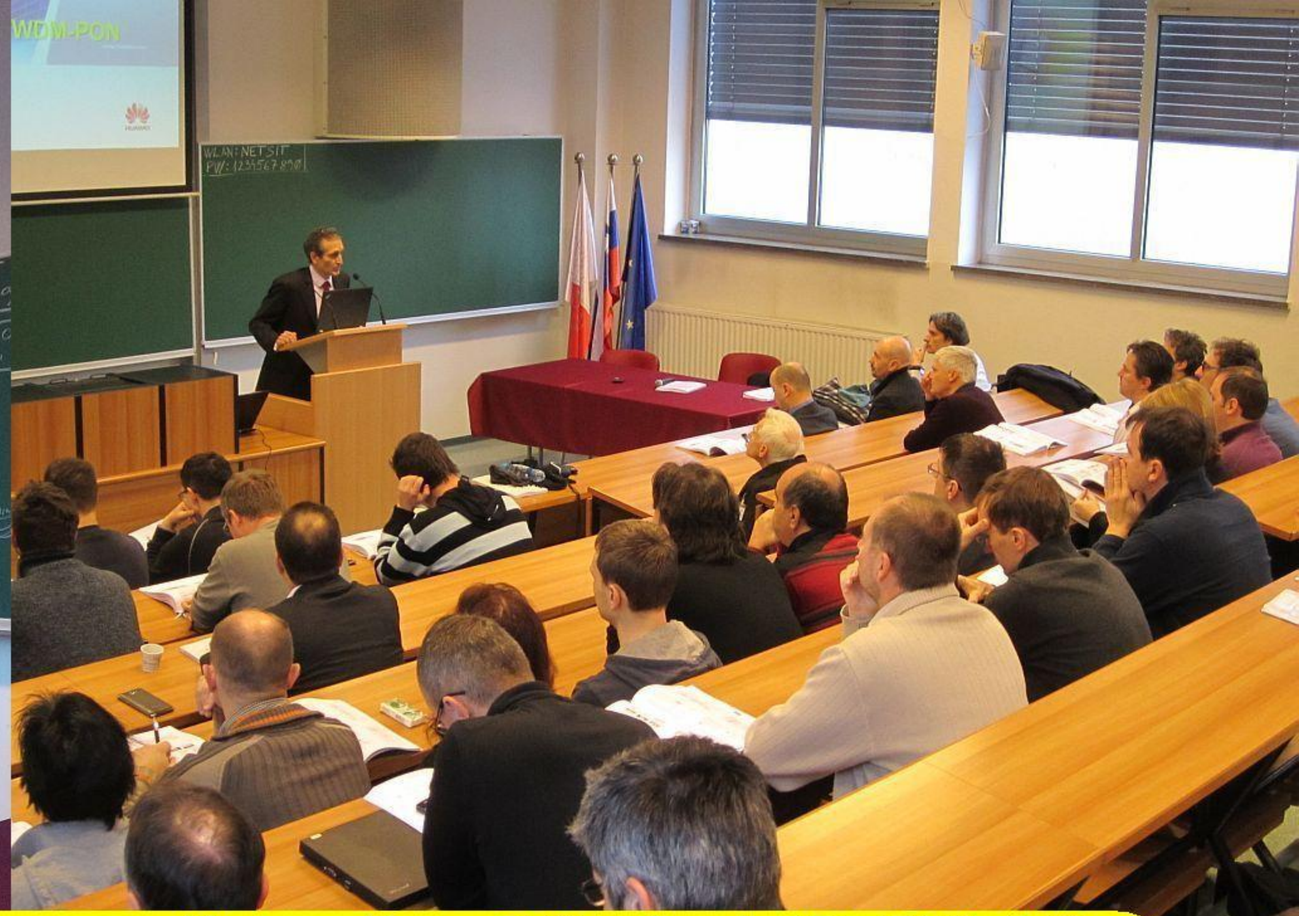

20. Seminar Optične Komunikacije 30.1-1.2.2013

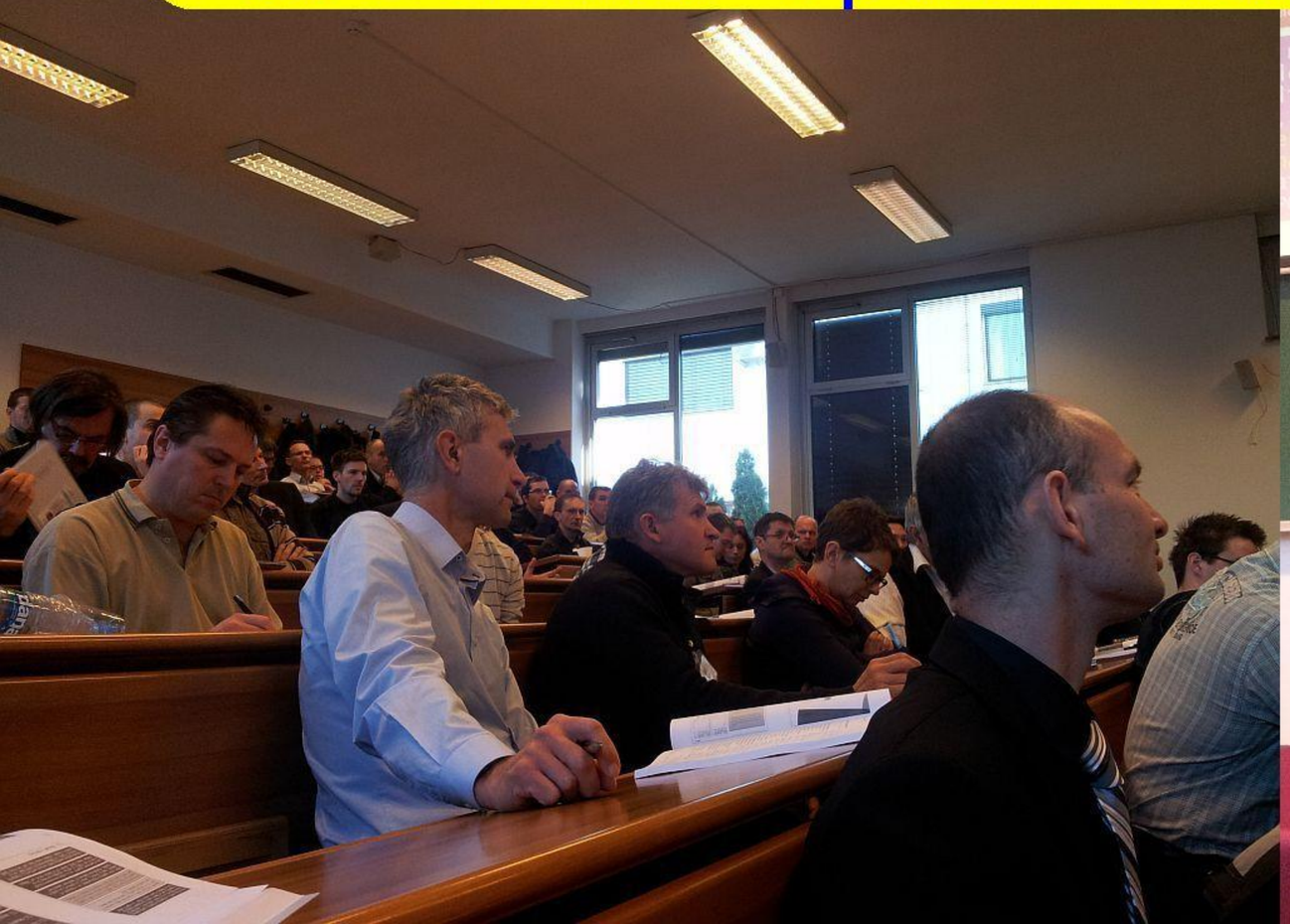

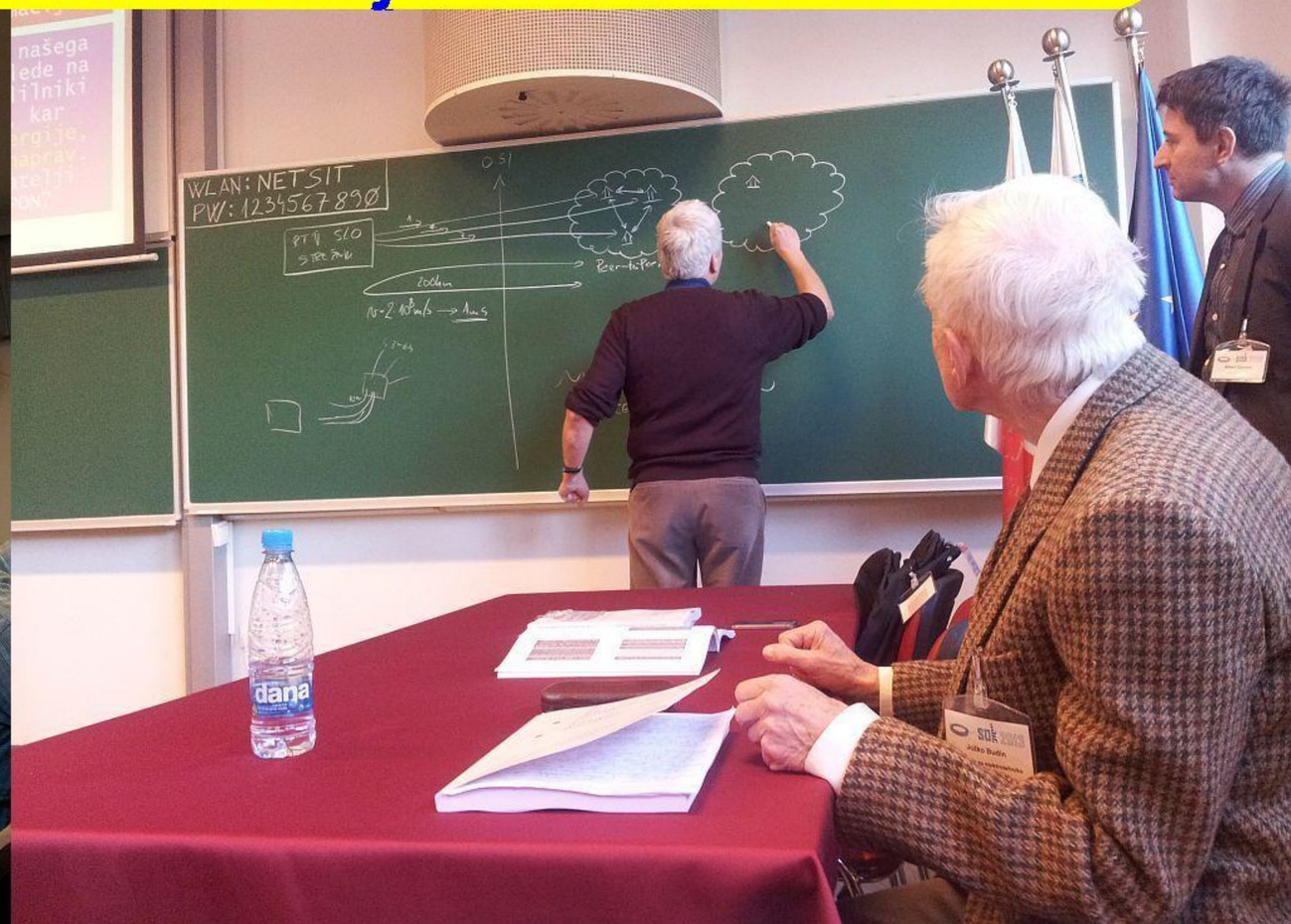

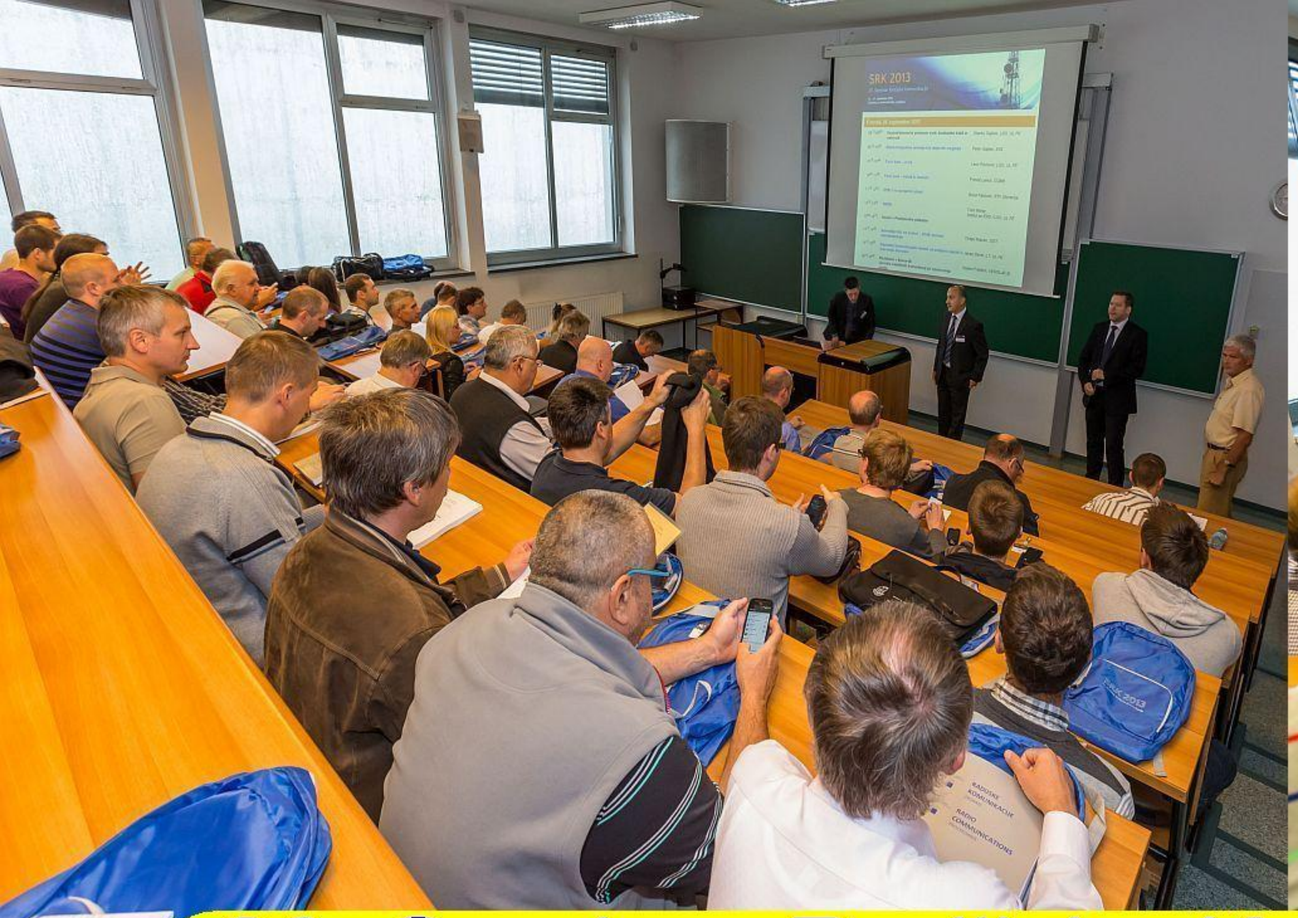

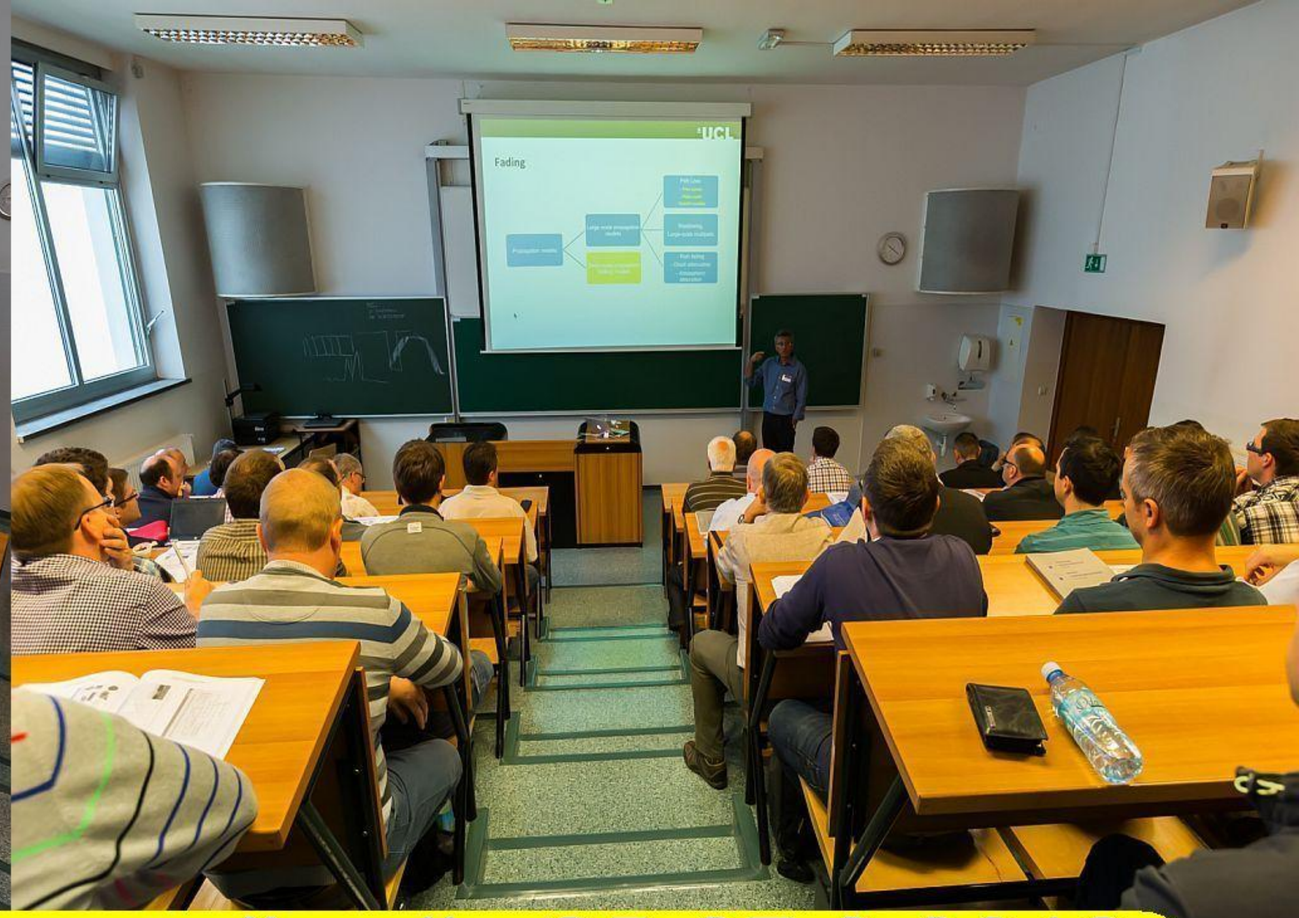

20. Seminar Radijske Komunikacije 25-27.9.2013

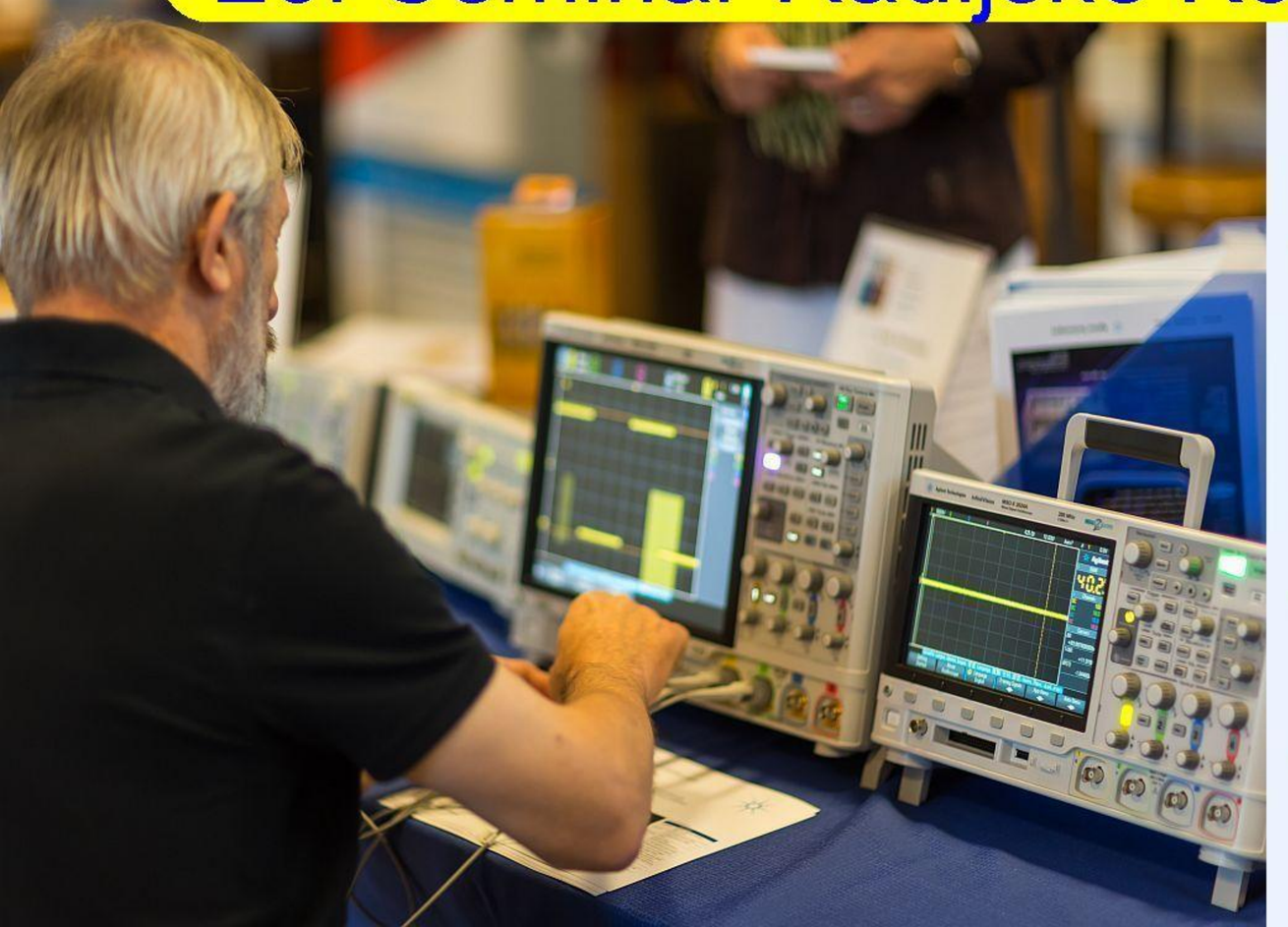

POKROVITELJA

kapsch >>>

Iskra
Iskra Sistemi

RAZSTAVLJAVCI

AMITEH

Agilent Technologies
Authorized Distributor

XENYA

JDSU

ROHDE&SCHWARZ

MEDIJSKI POKROVITELJ

avtomatika

ORGANIZATOR

LSO
Laboratorij za sevanje in optike

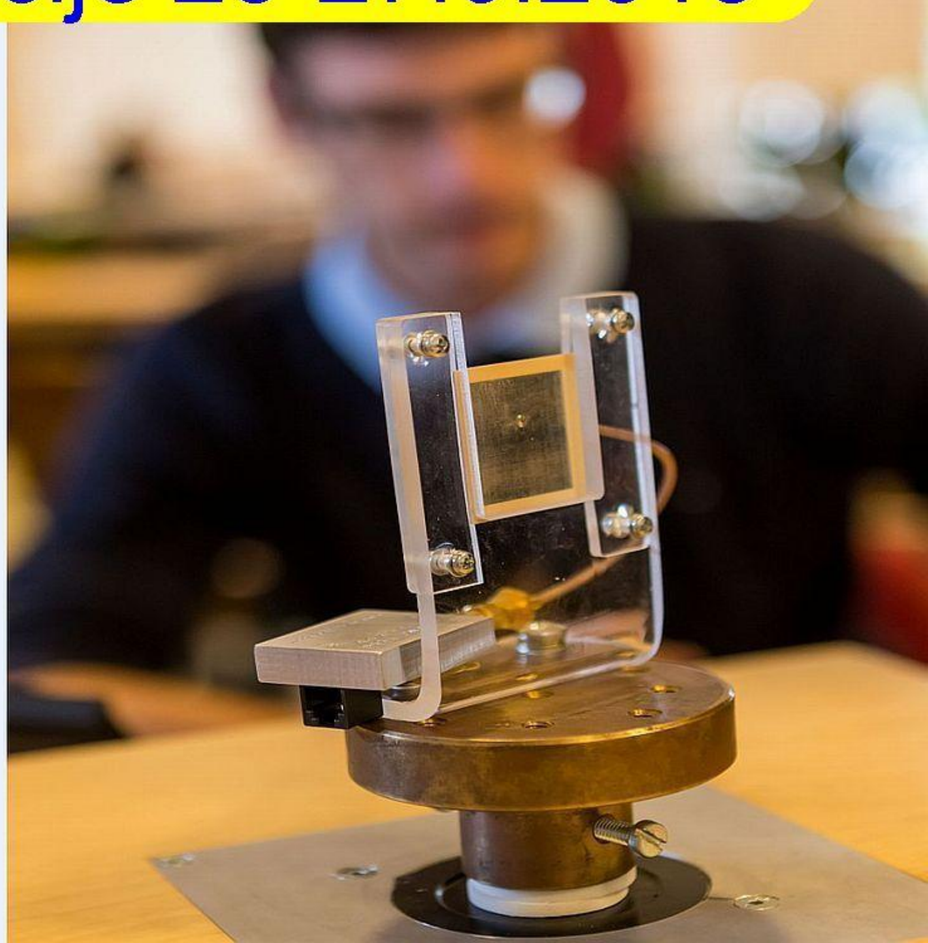

DRUŠTVO ELEKTRONIKOV SLOVENIJE

ELEKTRONIK.SI 22

ISSN 1855-6868

Cena:0,00 € Revija o elektroniki in računalništvu November 2013

BPSK radijske postaje za 10MBps

RMII-ATNC za MBPv2 na 10Mbps in več

Merilni BPSK generator do 10Mbps

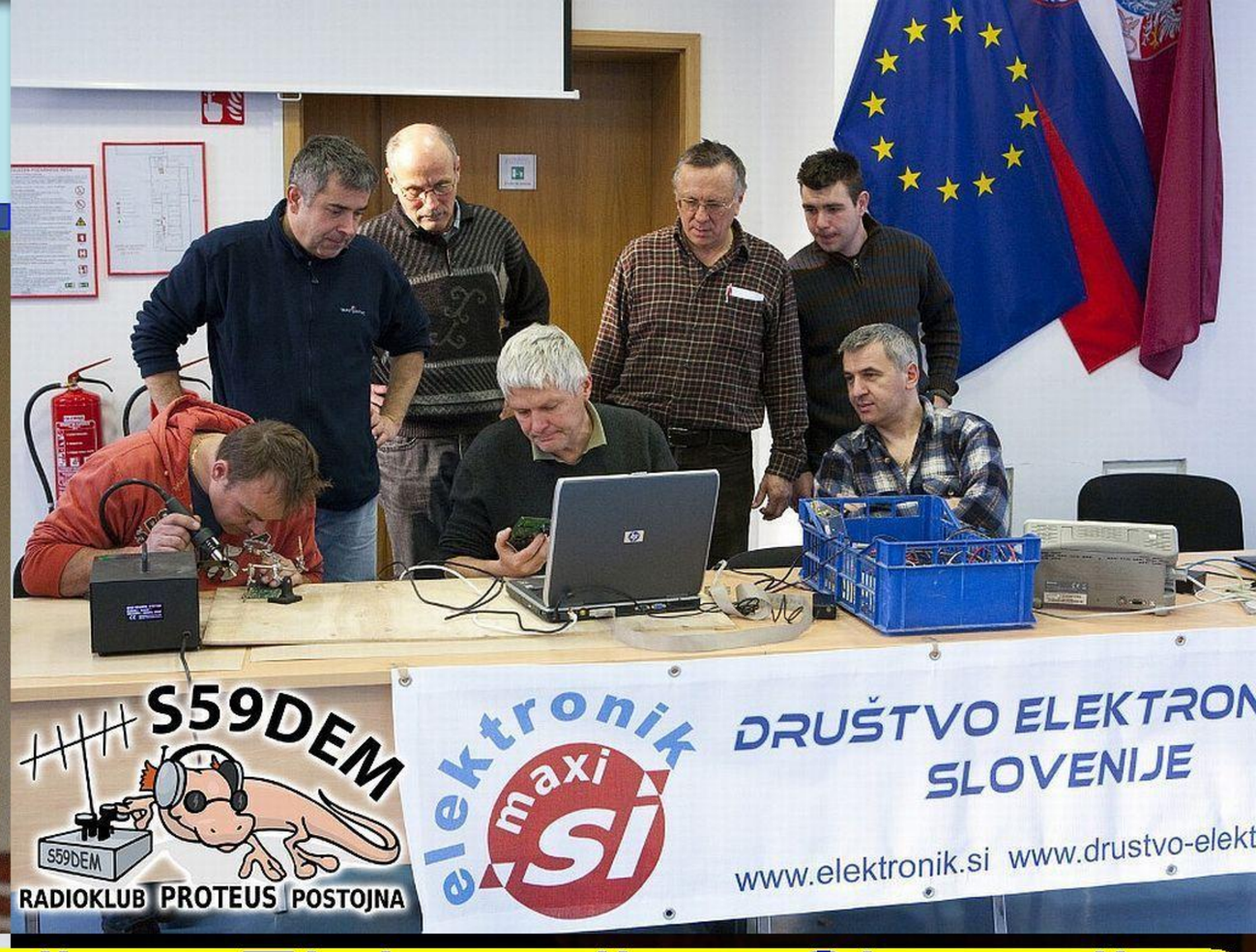

Društvo Elektronikov Slovenije

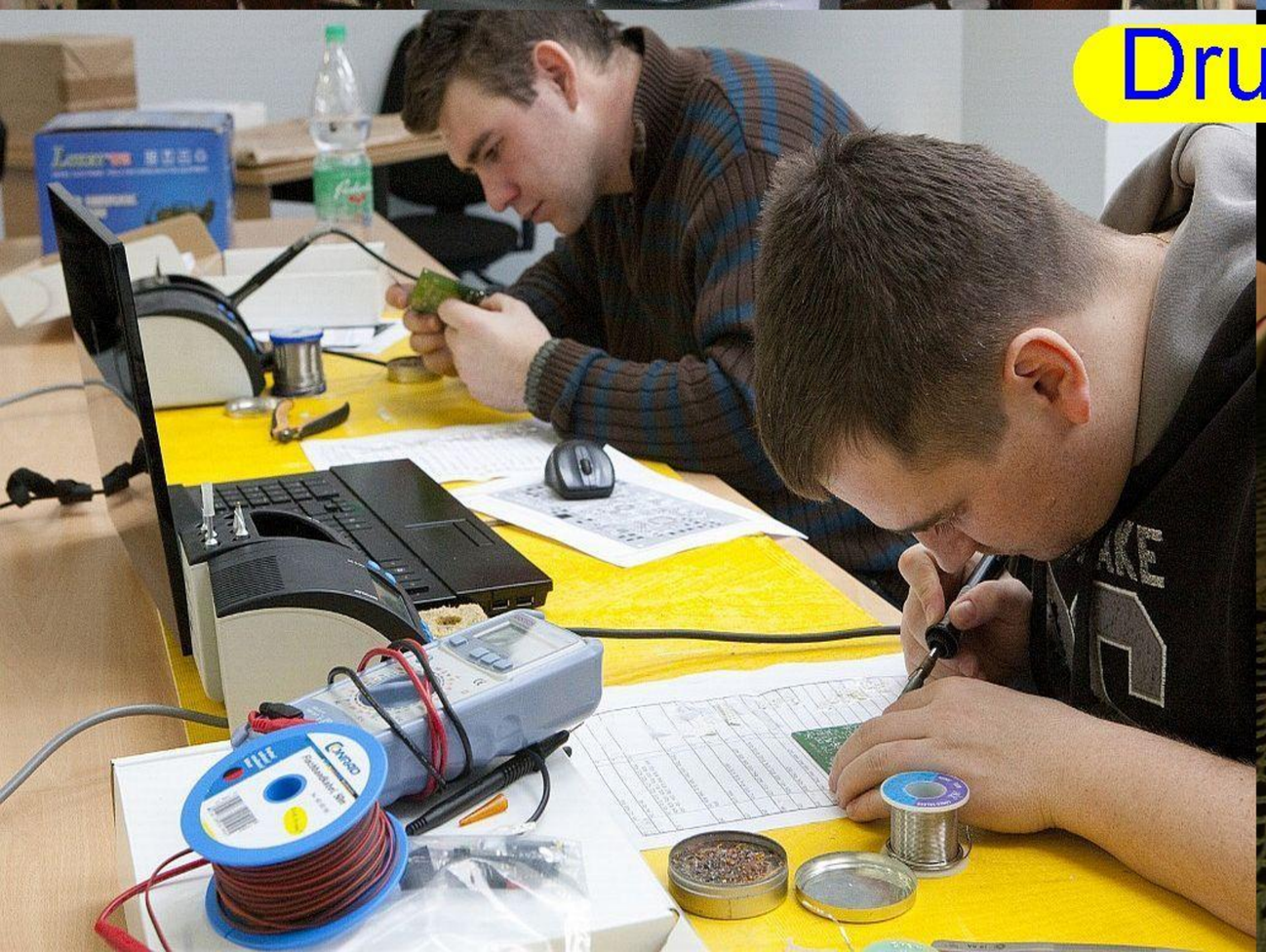

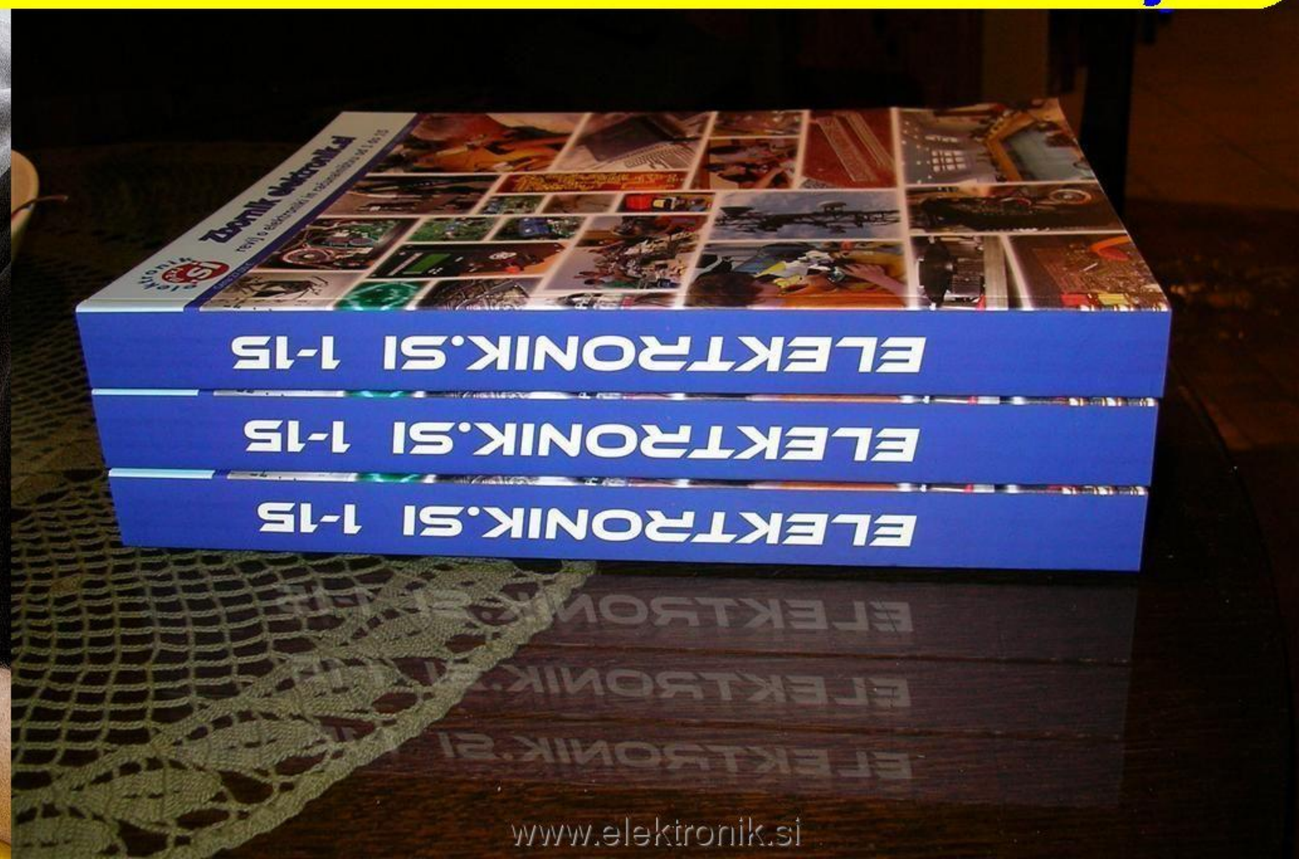

Bazovica 7.1.2013

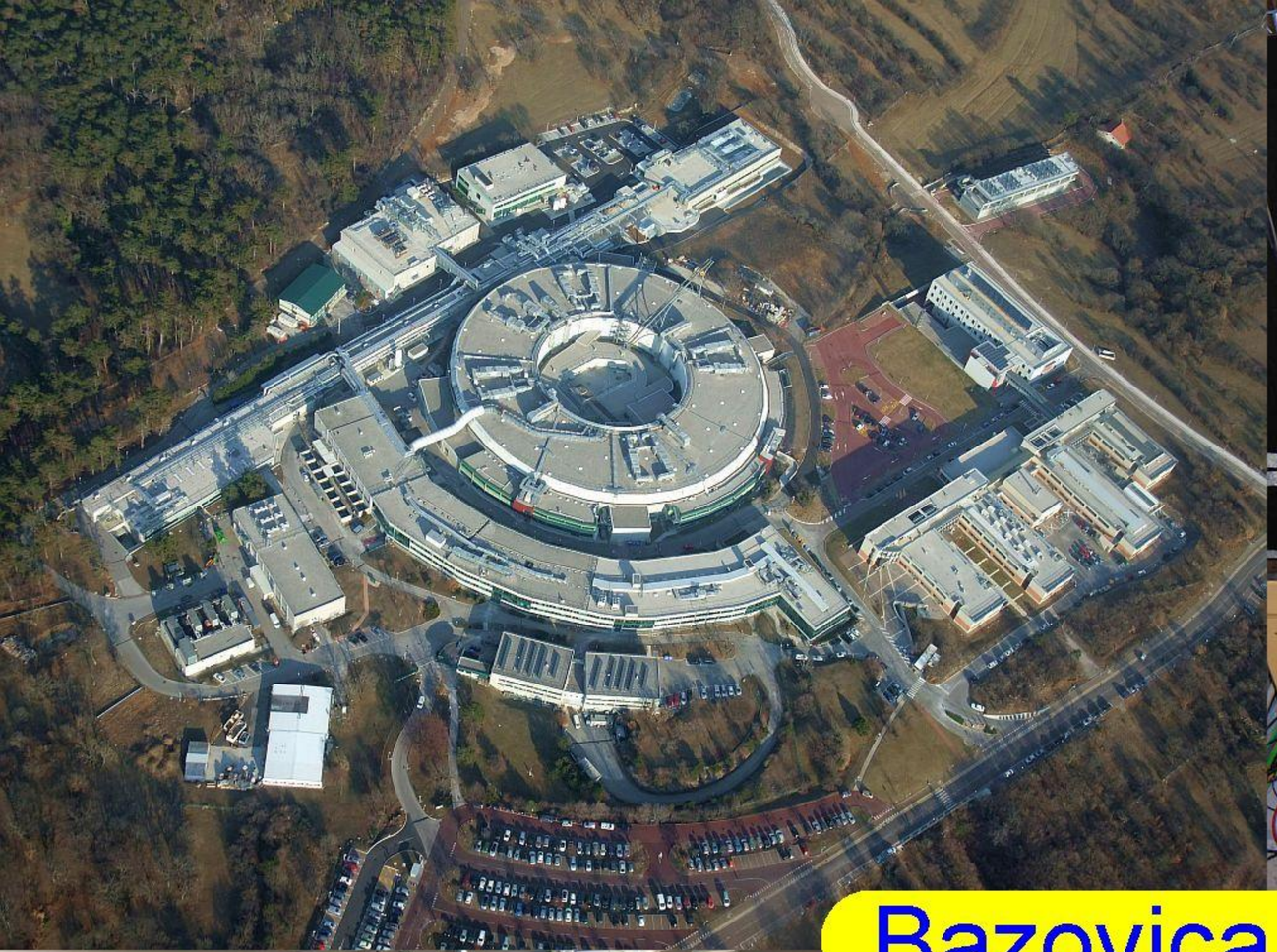

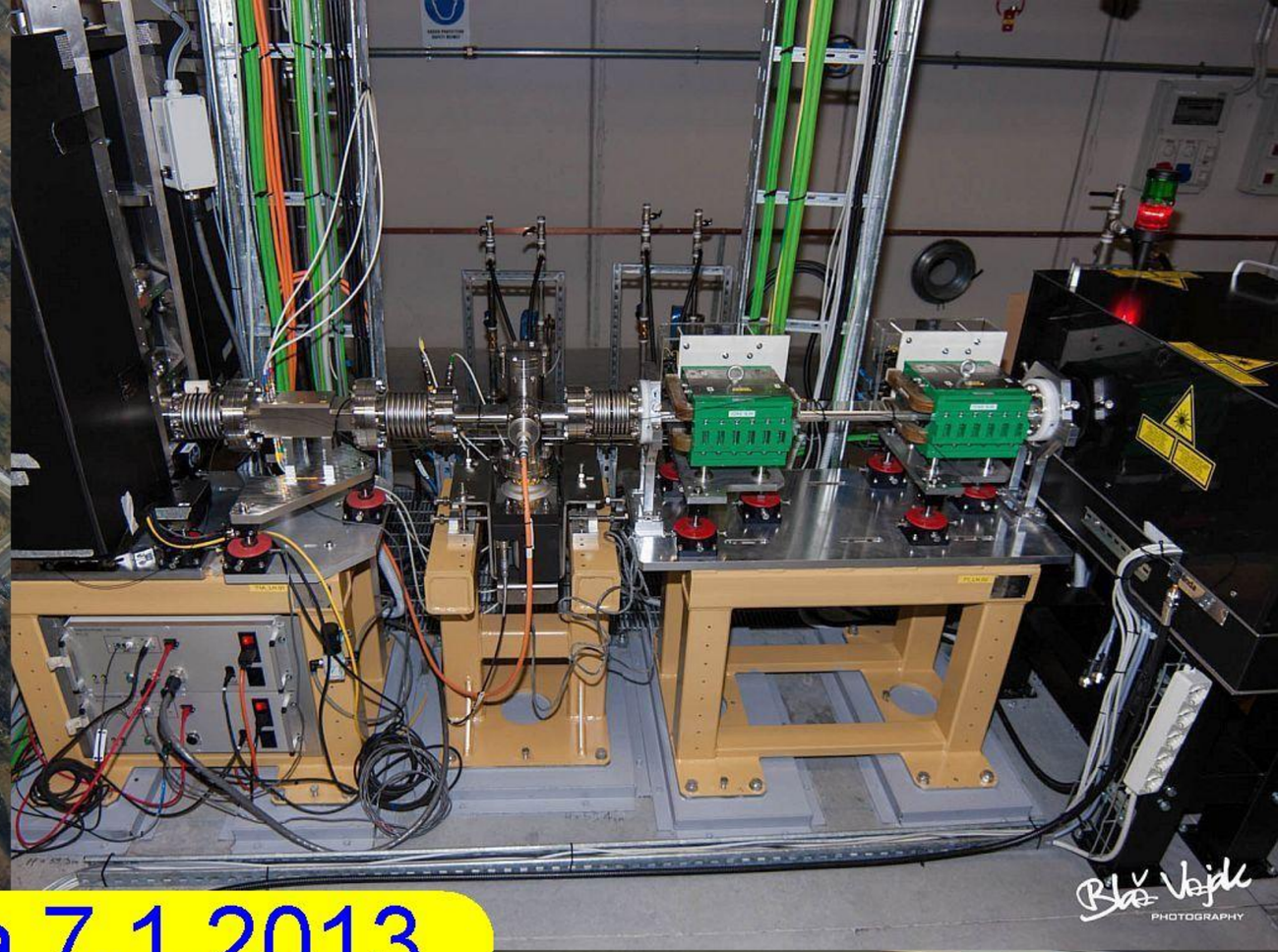

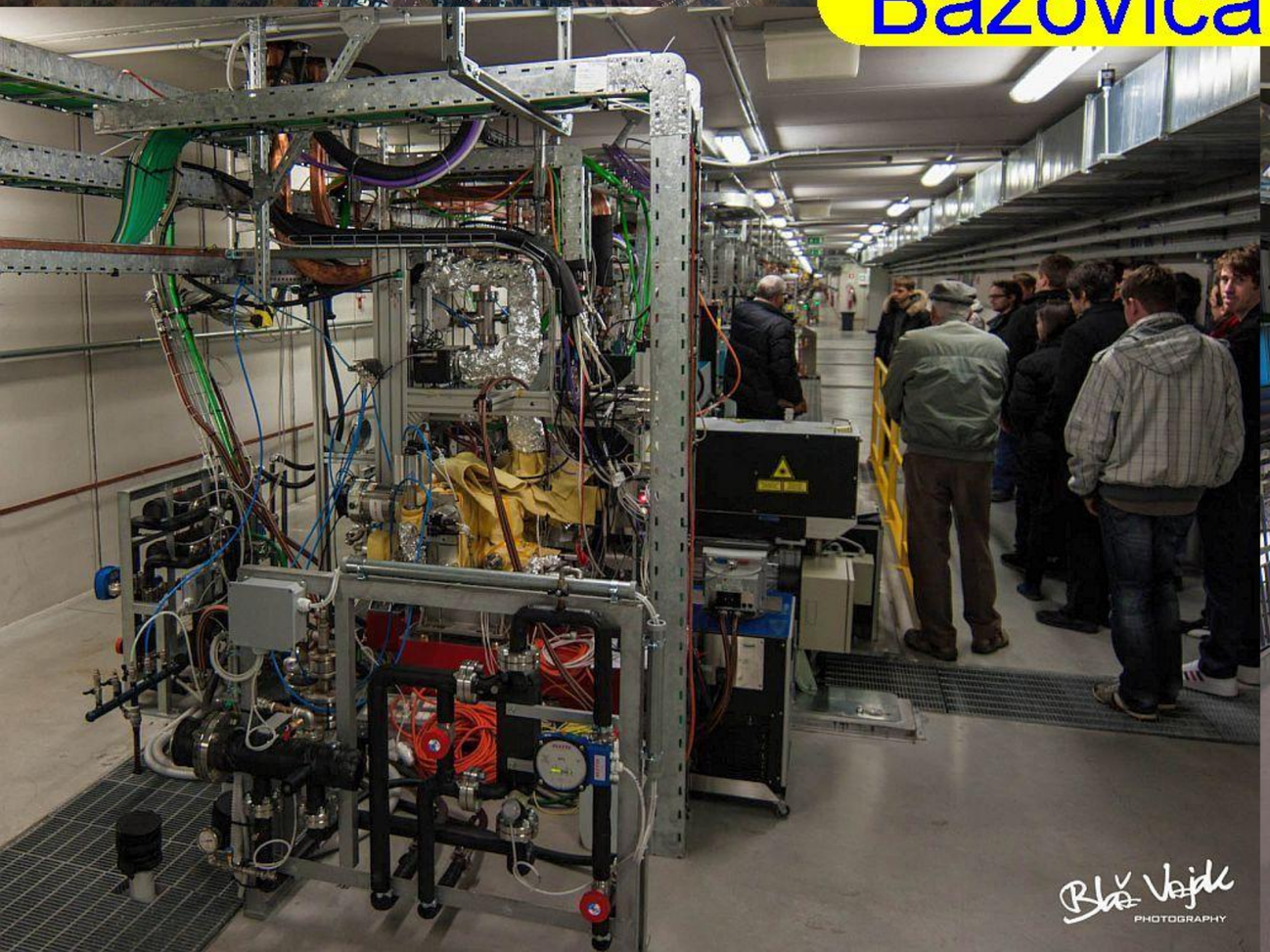

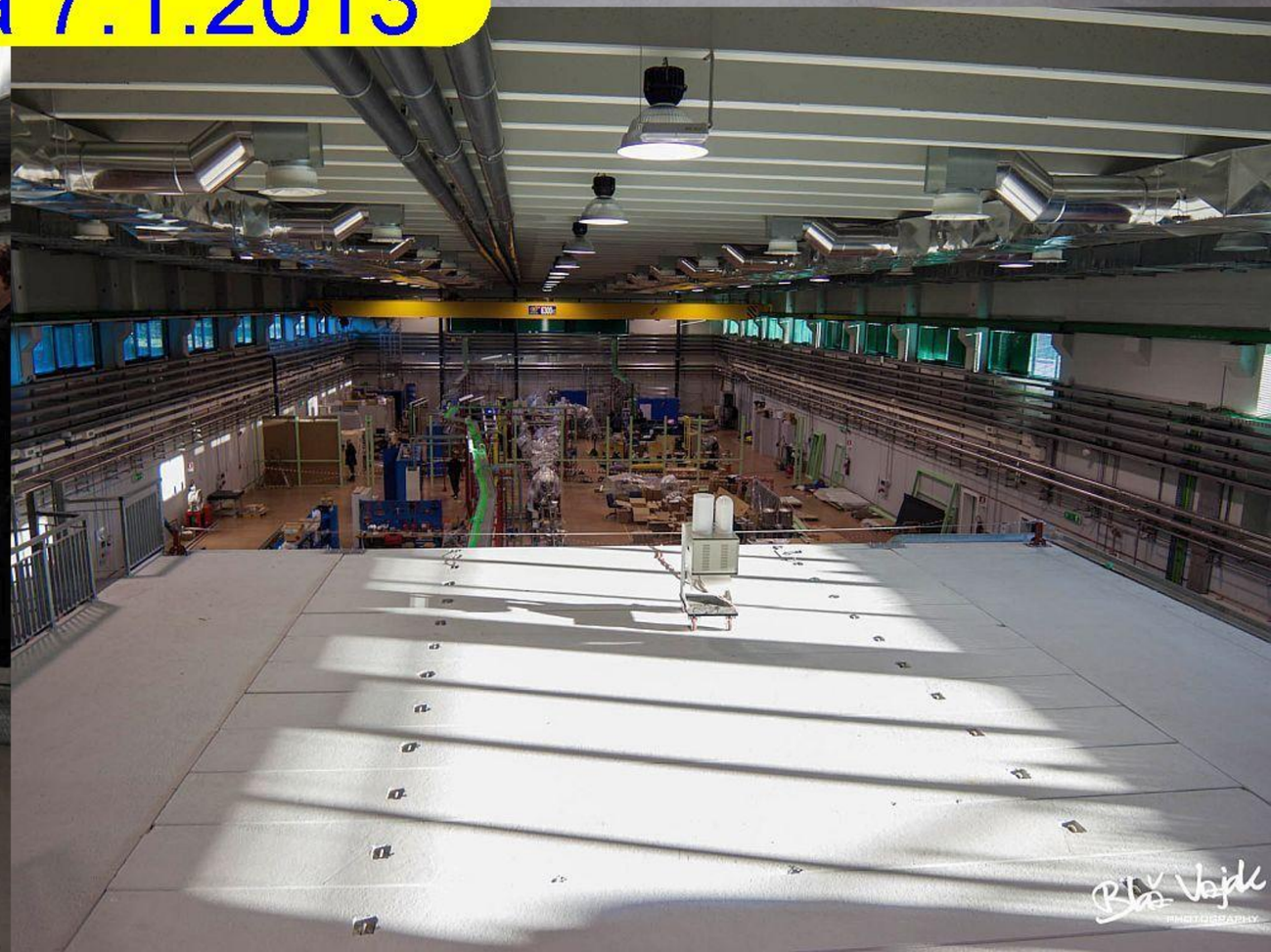

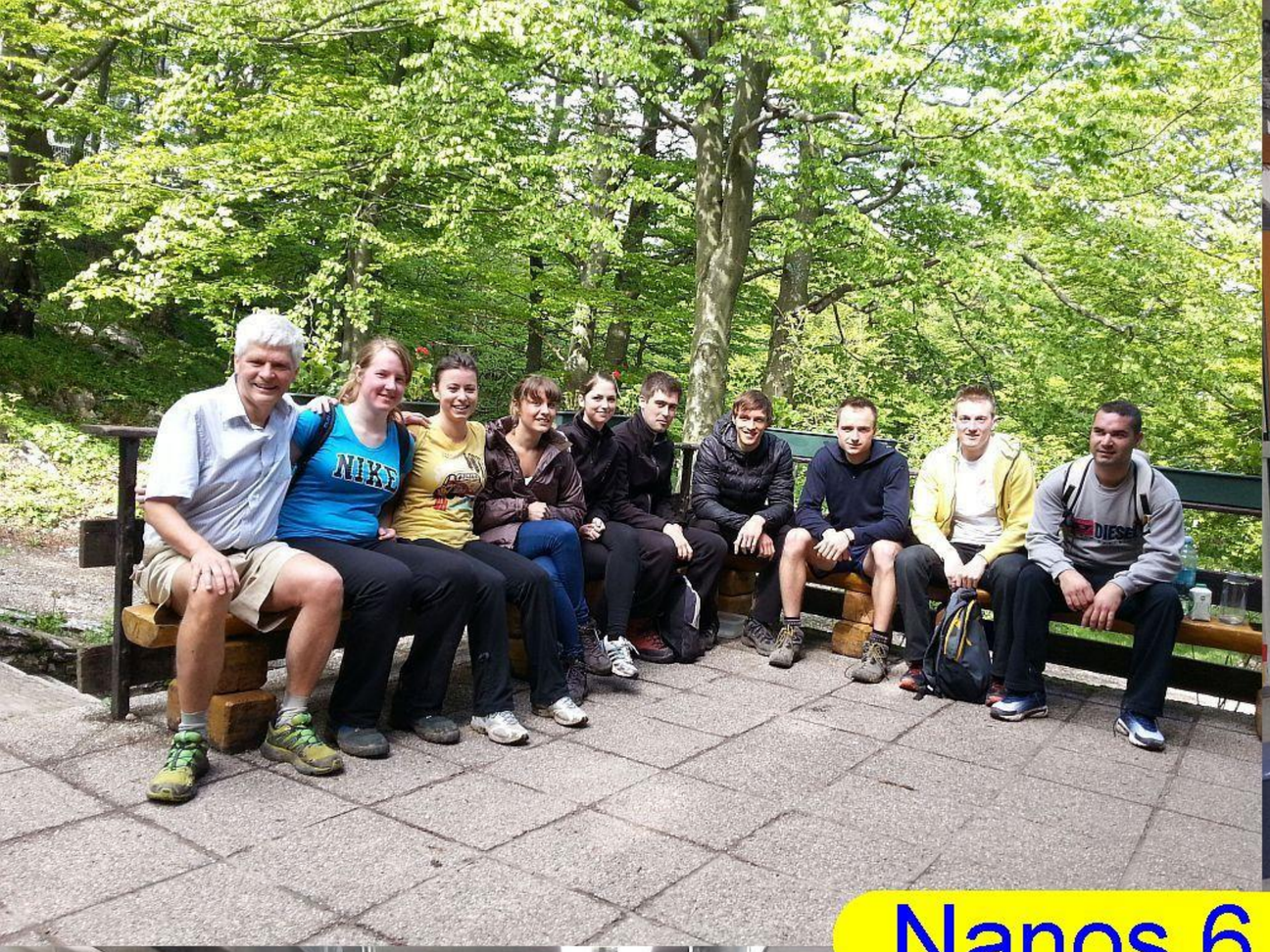

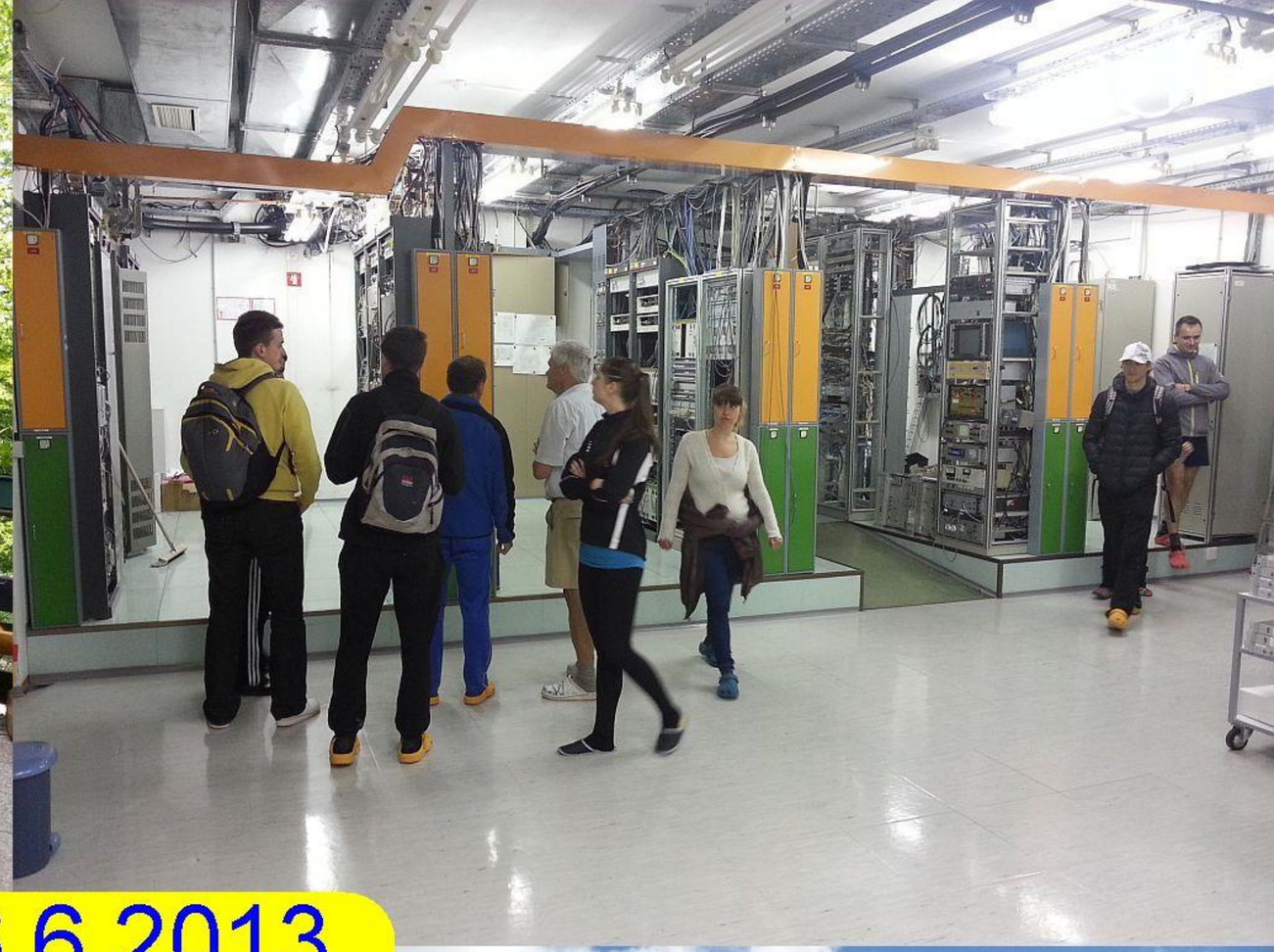

Nanos 6.6.2013

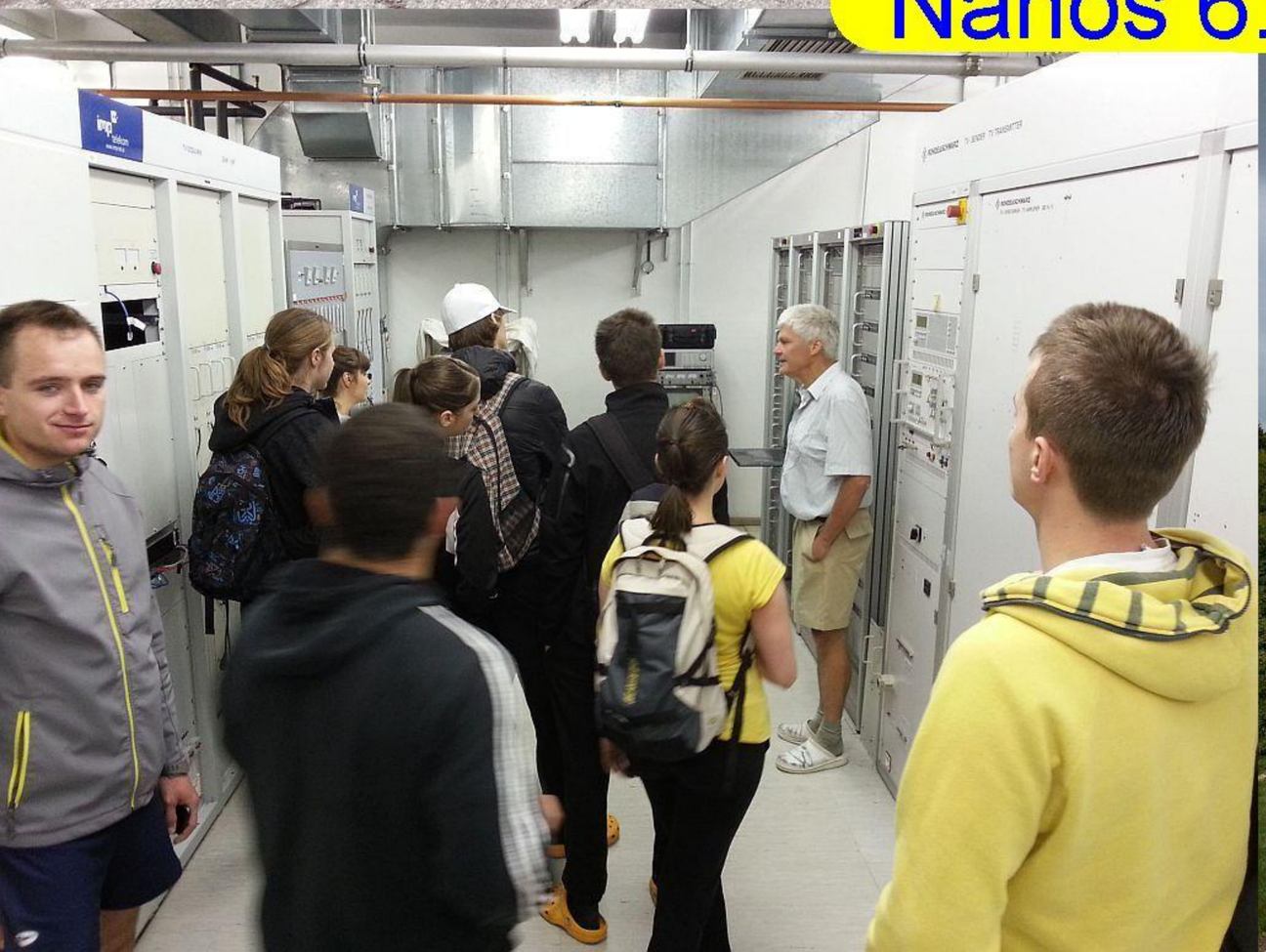

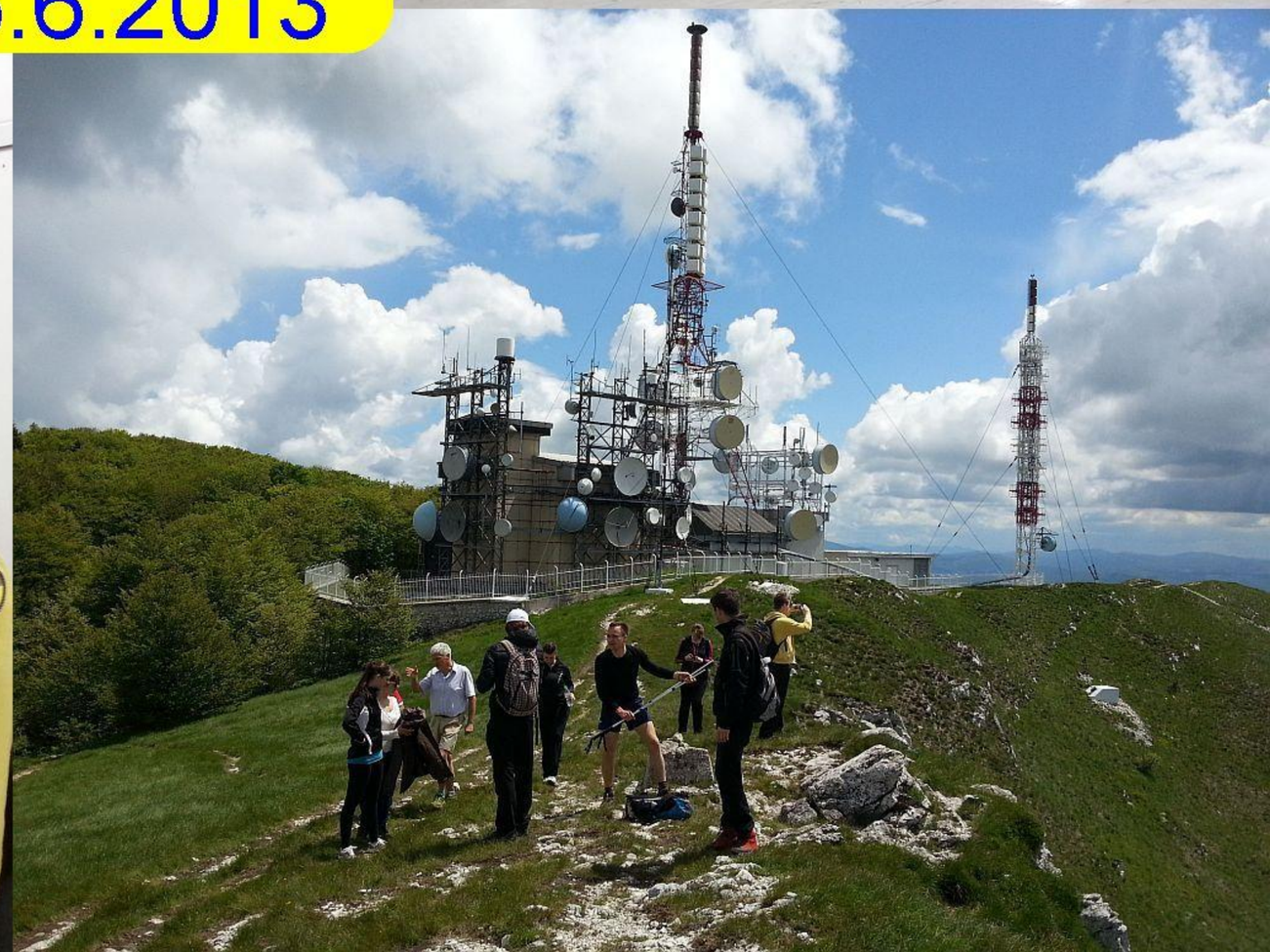

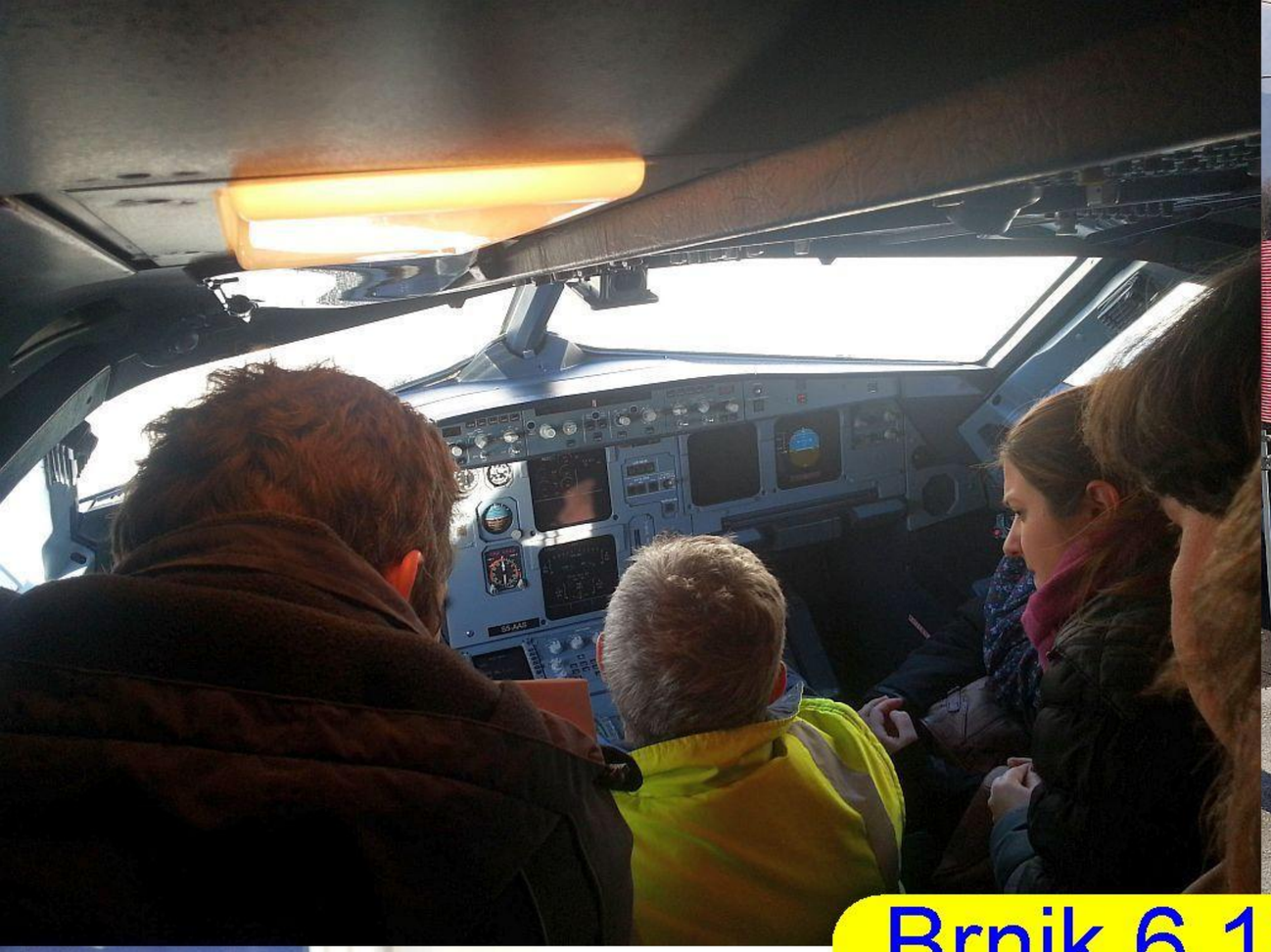

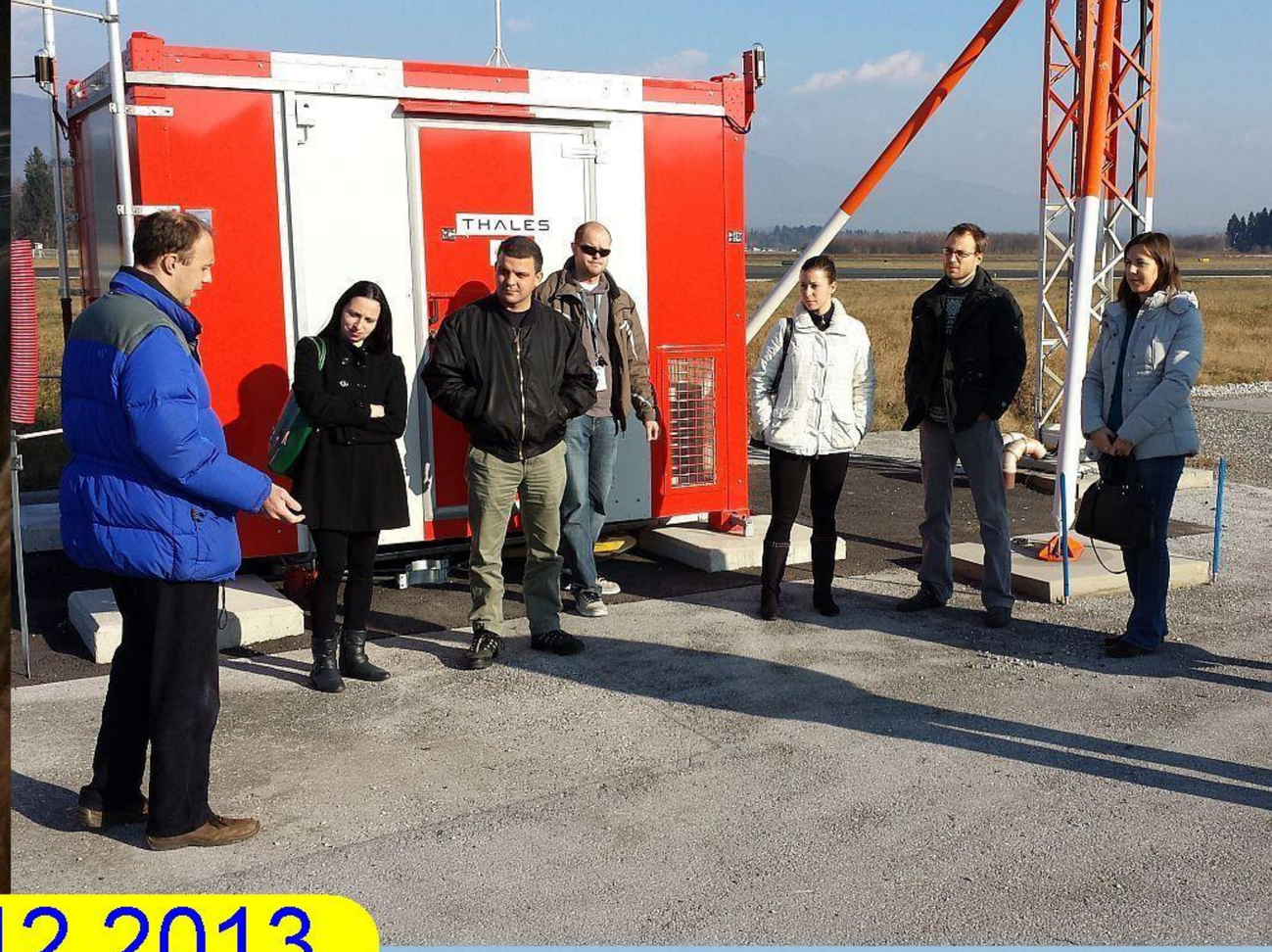

Brnik 6.12.2013

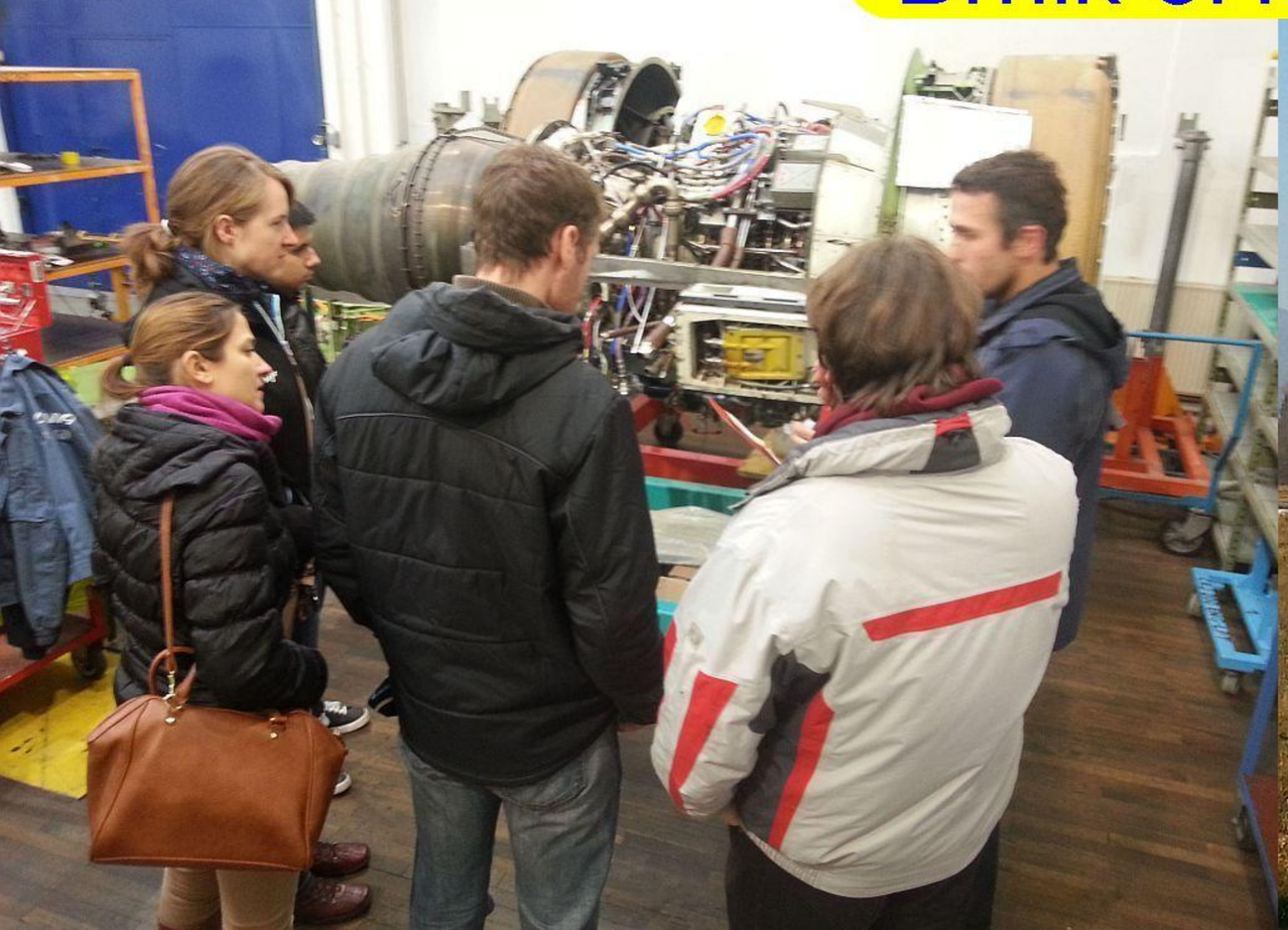

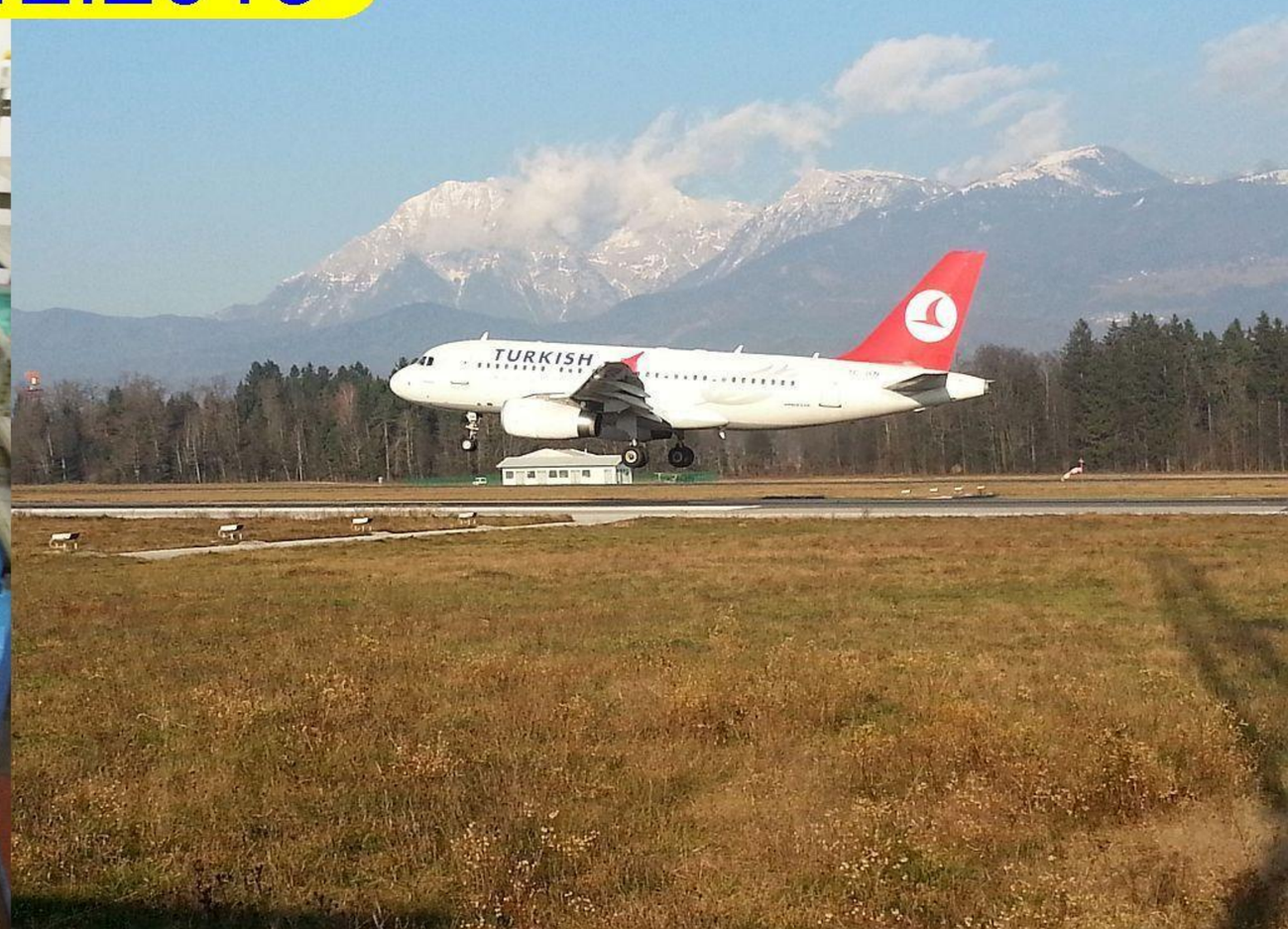

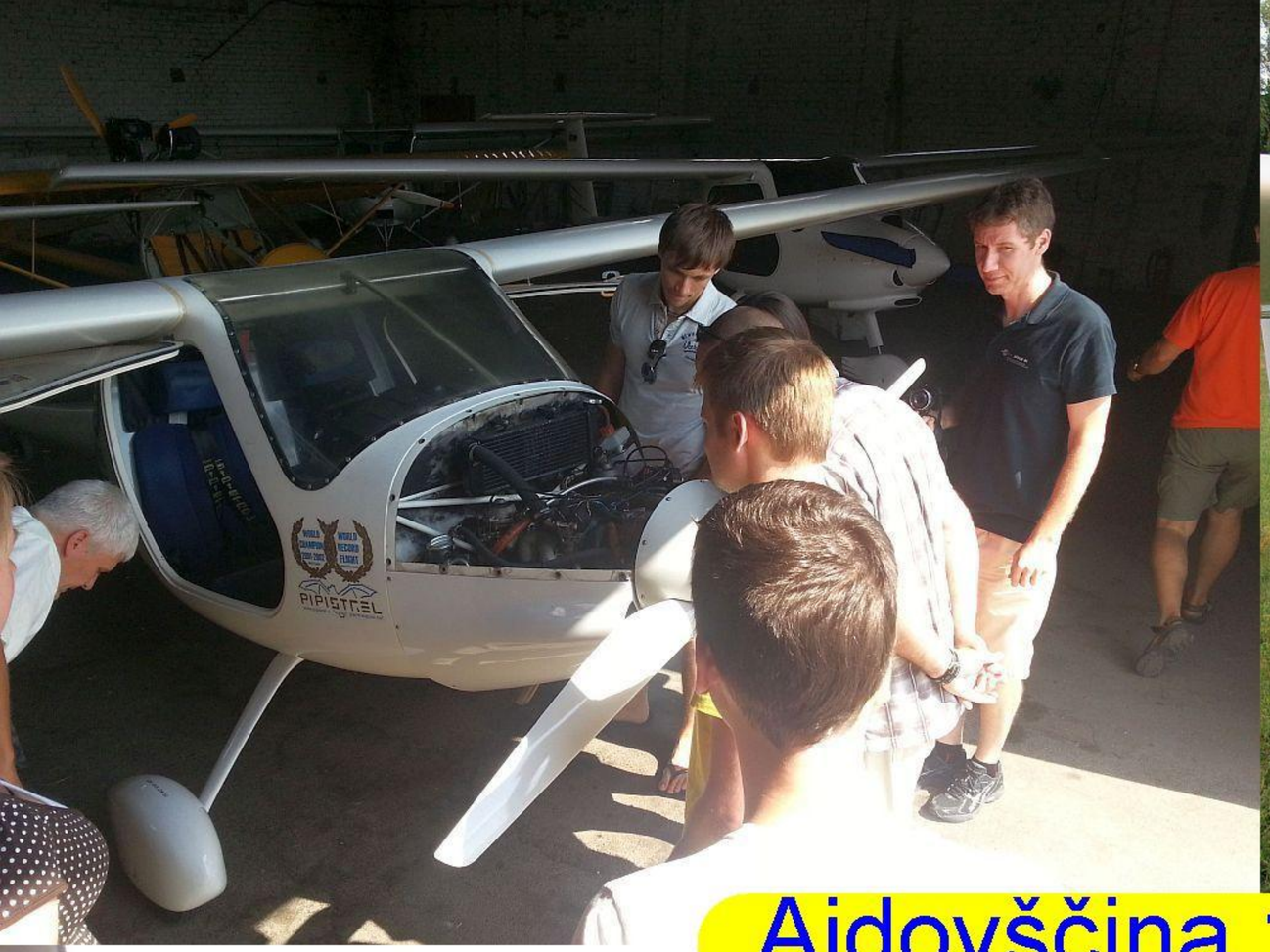

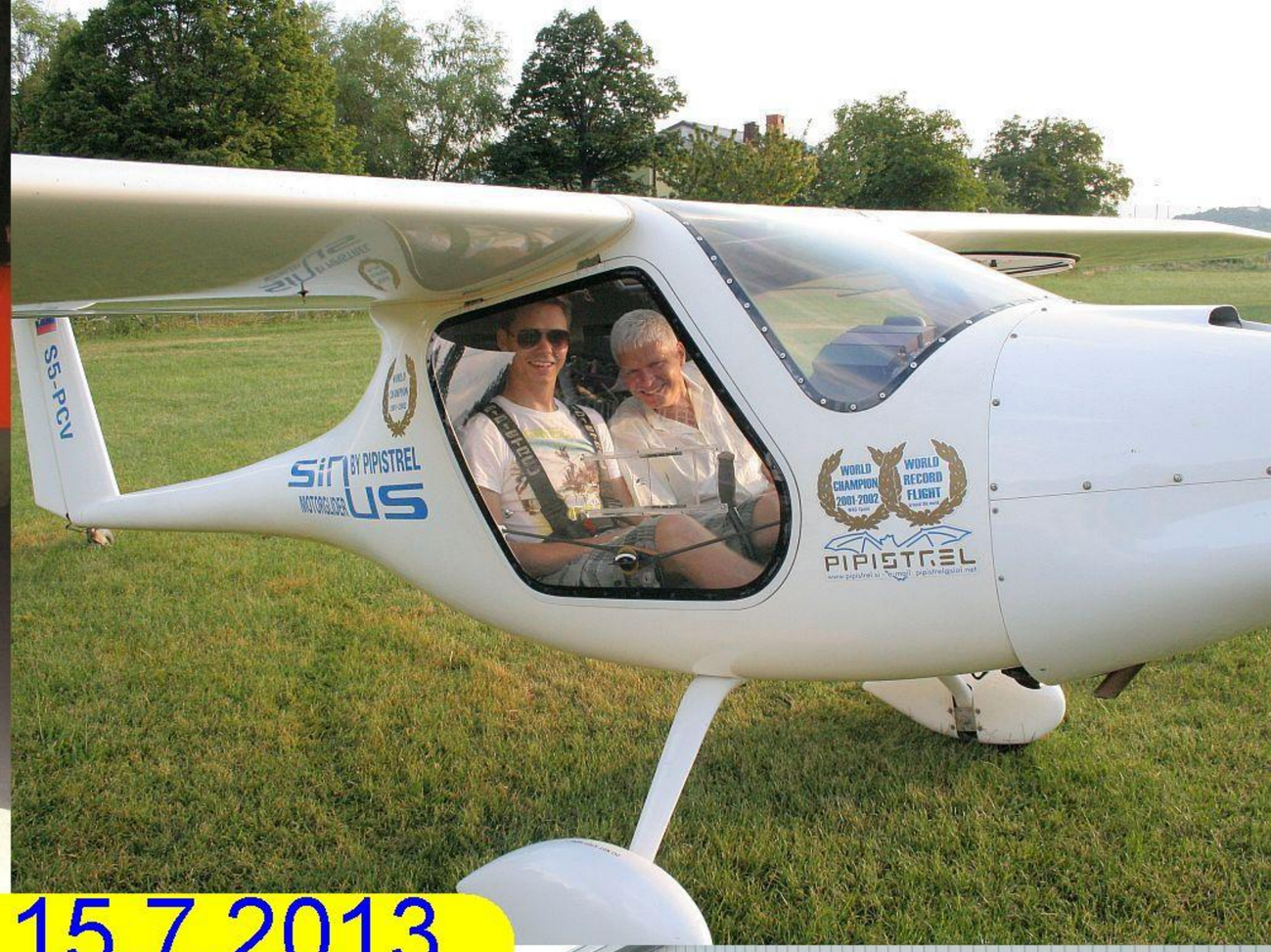

Ajdovščina 15.7.2013

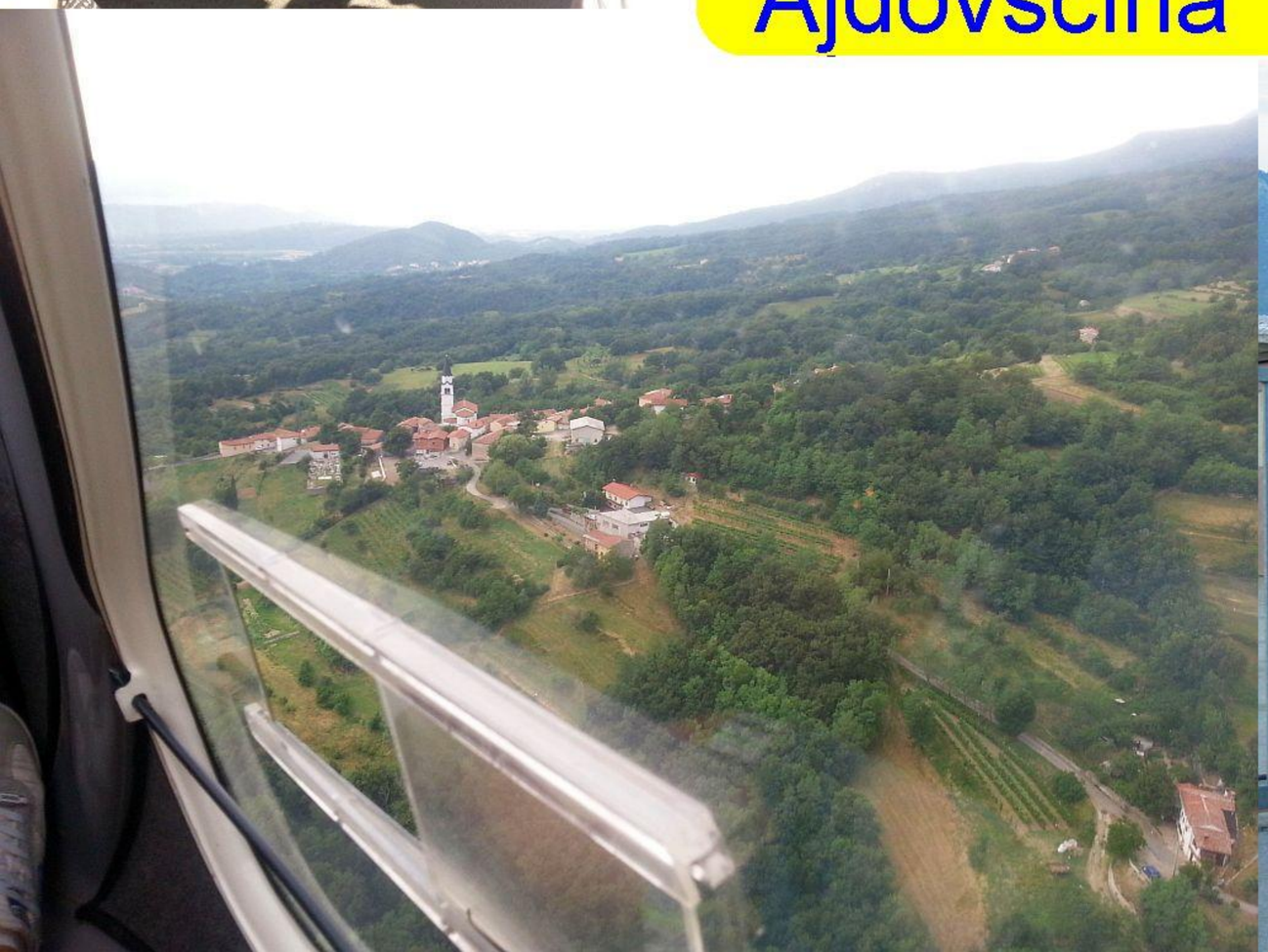

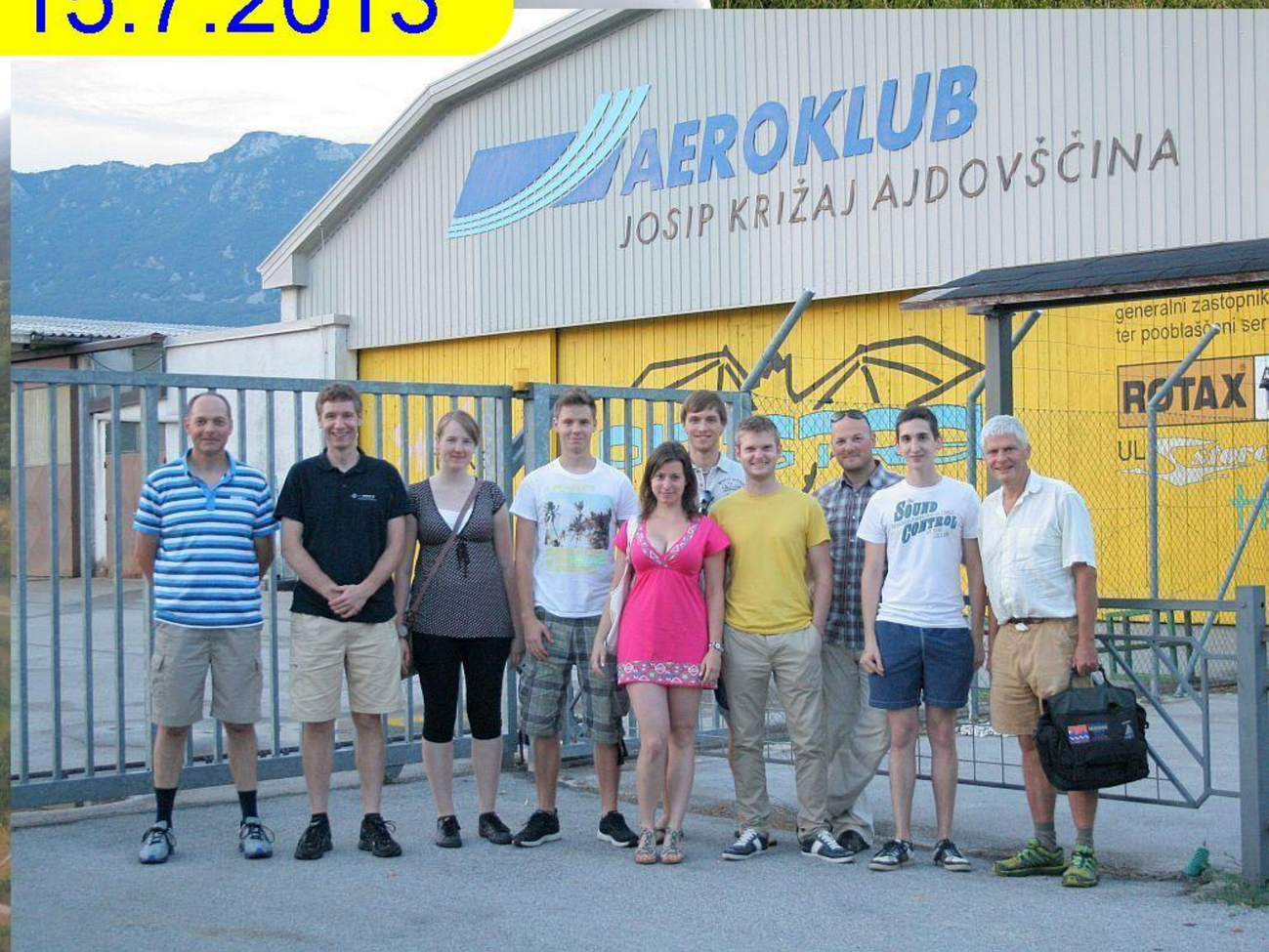

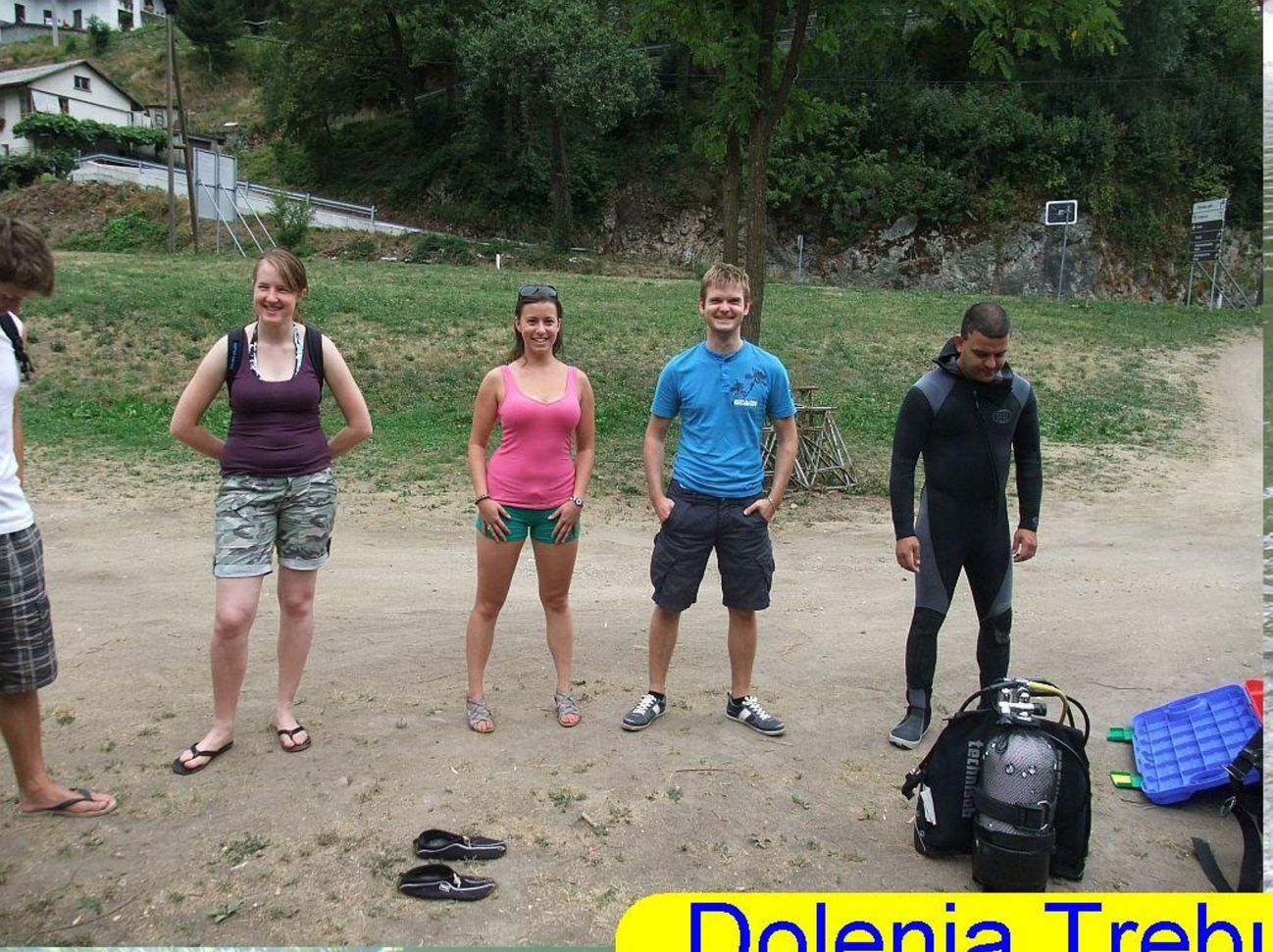

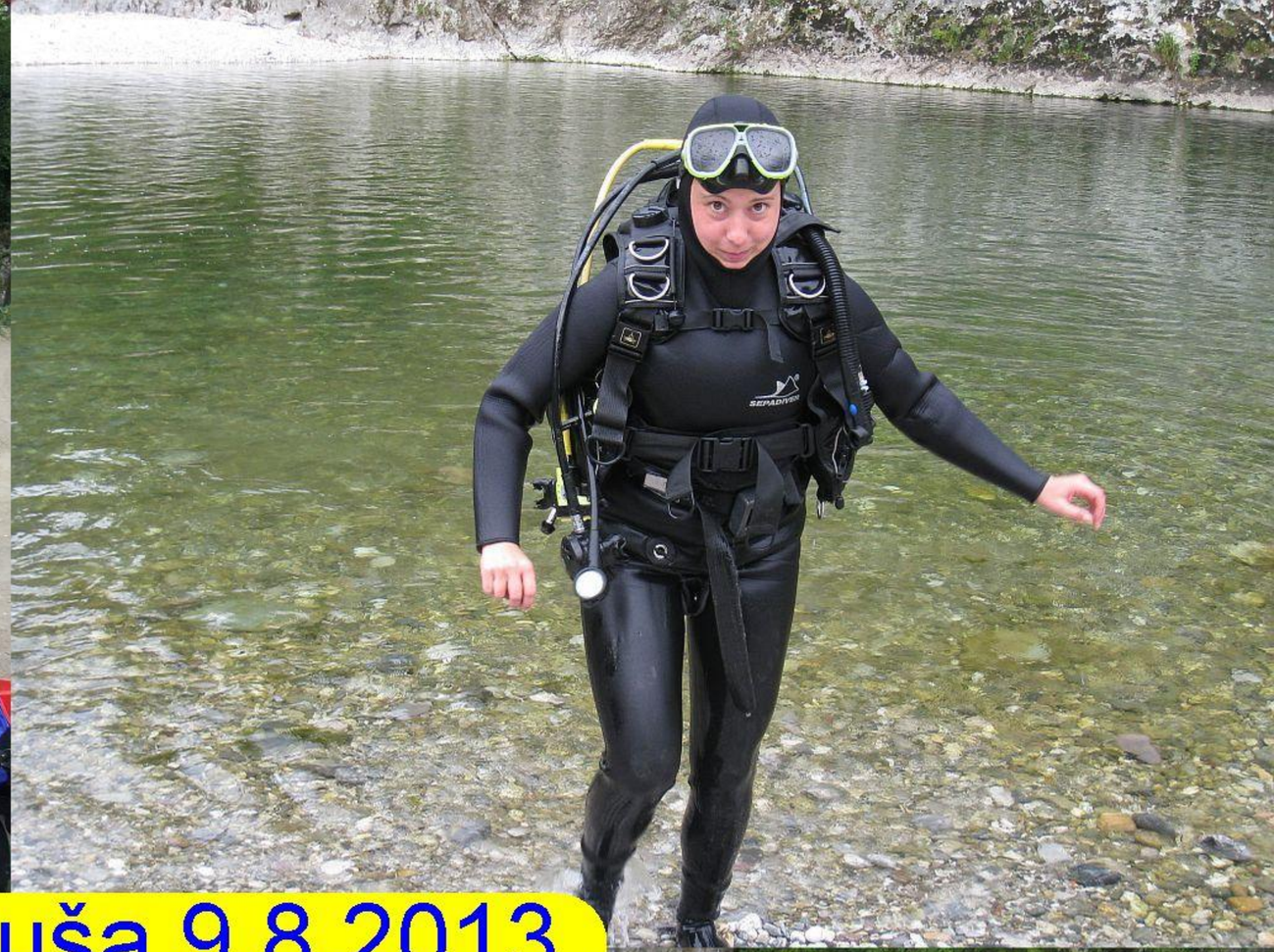

Dolenja Trebuša 9.8.2013

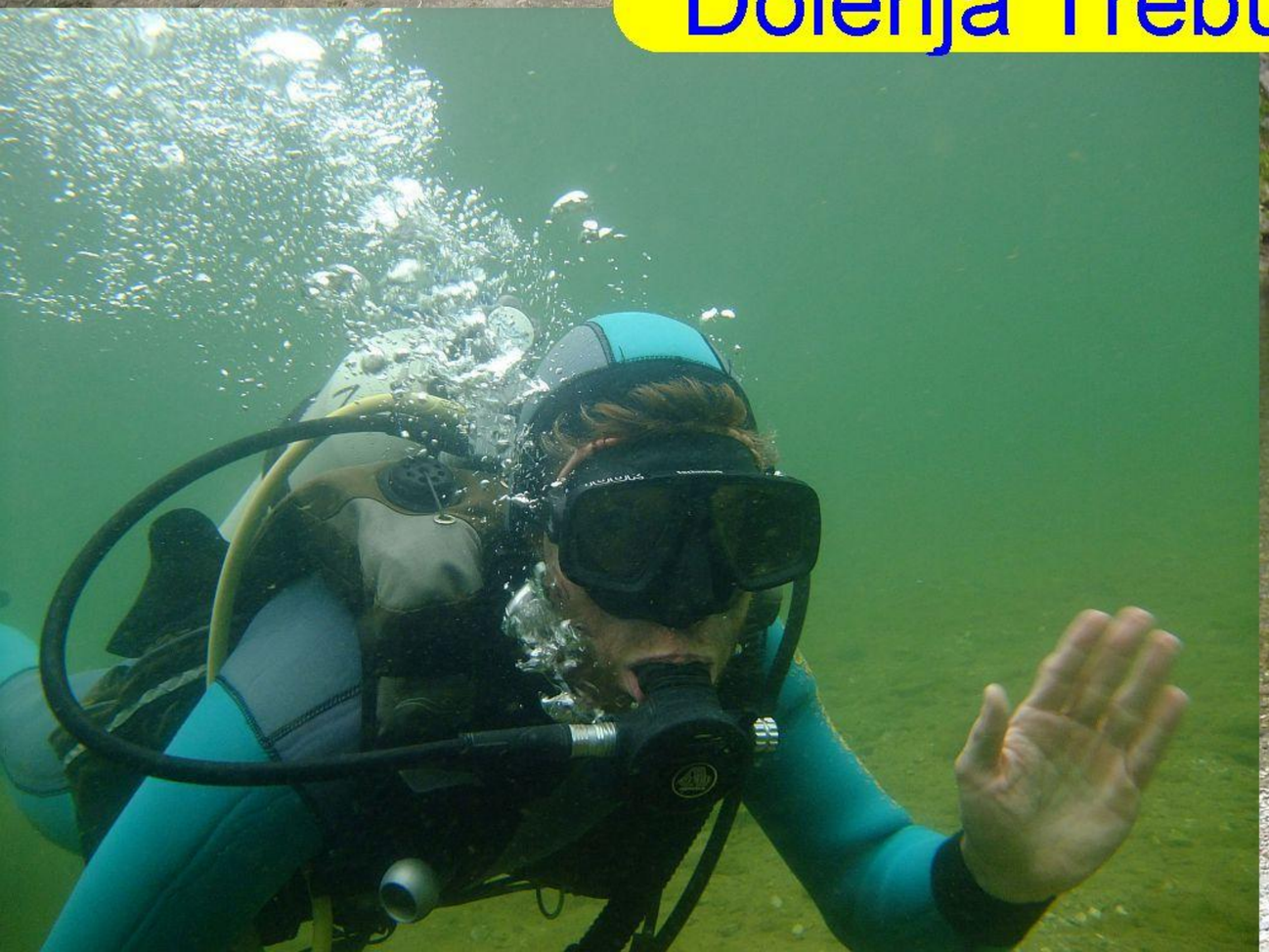

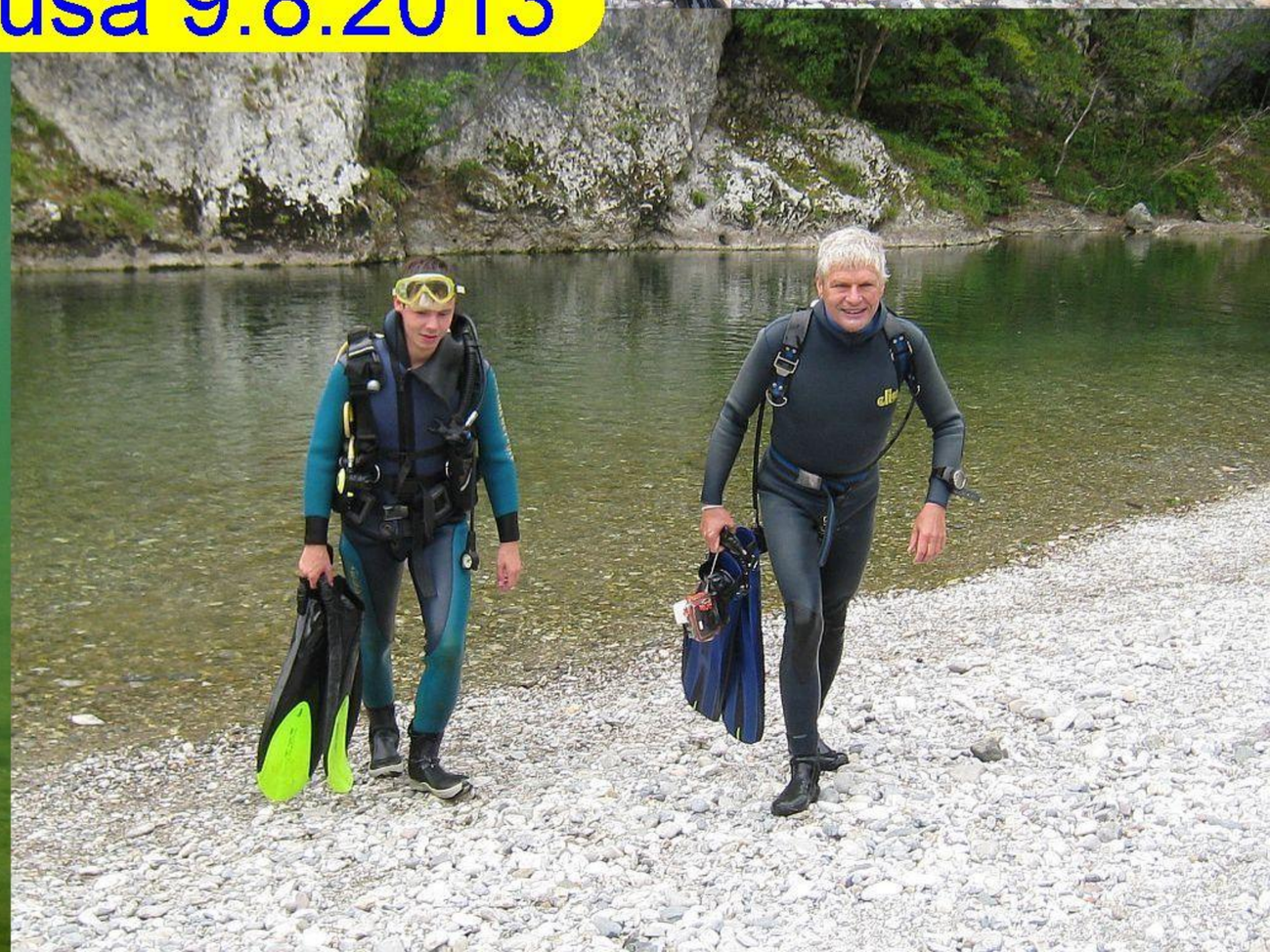